Biểu thị Sao, Mặt trời, Mặt trăng

Rosa M. Ros, Francis Berthomieu

Hội Thiên văn Quốc tế
Trường Đại học Kỹ thuật Catalonia, Tây Ban Nha
CLEA, Pháp

Mục tiêu

- Hiểu chuyển động biểu kiến của các ngôi sao khi nhìn từ các vĩ độ khác nhau
- Hiểu chuyển động biểu kiến của Mặt trời khi nhìn từ các vĩ độ khác nhau
- Hiểu chuyển động và hình dạng của Mặt trăng khi nhìn từ các vĩ độ khác nhau

Hoạt động 1: Biểu thị sao cho các hiển thị sau:

- Đường đi của các ngôi sao trên bầu trời
- Sao quanh cực, những ngôi sao mọc và lặn, và những ngôi sao không mọc hoặc không lặn
- Dịch chuyển tới bất cứ nơi nào nếu bạn biết vĩ độ (Bạn có thể xây dựng một thiết bị mô hình hoá cho mỗi vị trí)

Sao quanh cực/ những ngôi sao mọc và lặn/ những ngôi sao không mọc hoặc không lặn

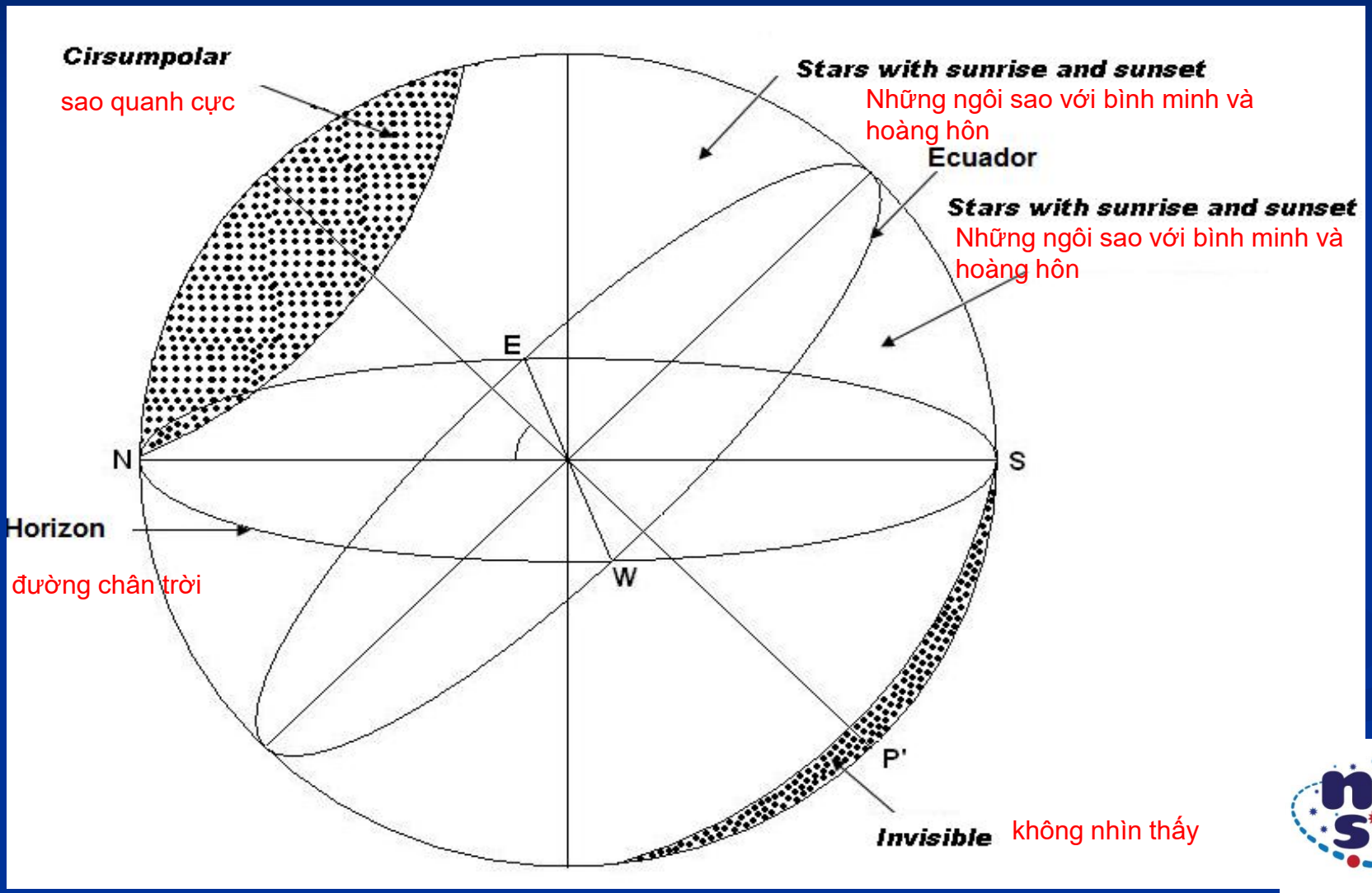

Biểu thị sao

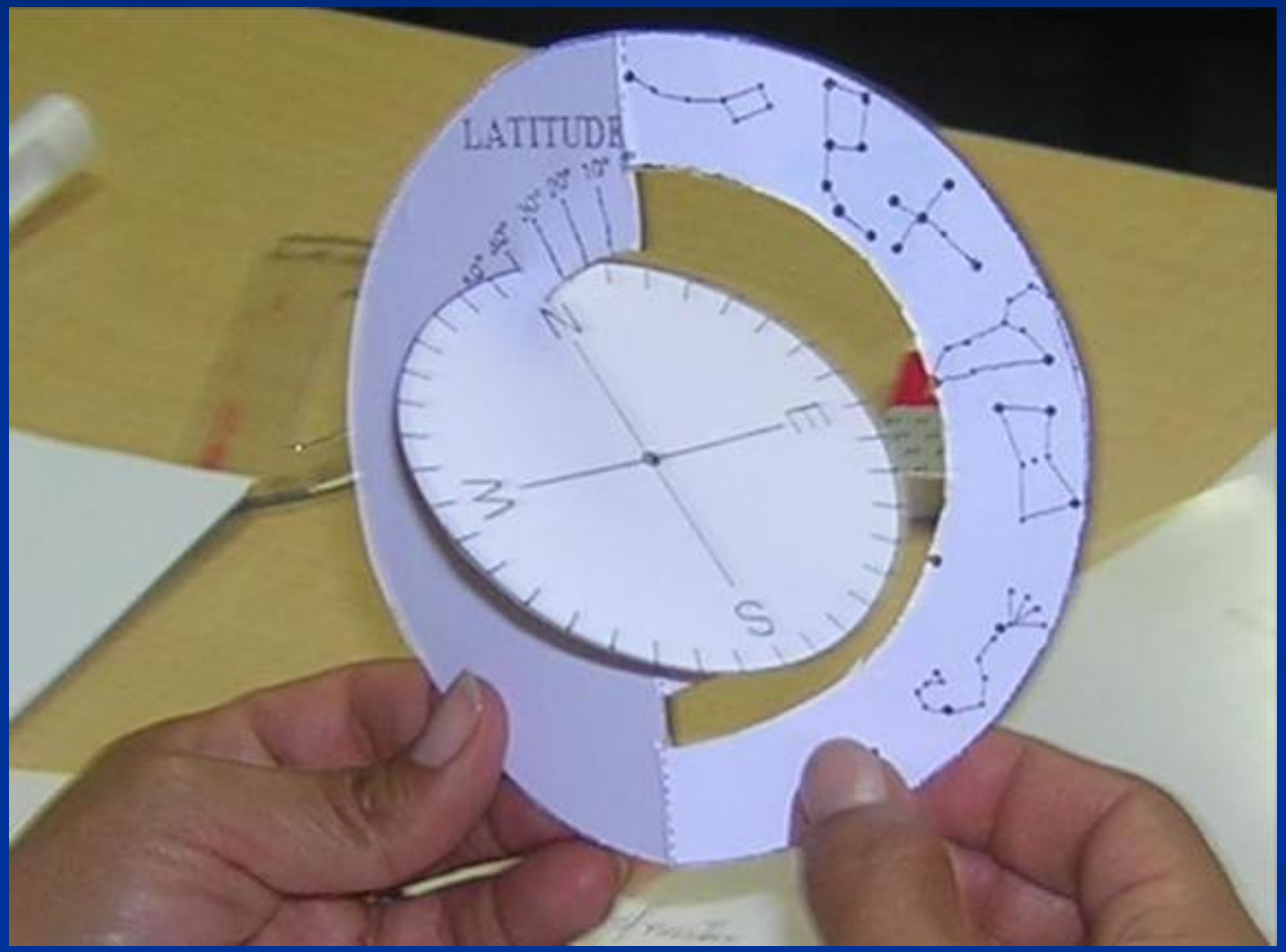

Biểu thị sao ở bán cầu Bắc

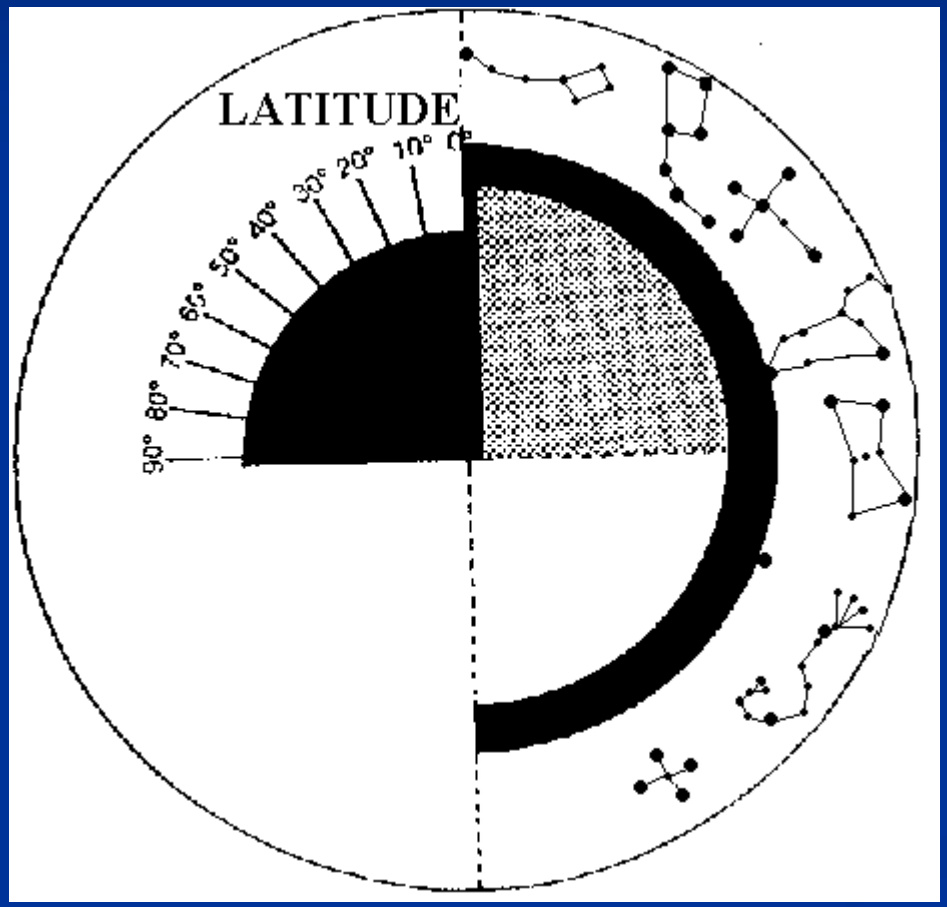

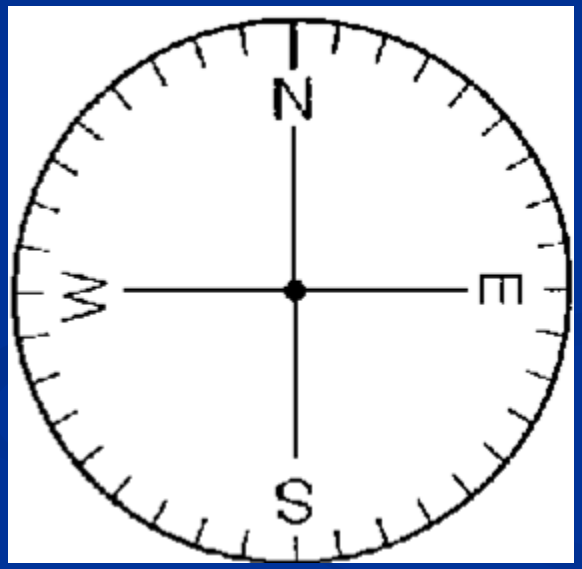

Biểu thị sao ở bán cầu Nam

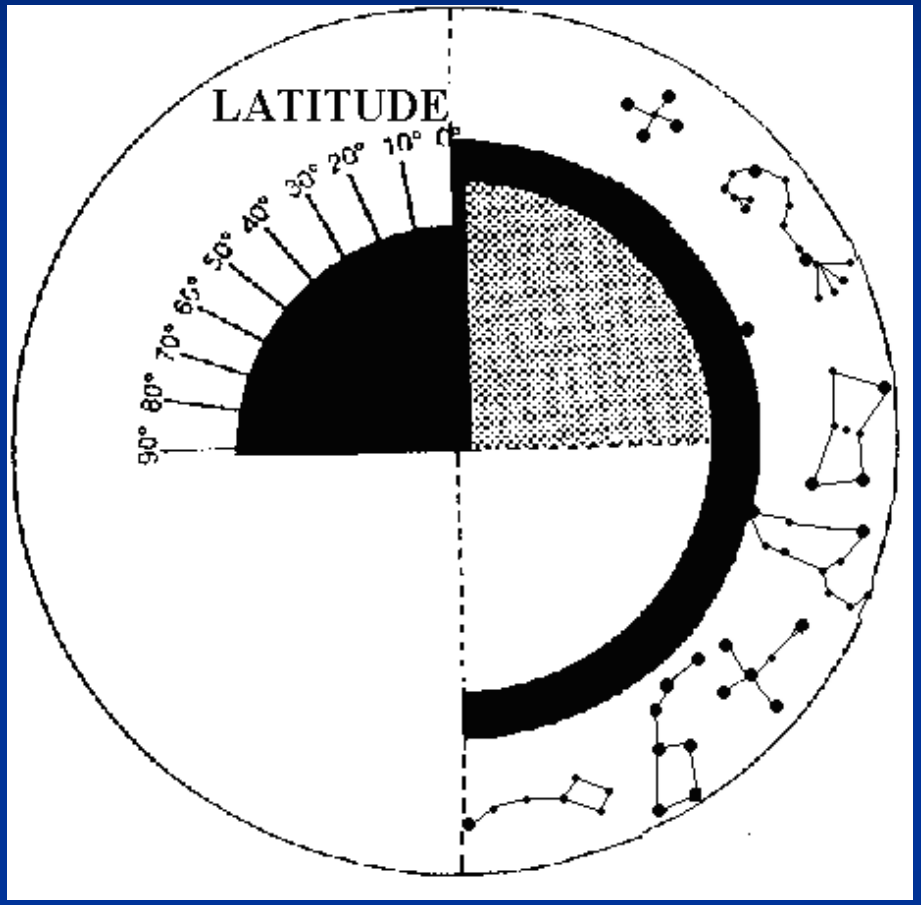

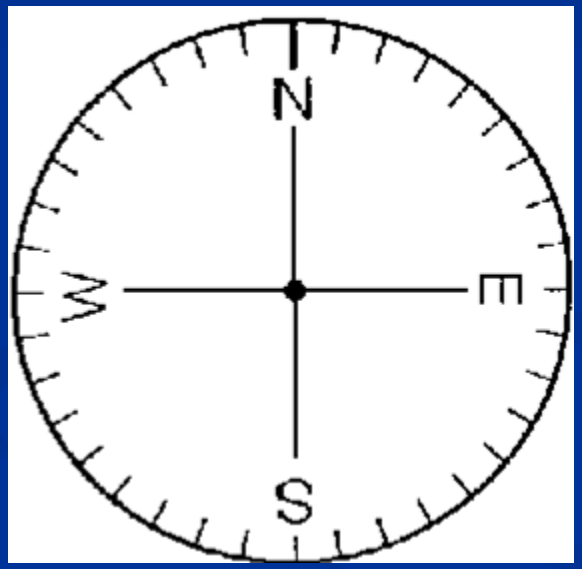

Biểu thị sao ở khoảng trống

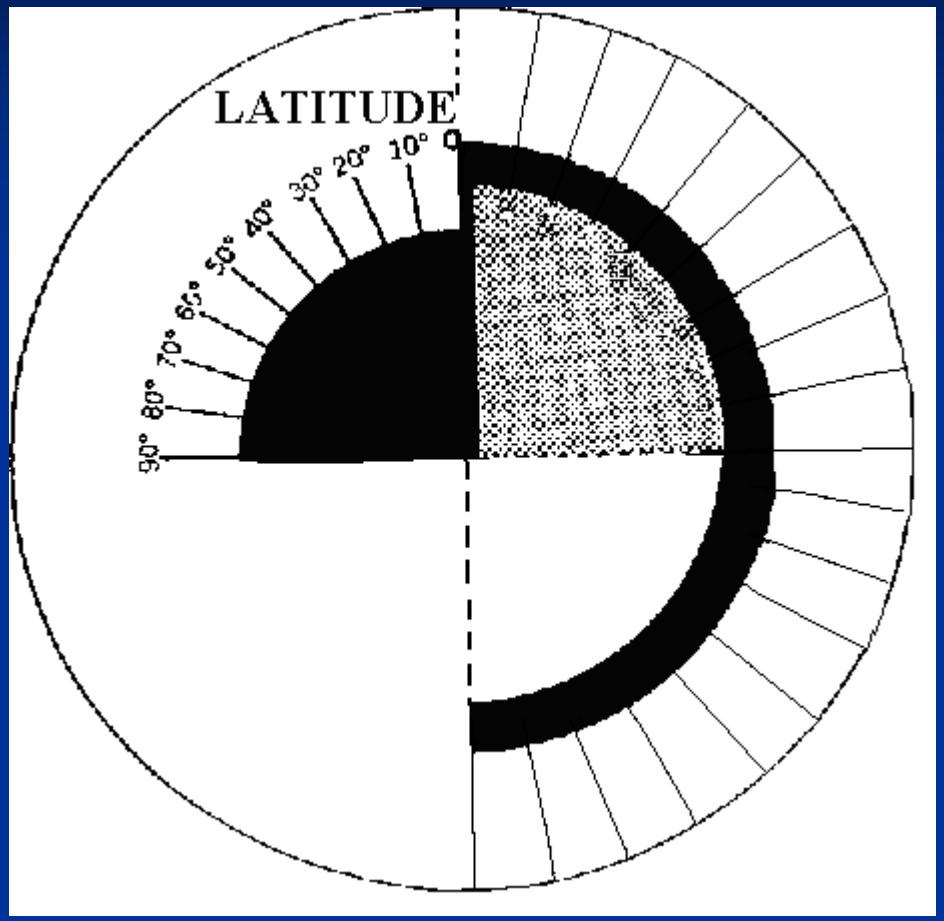

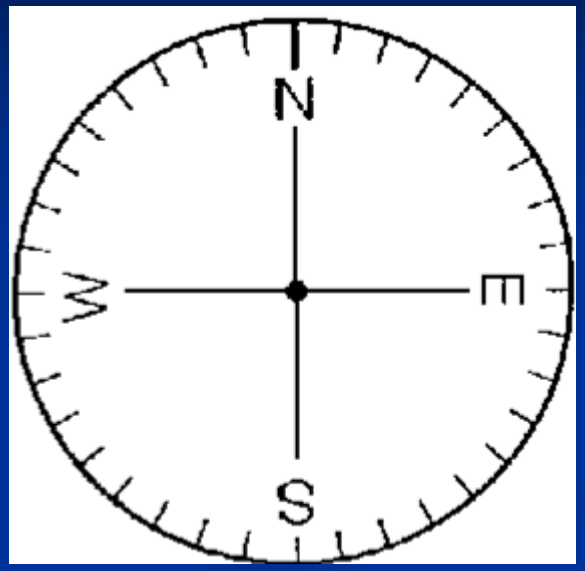

(Thêm các chòm sao mong muốn)

- mùa xuân
- mùa hè
- mùa thu
- mùa đông
- hoặc mỗi tháng

Xây dựng mô hình

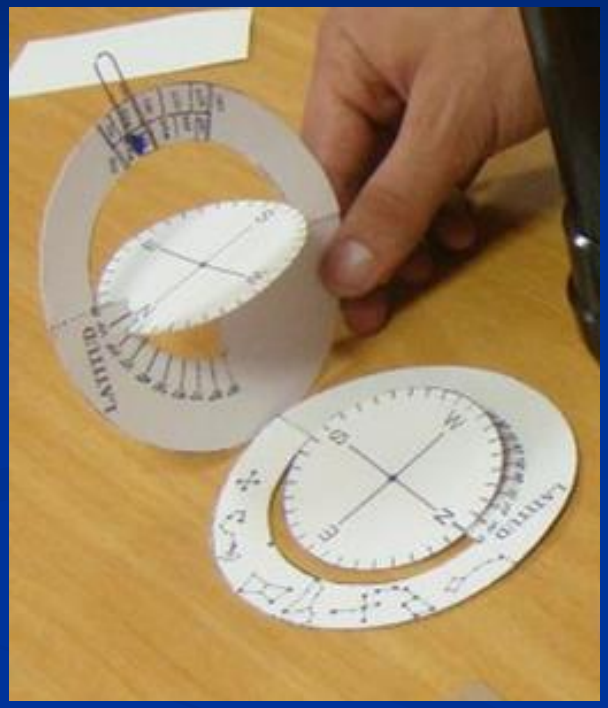

- Những sự giải thích được đưa ra cho việc xây dựng phụ thuộc vào vị trí của bạn
- Bán cầu Bắc
- Bán cầu Nam

Hướng dẫn chế tạo - Bước 1

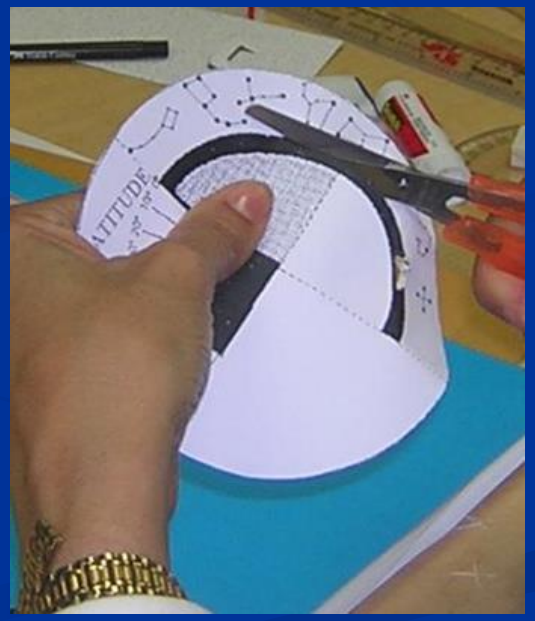

- Tạo một bản vẽ trên tờ giấy cứng
- Cắt hai mảnh (một mảnh to và một mảnh nhỏ) theo các đường nét liền
- Loại bỏ vùng màu đen
- Gấp mảnh chính dọc theo đường nét đứt

Hướng dẫn chế tạo - Bước 2

- Cắt một khía nhỏ bên trên chữ N (Bán cầu Bắc) trong đĩa đường chân trời hoặc chữ S (Bán cầu Nam) trong đĩa đường chân trờiDán góc phần tư Đông
- Bắc (bán cầu Bắc) của đĩa đường chân trời lên góc phần tư màu xám của mảnh chính. Điểm "W" phải khớp với vĩ độ 90º hoặc góc phần tư Tây Nam (bán cầu Nam) của đĩa đường chân trời lên góc phần tư màu xám của mảnh chính. Điểm "E" phải khớp với vĩ độ 90º
- . **Cố gắng cẩn thận trong thao tác này vì độ chính xác của mô hình phụ thuộc vào sự căn chỉnh chính xác của hai bộ phận.**

Hướng dẫn chế tạo - Bước 3

- Chỉnh đường rạch "N" (bán cầu Bắc) vào góc phần tư theo vĩ độ hoặc đường rạch "S" (bán cầu Nam) ở góc phần tư theo vĩ độ
- Giữ đĩa đường chân trời vuông góc với đĩa vĩ độ
- Bắt đầu sử dụng bằng cách đặt nó cho bất kỳ ở vĩ độ mong muốn nào…

Độ nghiêng của những đường sao

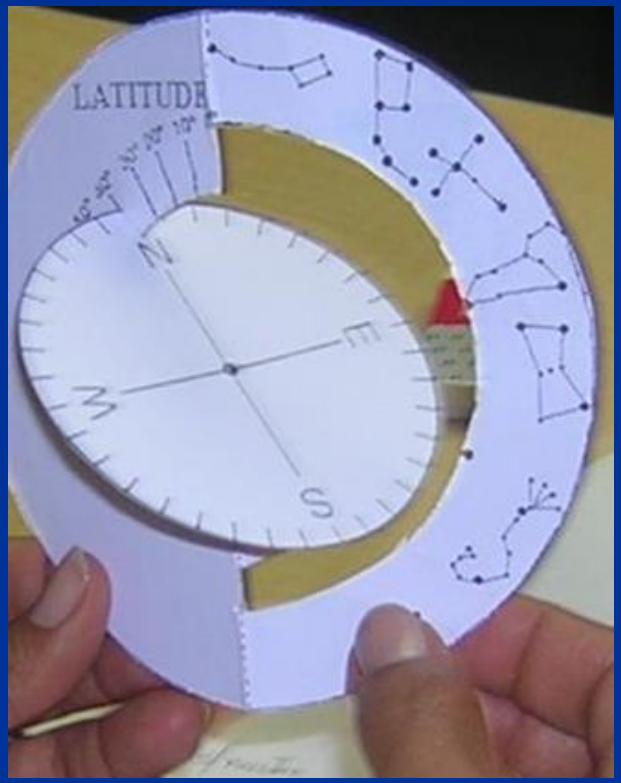

Vĩ độ 70
Enontekiö
Phần Lan

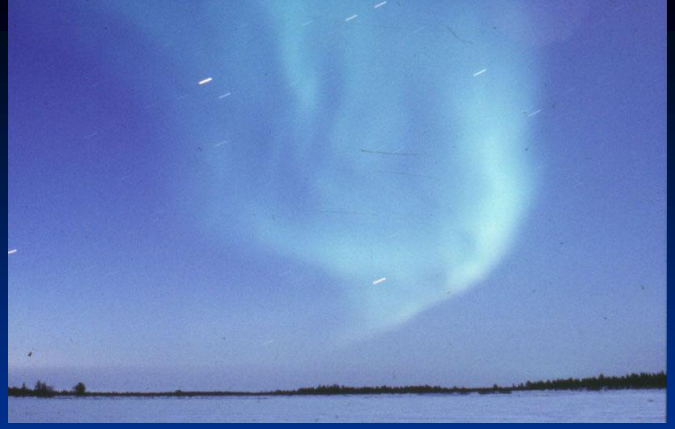

Vĩ độ 41
Montseny
Tây Ban
Nha

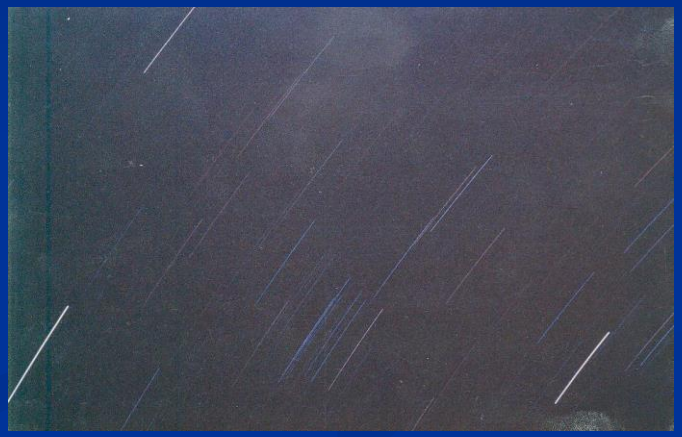

Vĩ độ 23
Matehuala
Mexico

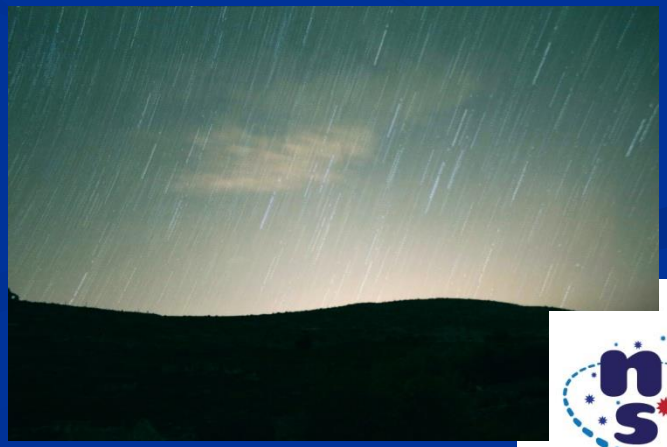

Mặt trời mọc ở đâu?

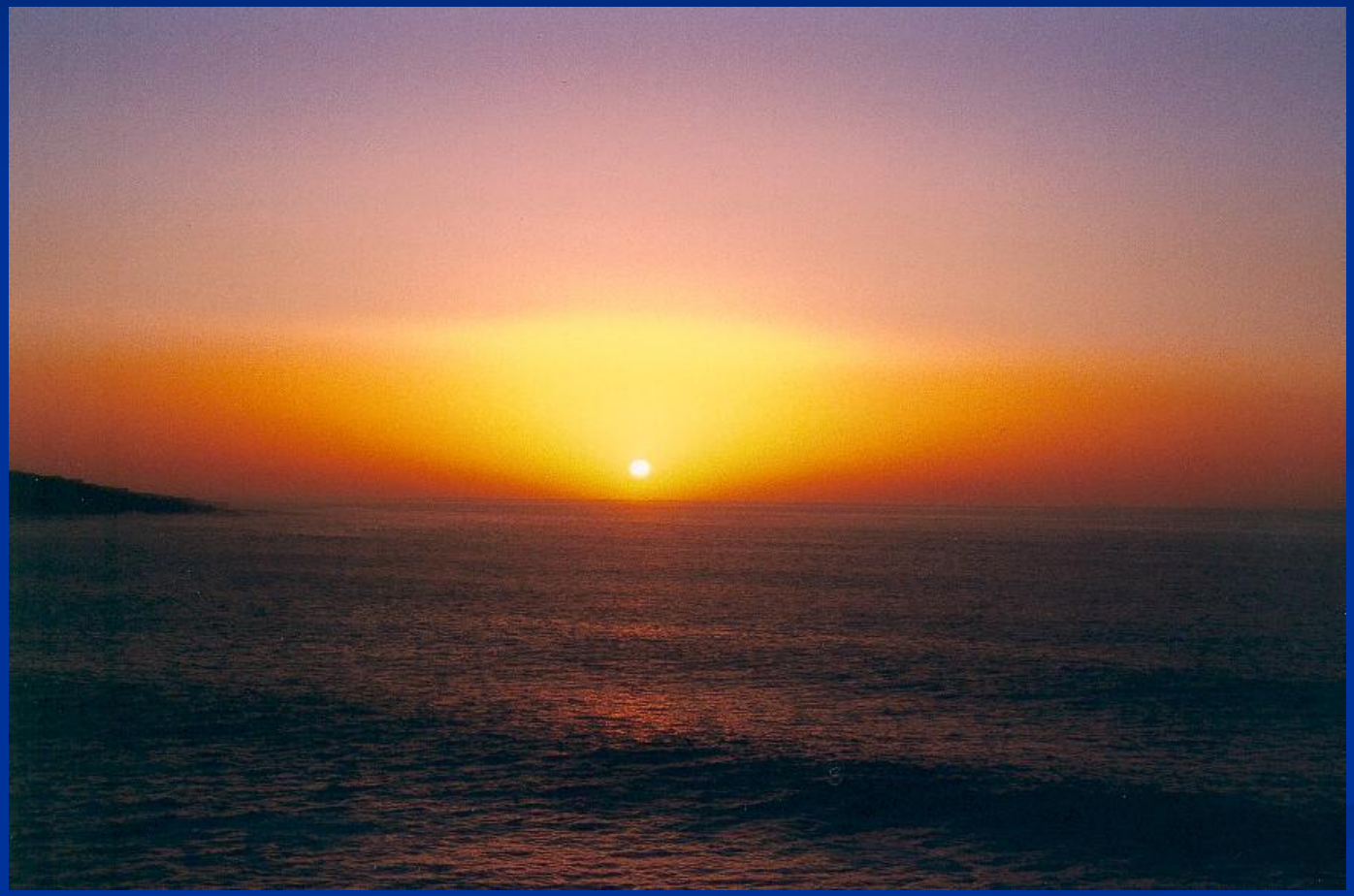

Bức tranh này có đúng không?

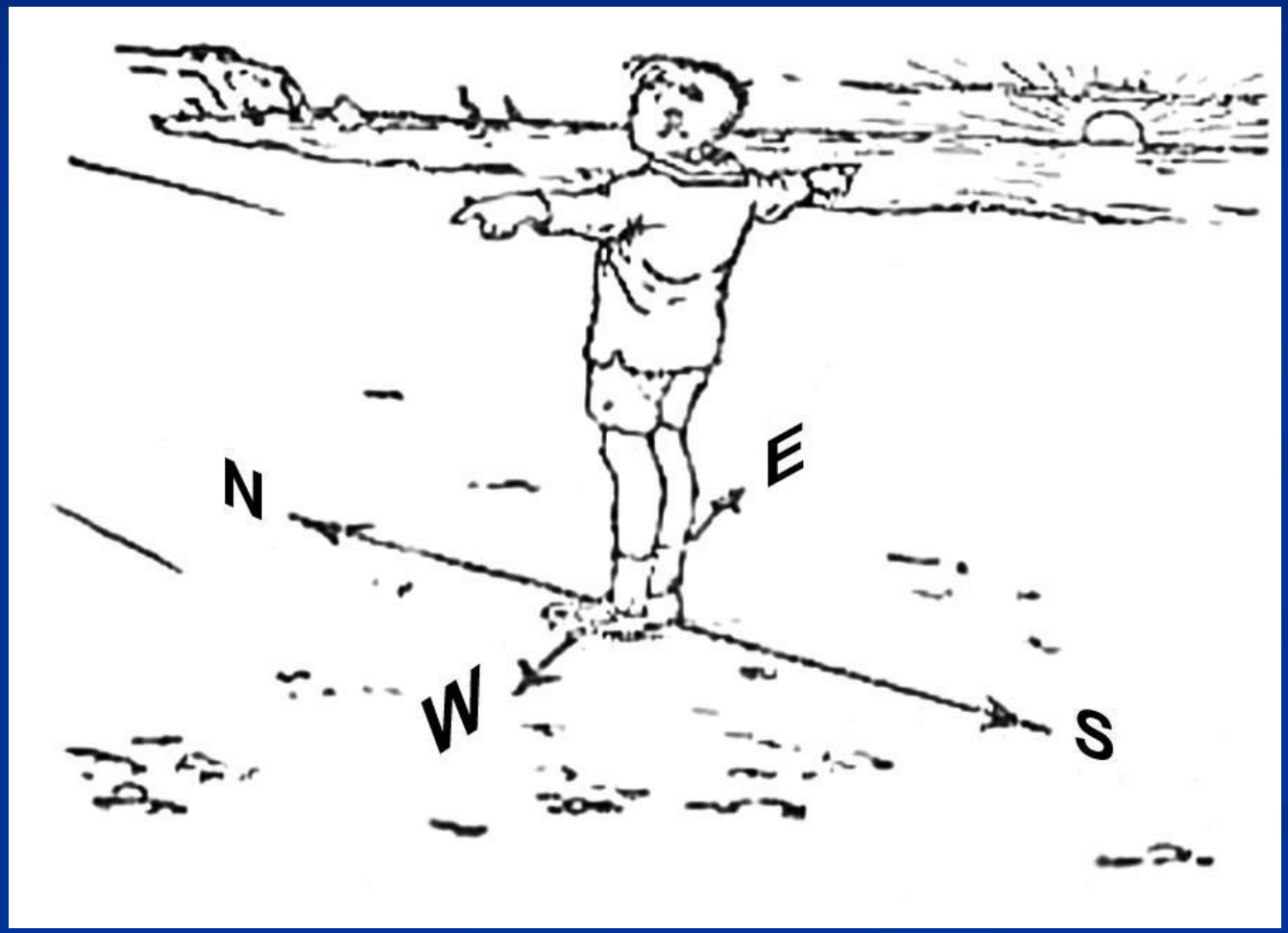

Mặt trời luôn luôn mọc ở phía Đông và luôn luôn lặn ở phía Tây. Điều này có đúng không?

… với một mô hình khác

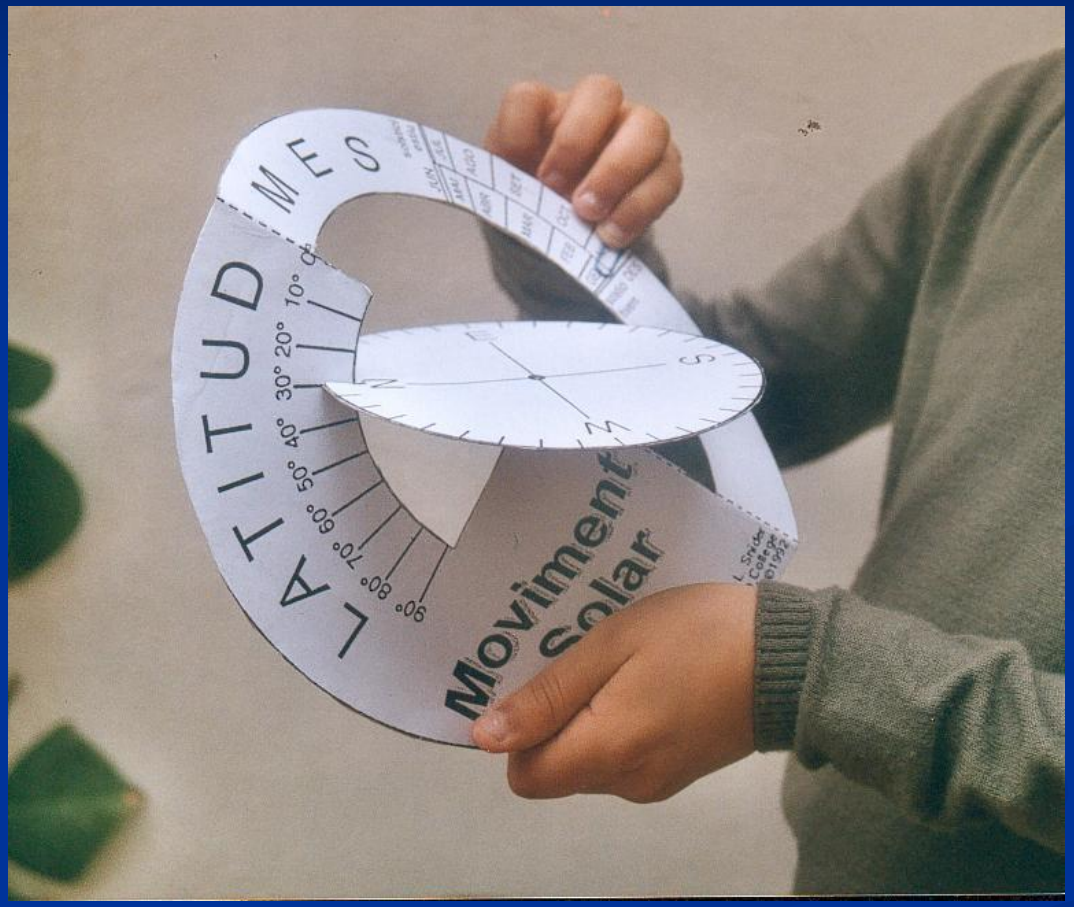

Hoạt động 2: Biểu thị Mặt trời

- Đường đi của Mặt trời vào ban ngày
- Chuyển động hằng năm của Mặt trời
- Nghiên cứu về sự mọc và sự lặn
- Mặt trời lúc nửa đêm
- Di chuyển tới bất kì nơi đâu nếu bạn biết vĩ độ

Biểu thị Mặt trời - Bán cầu Bắc

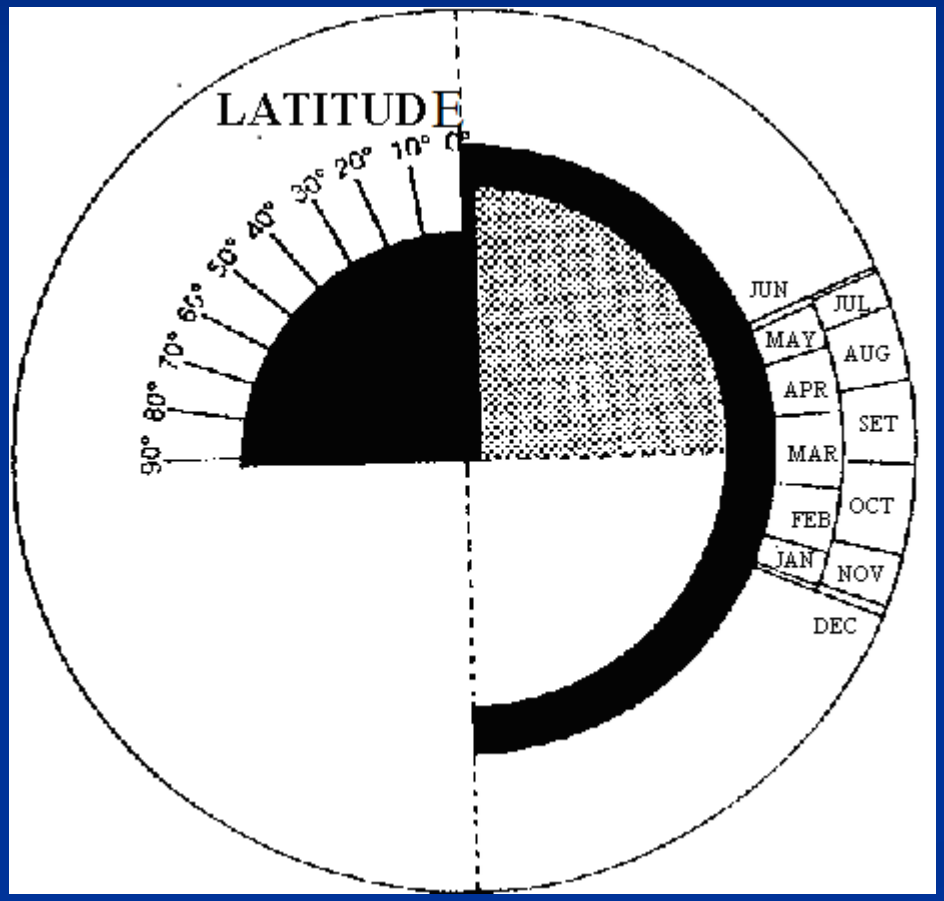

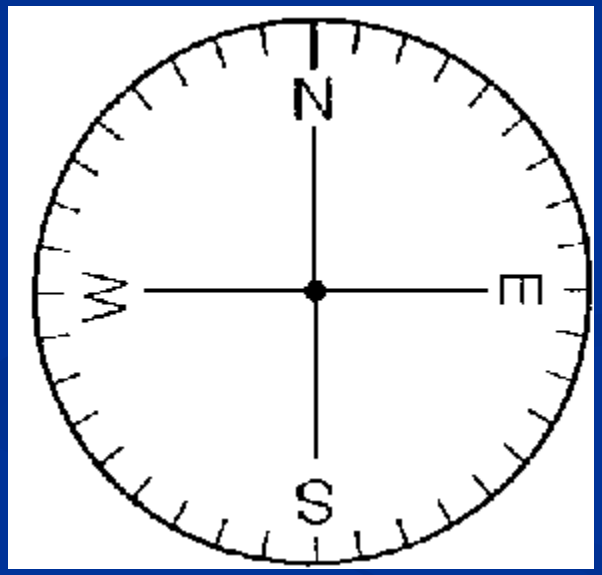

Biểu thị Mặt trời - Bán cầu Nam

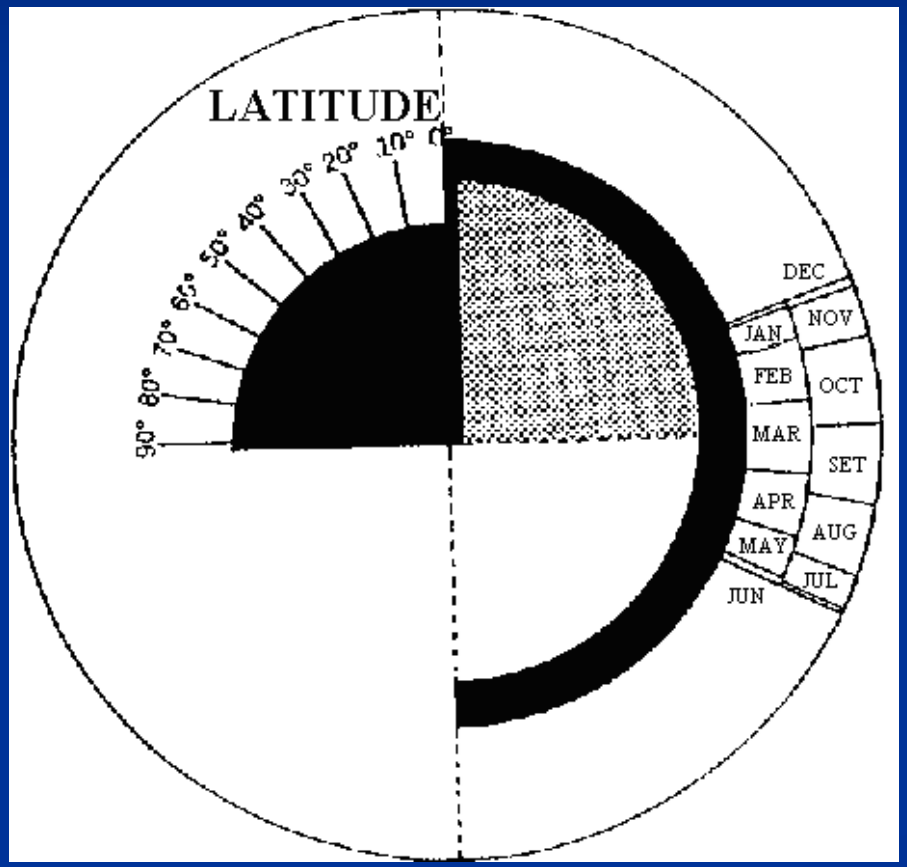

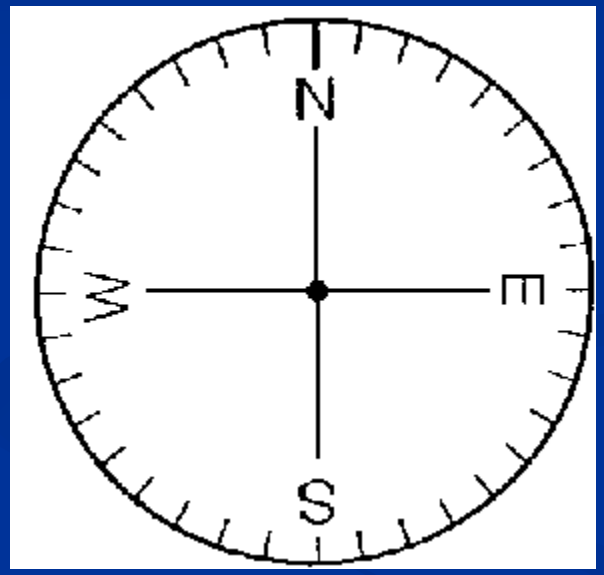

Đường đi của Mặt trời

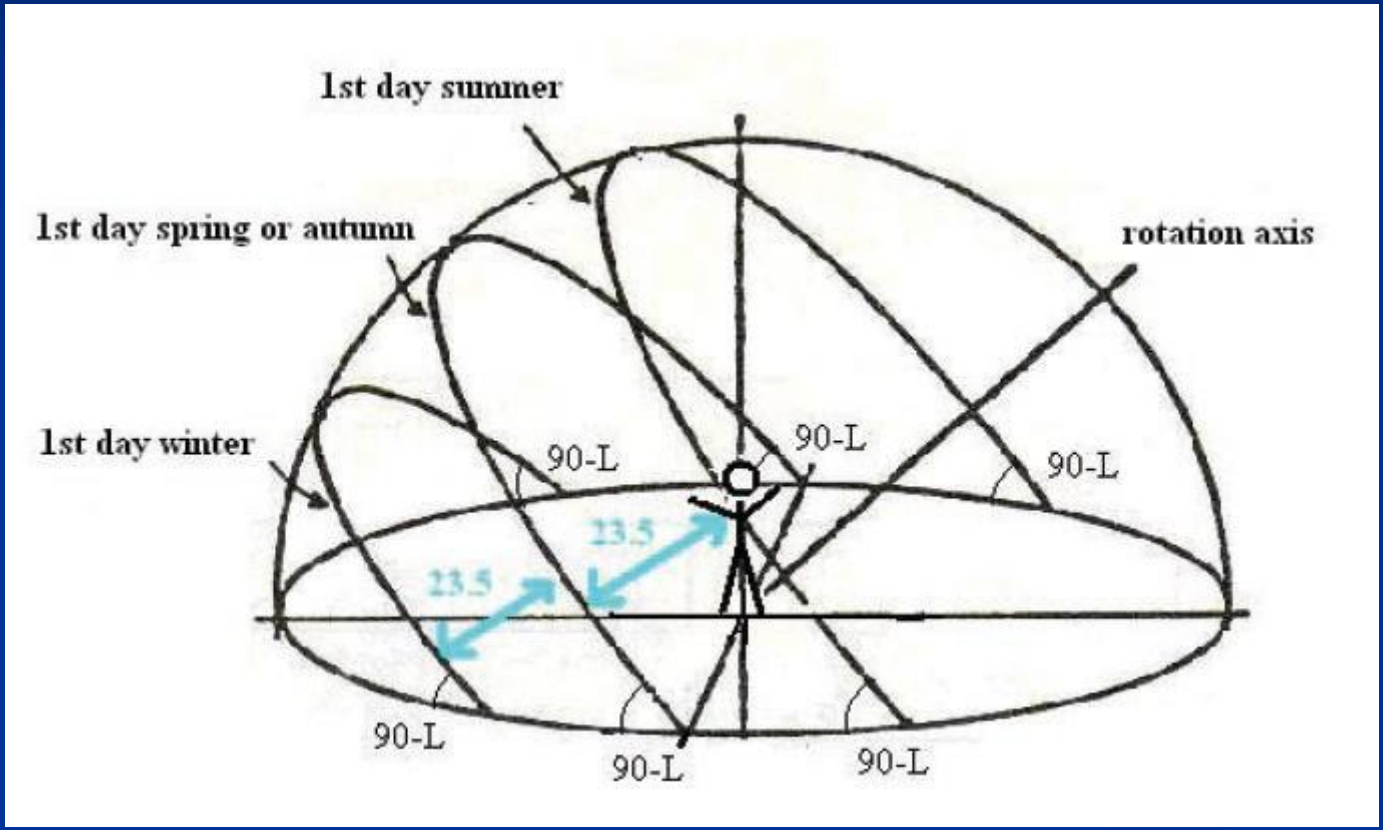

Đường đi của Mặt trời

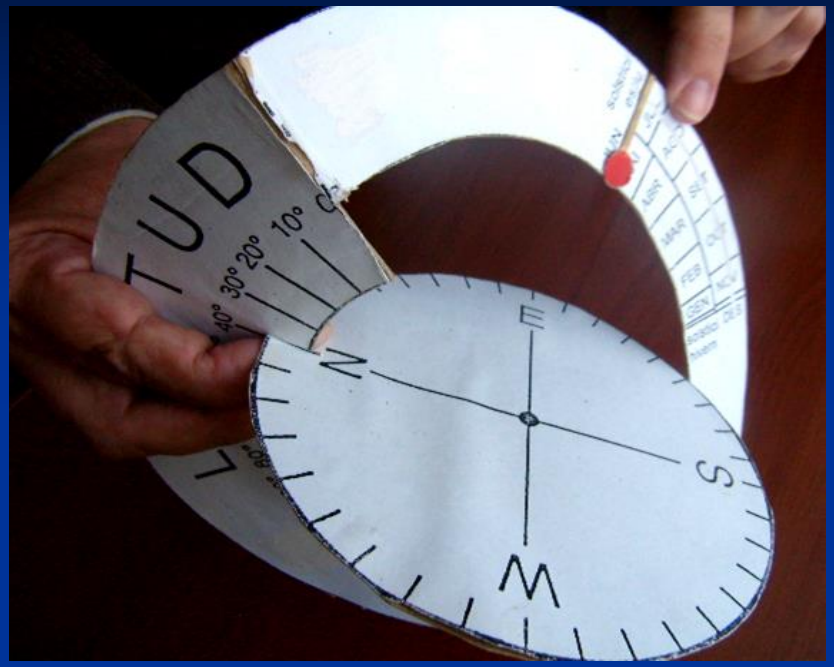

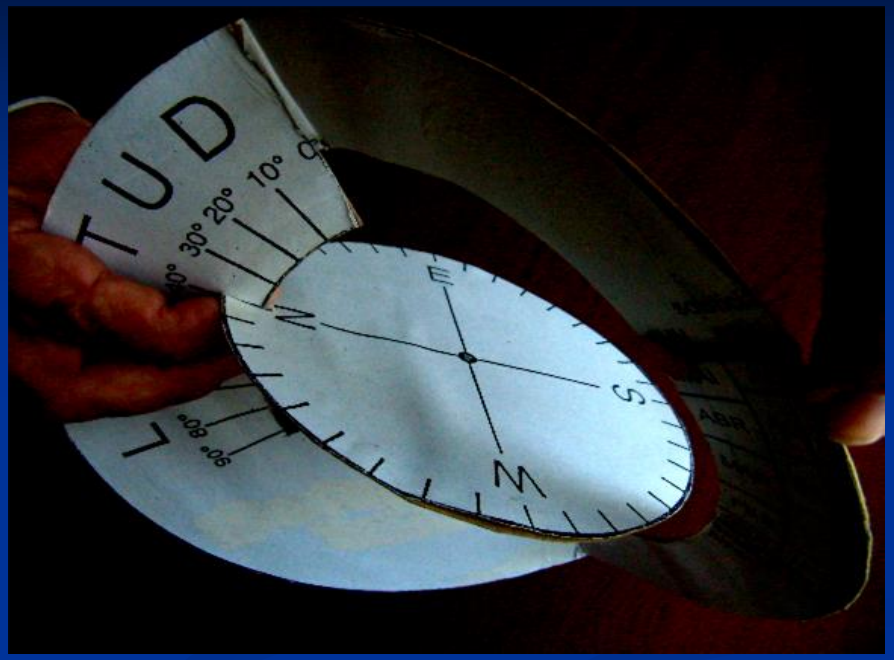

- Đặt N ở vĩ độ thích hợp
- Đặt điểm đánh dấu vào một ngày yêu cầu
- Di chuyển "kim chỉ" ngày để hiển thị đường đi của Mặt trời qua một ngày
- Lưu ý vị trí của Mặt trời mọc và Mặt trời lặn

Độ nghiêng đường đi của Mặt trời

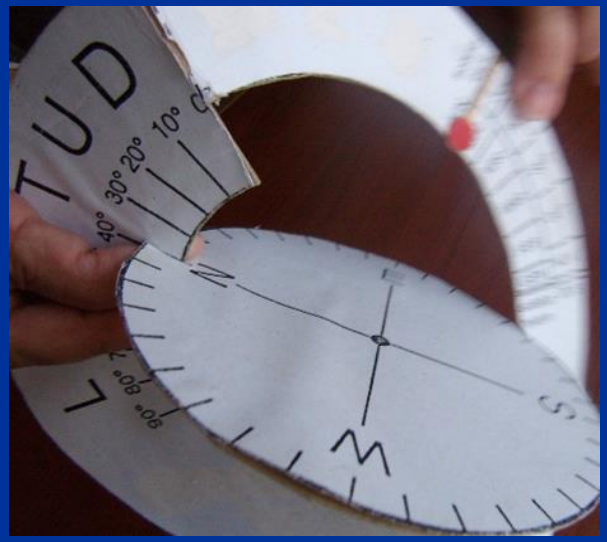

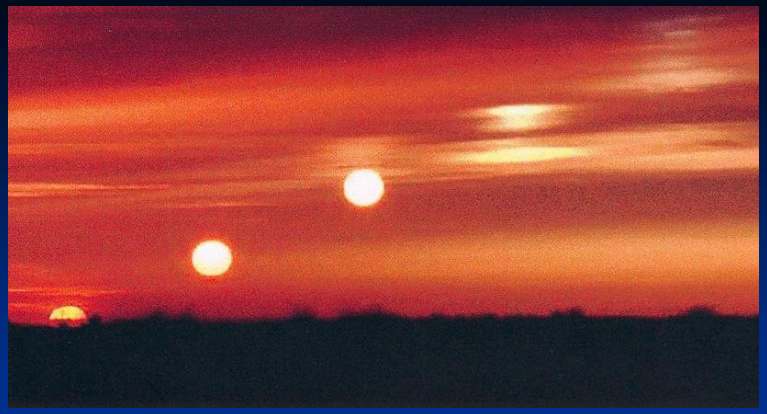

Vĩ độ 70
Enontekiö
Phần Lan

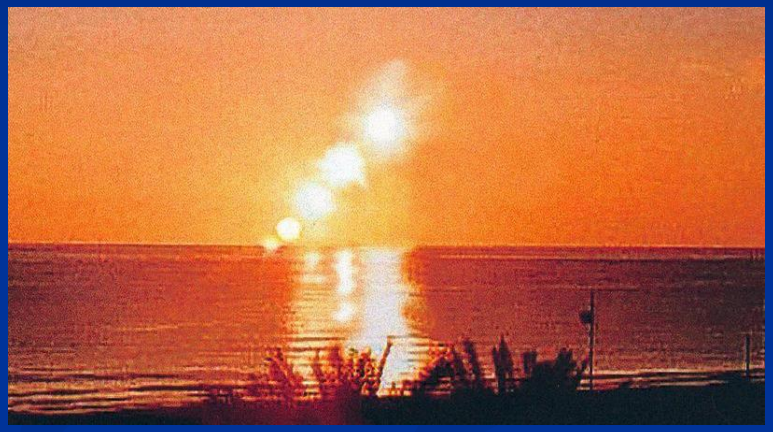

Vĩ độ 40
Gandía
Tây Ban Nha

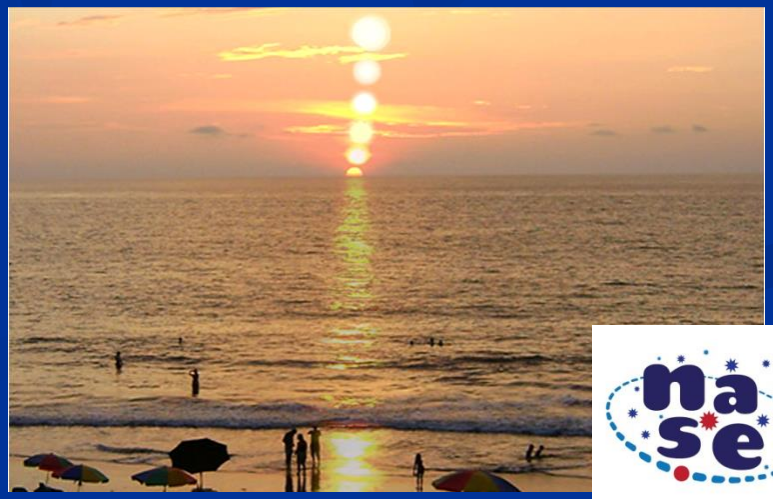

Vĩ độ 5
adrilleros
Colombia

Độ cao đường đi của Mặt trời

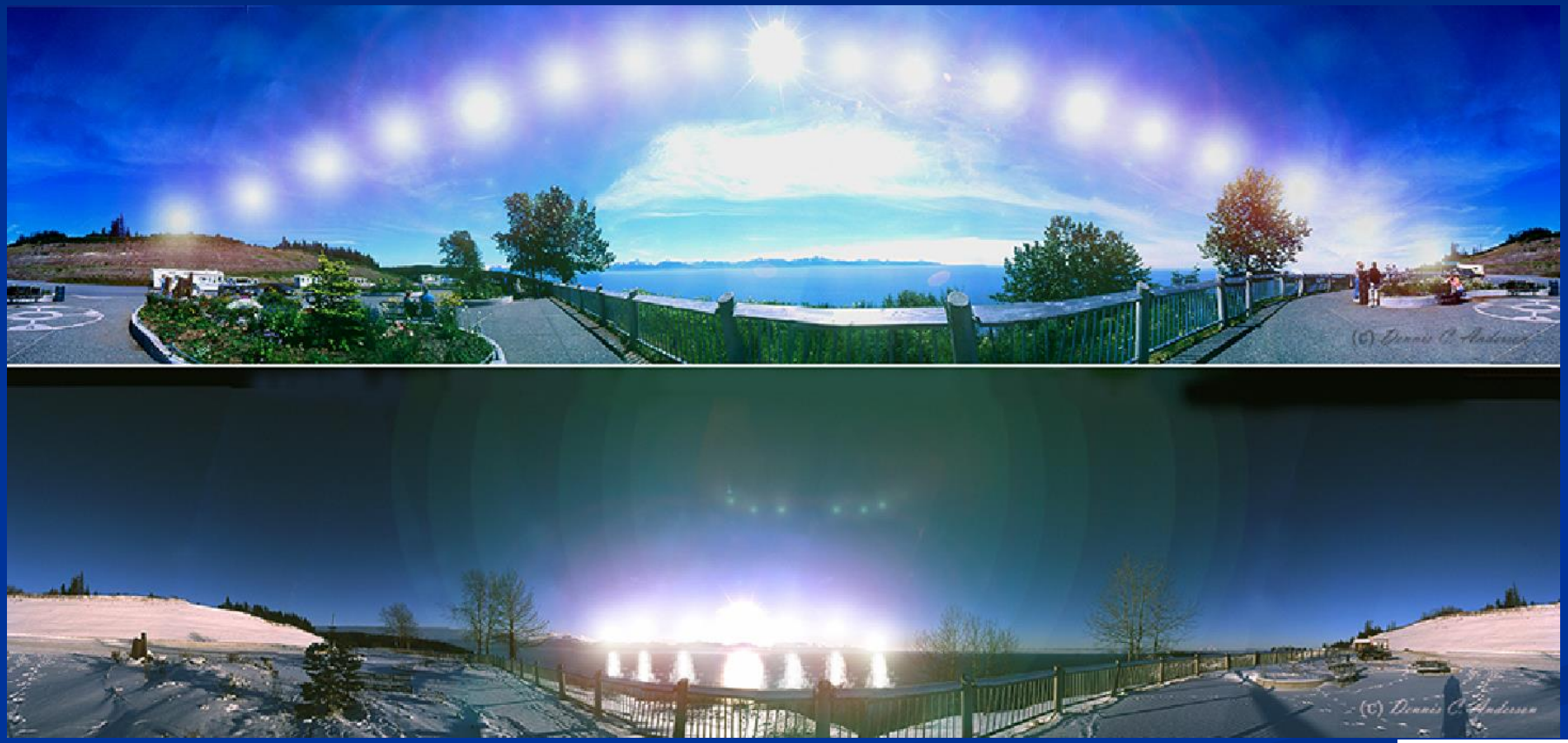

Mùa hè và mùa đông ở Na Uy

Bình minh và hoàng hôn ở các địa điểm khác nhau

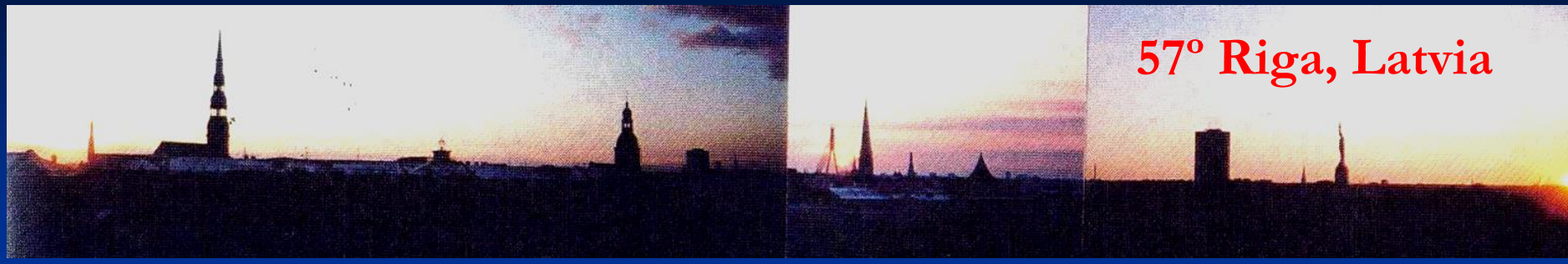

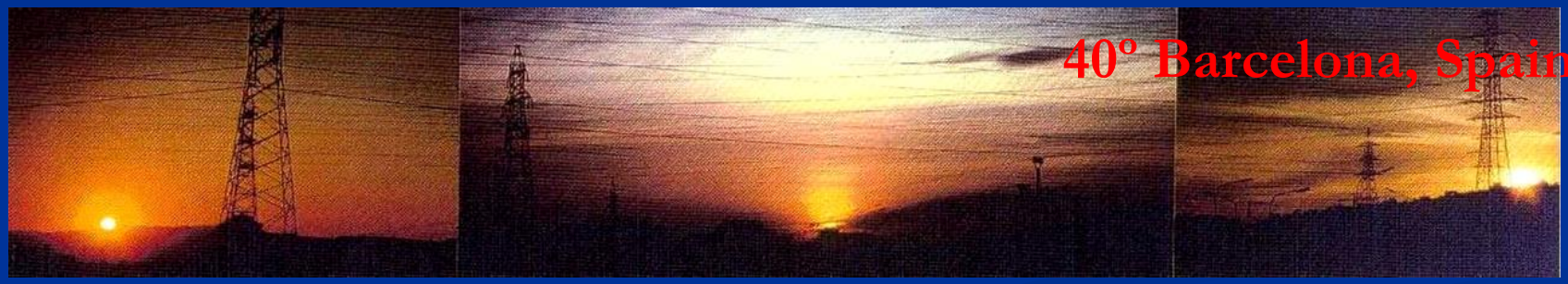

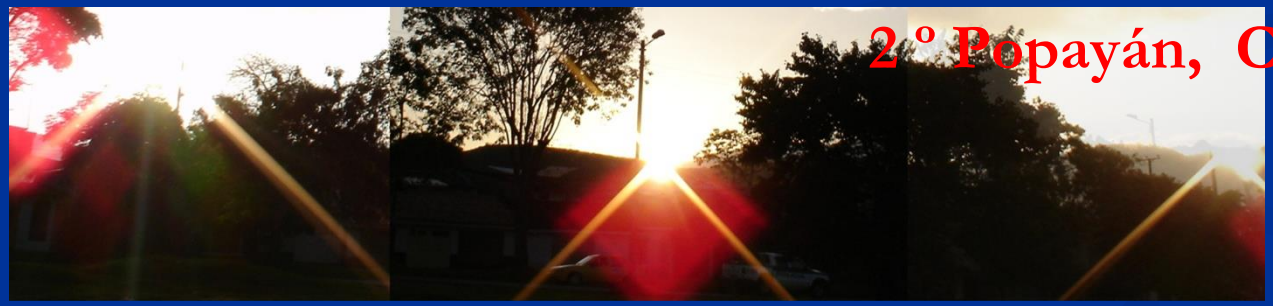

mùa đông

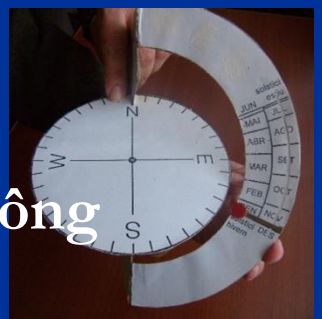

mùa xuân

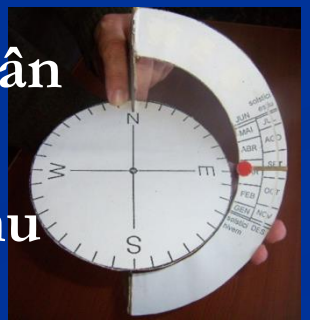

mùa thu

mùa hè

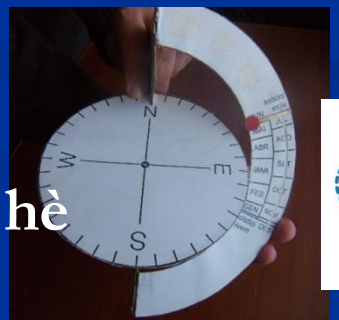

Bình minh và hoàng hôn ở các địa điểm khác nhau

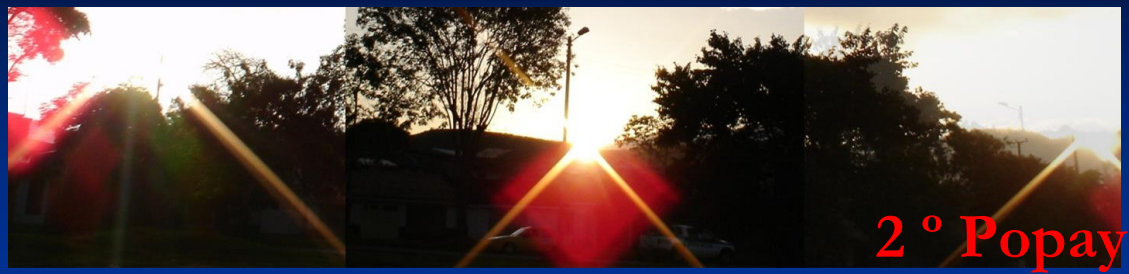

2 º Popayán, Colombia

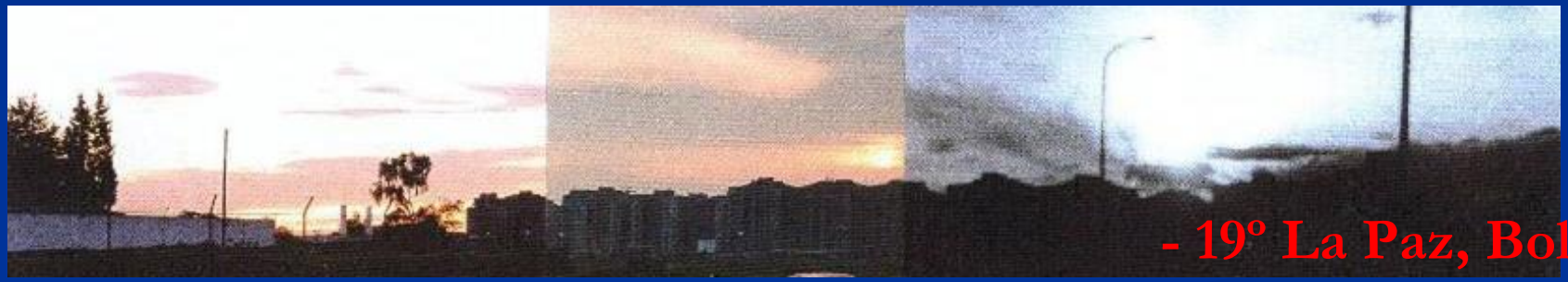

- 19º La Paz, Bolivia

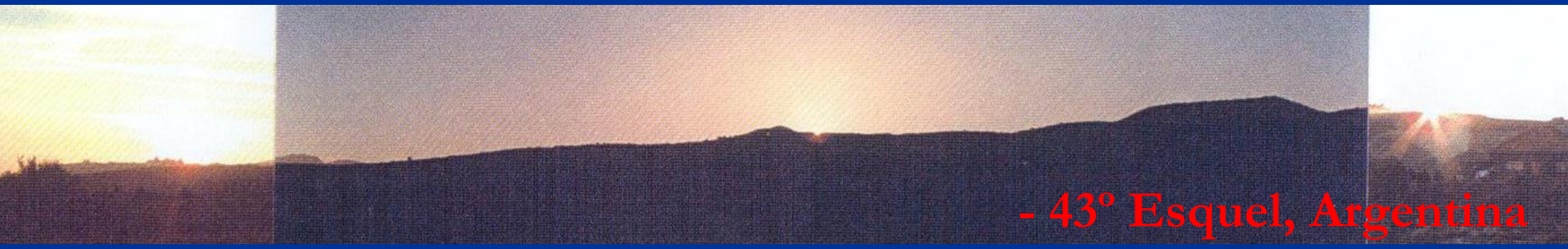

- 43º Esquel, Argentina

mùa xuân

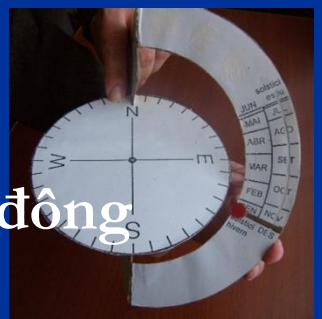

mùa đông

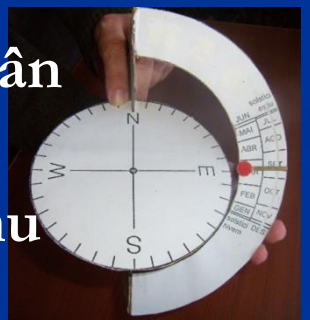

mùa thu

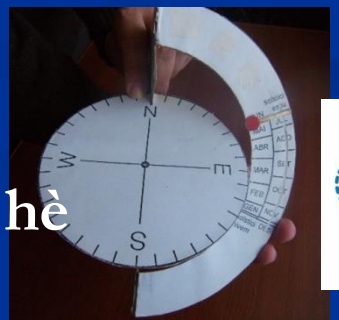

mùa hè

Mùa hè và mùa đông ở cực

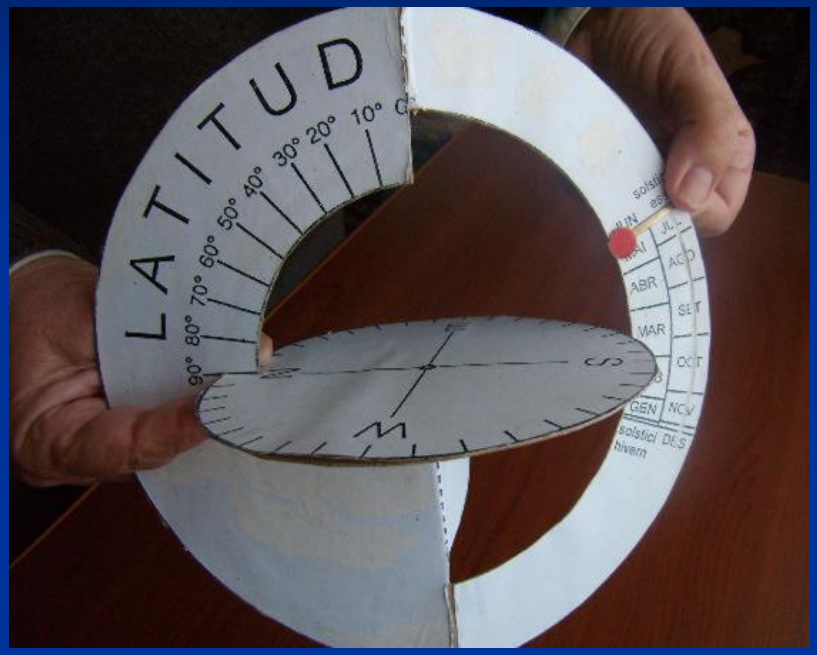

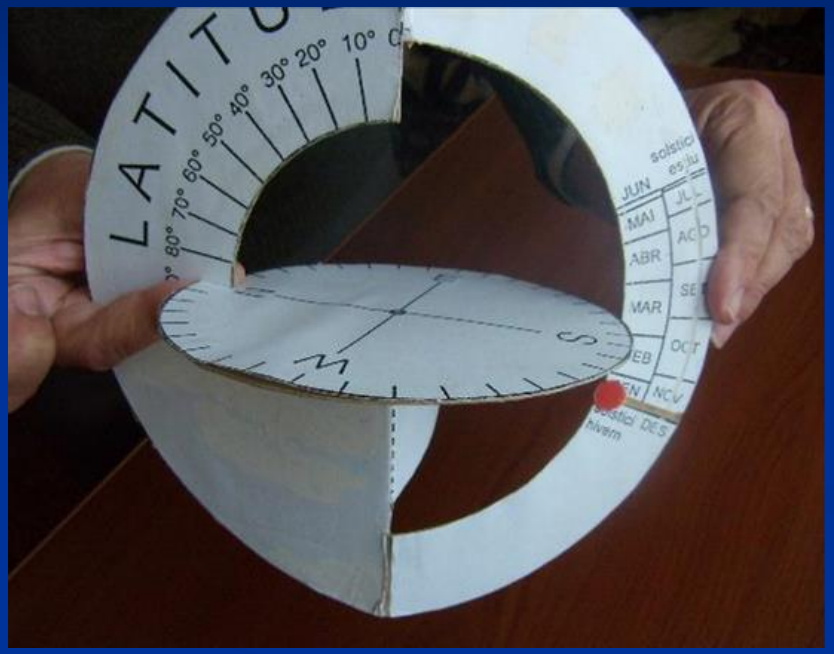

Ở hai cực, mặt trời ở trên đường chân trời trong nửa năm và ở dưới nửa năm.

Mặt trời lúc nửa đêm

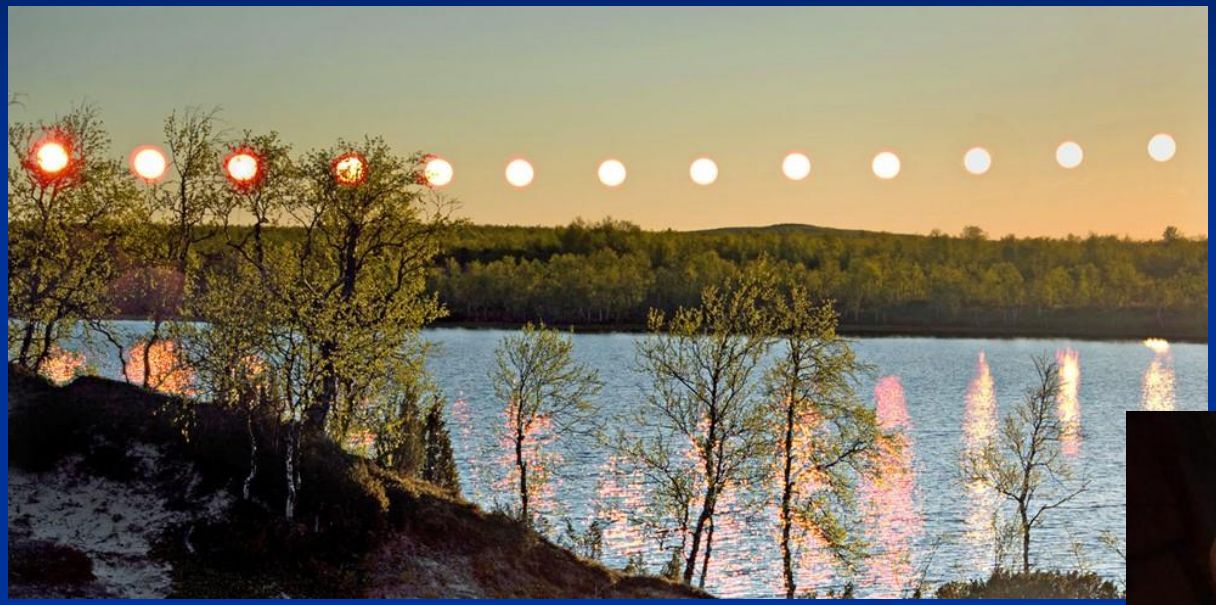

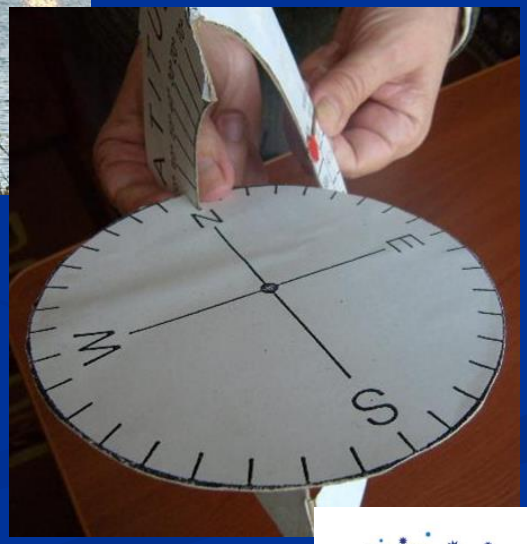

Mặt trời lặn cho đến khi đi qua đường kinh tuyến và sau đó bắt đầu mọc thay vì lặn xuống dưới đường chân trời.

Các mùa ở đường xích đạo

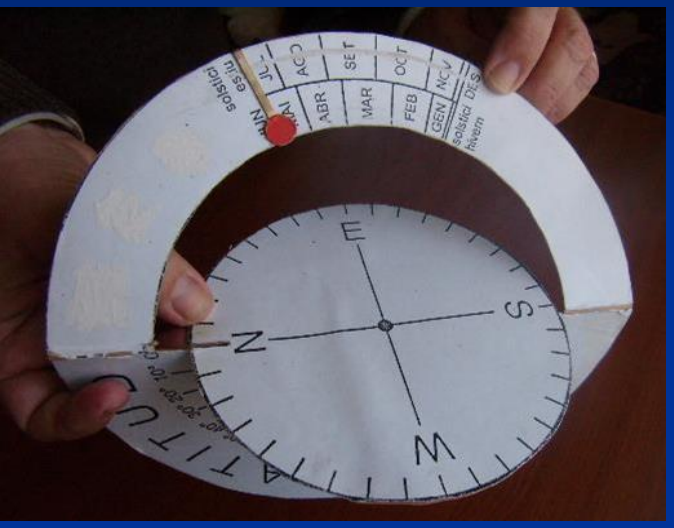

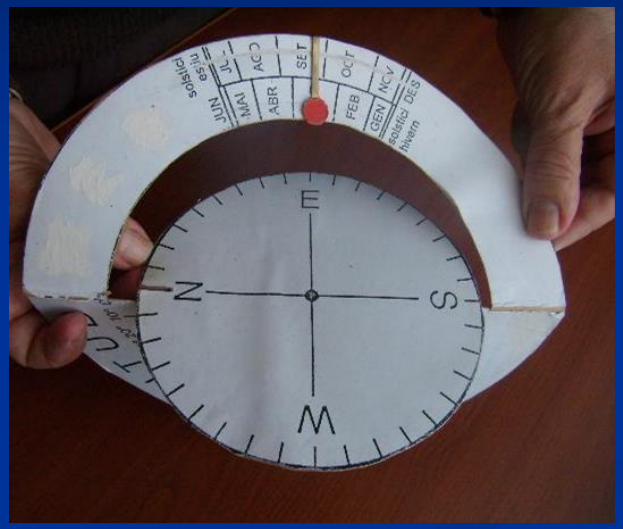

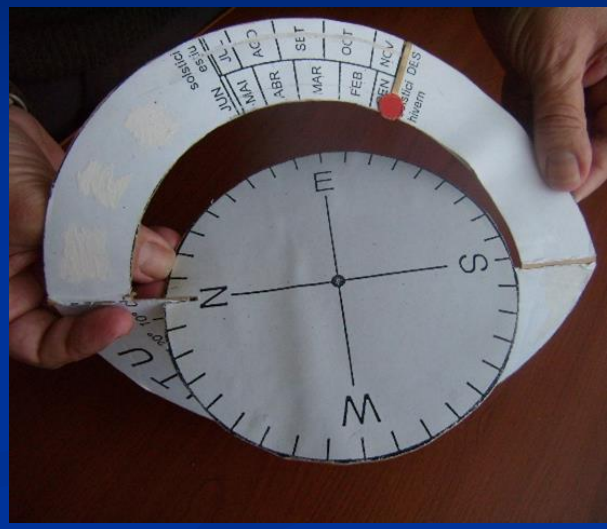

Đường đi của Mặt trời luôn gần như vuông góc với đường chân trời và chiều dài của nó gần như giống nhau trong suốt cả năm.

Mặt trời ở Zenith

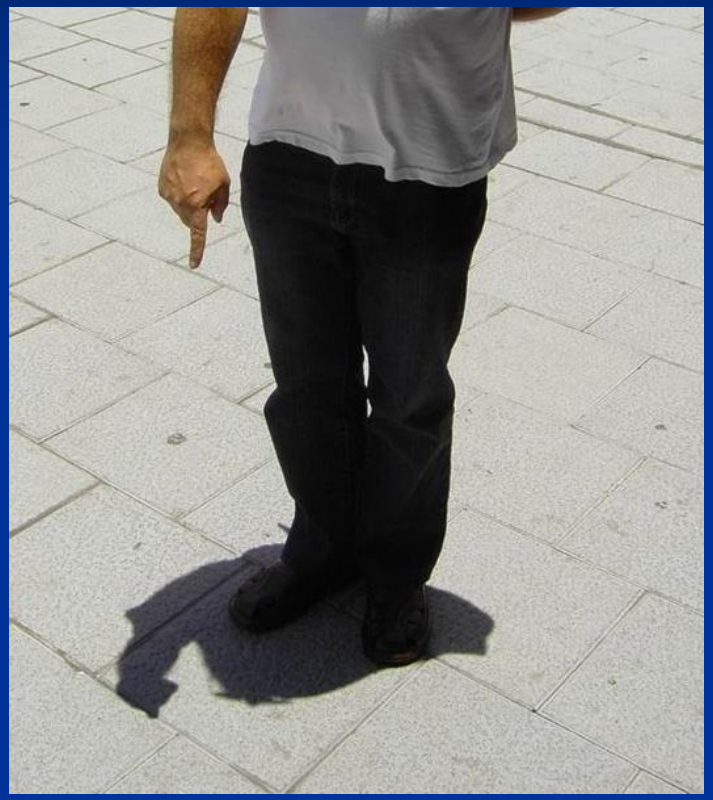

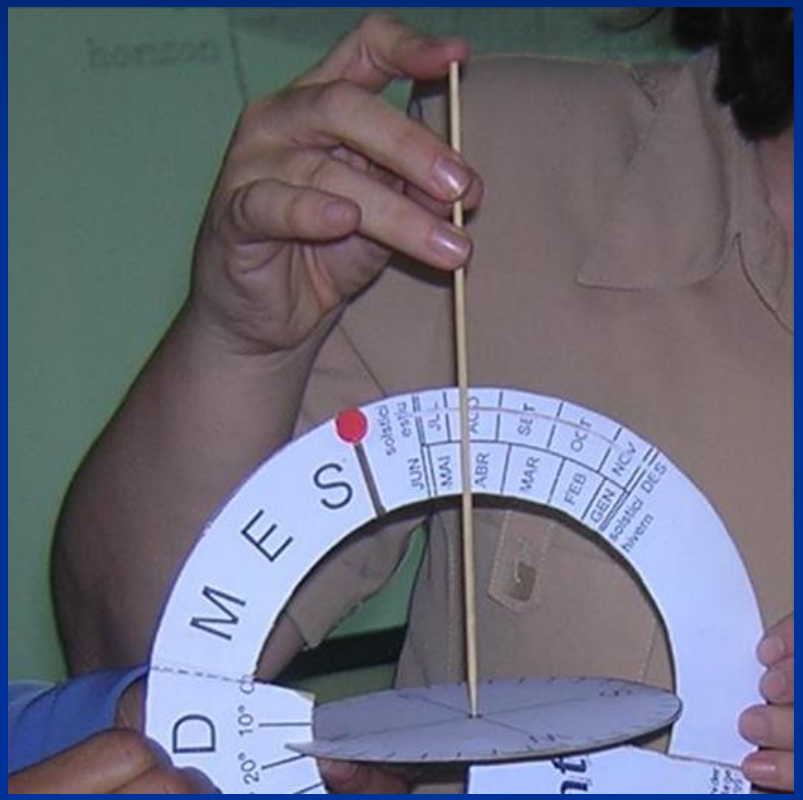

Buổi trưa, bóng của bạn nằm ngay dưới bàn chân bạn

Hoạt động 3: Trình diễn Trái đất song song

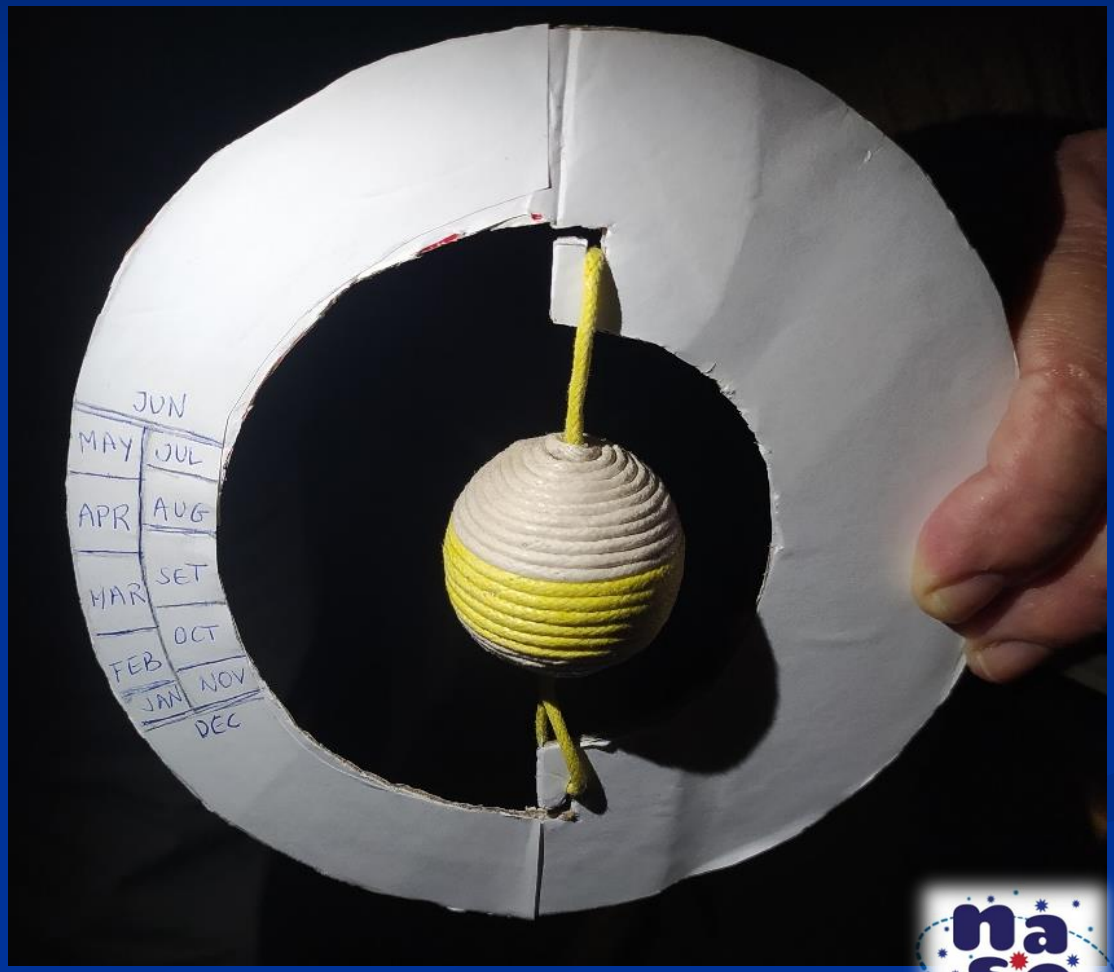

- Để giải thích vị trí của Mặt trời khi sử dụng Trái đất song song

Hoạt động 3: Trình diễn Trái đất song song

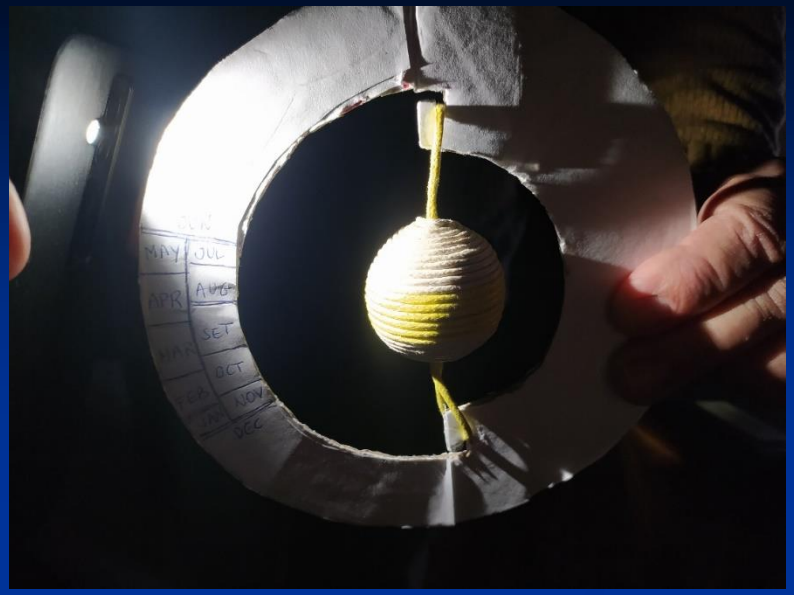

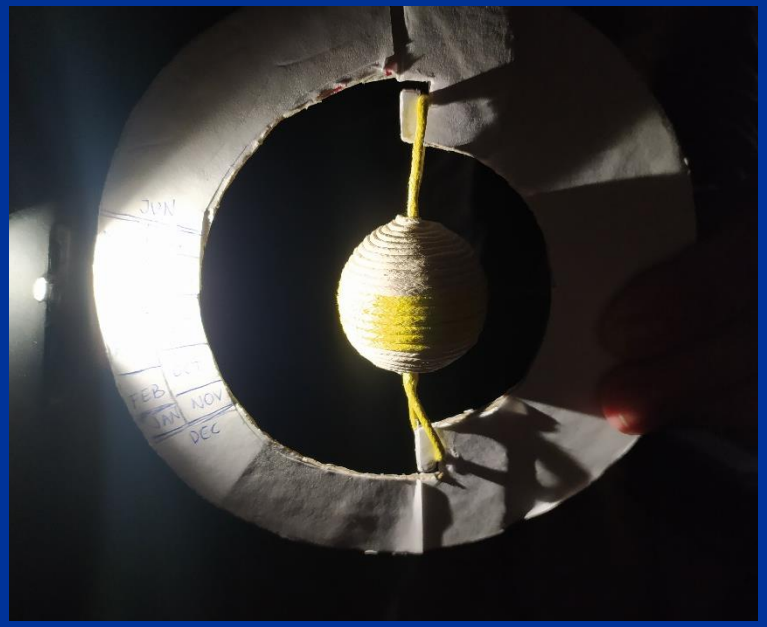

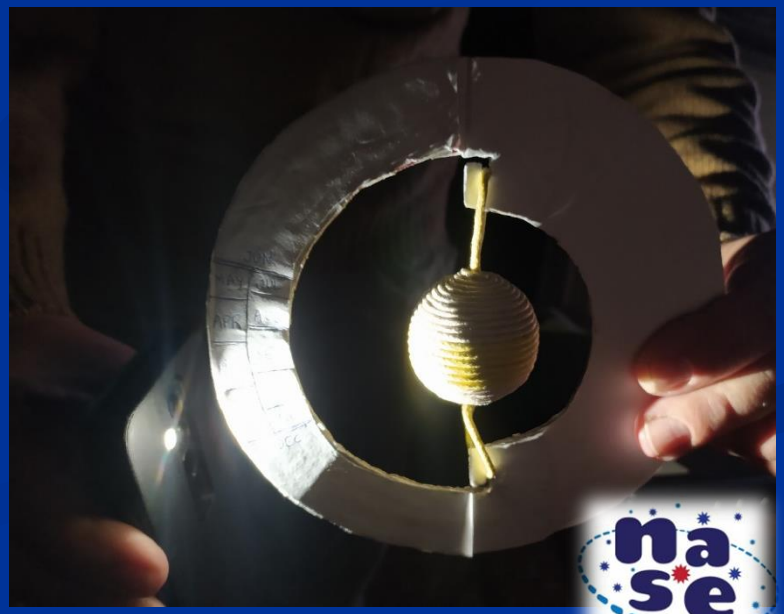

Hoạt động 4: Biểu thị Mặt trăng

- Tại sao Mặt trăng có hình lưỡi liềm ở một số nơi?

Tại sao - có hay không…

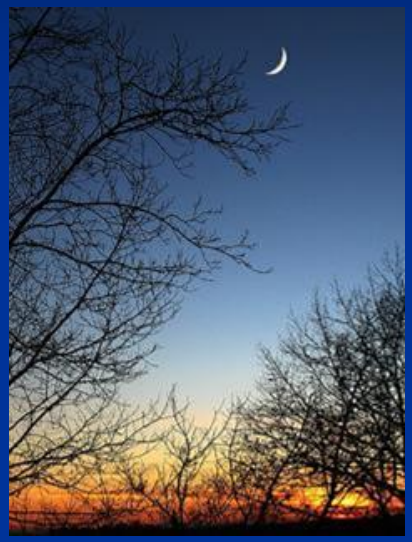

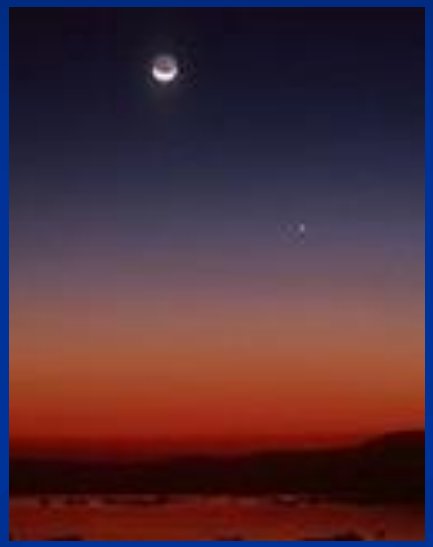

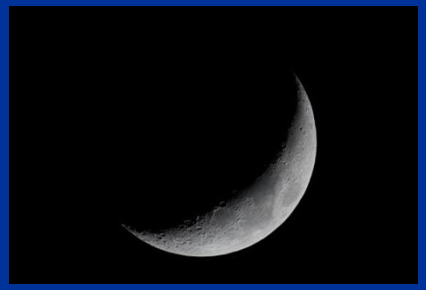

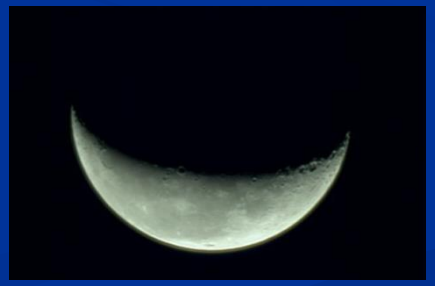

Hoạt động 4: Biểu thị Mặt trăng

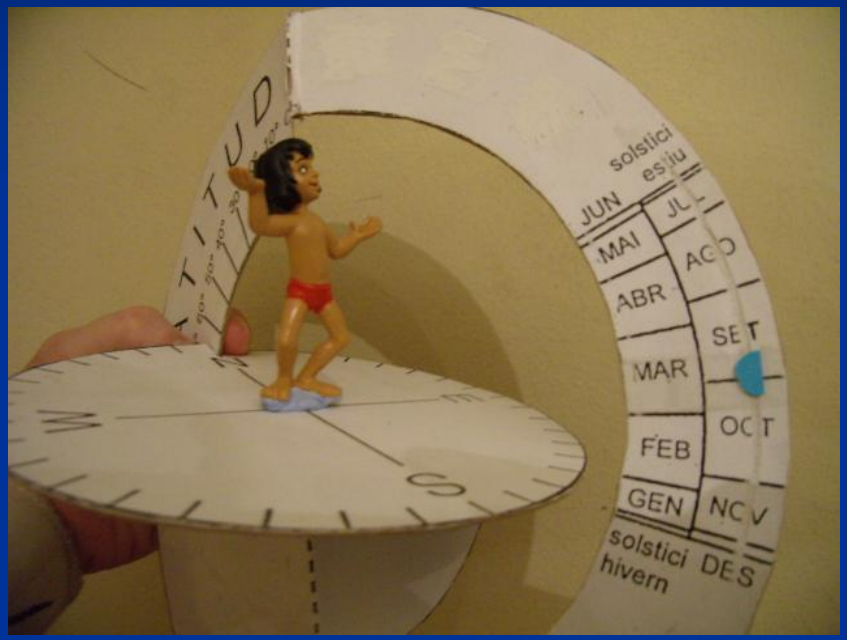

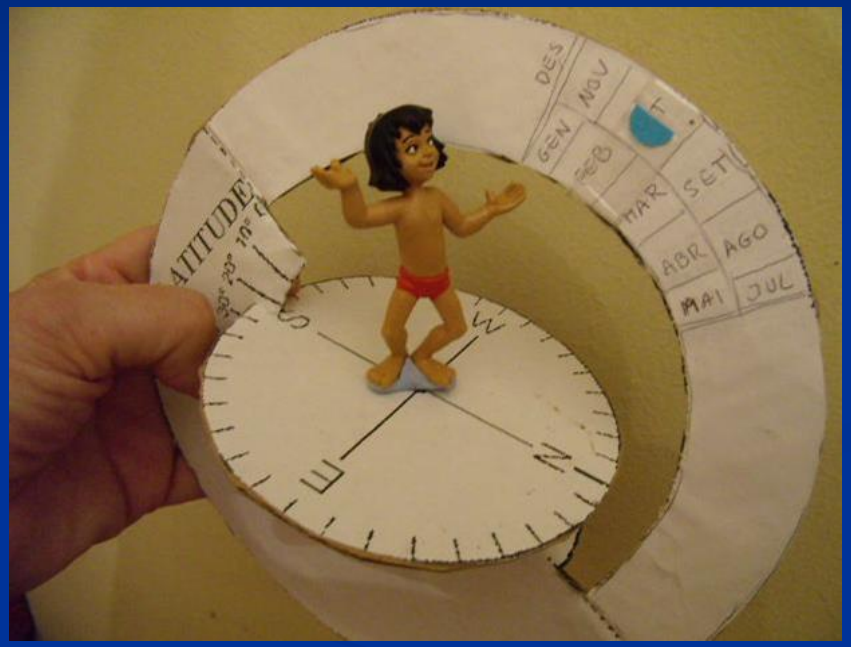

Thiết bị có kích thước lớn

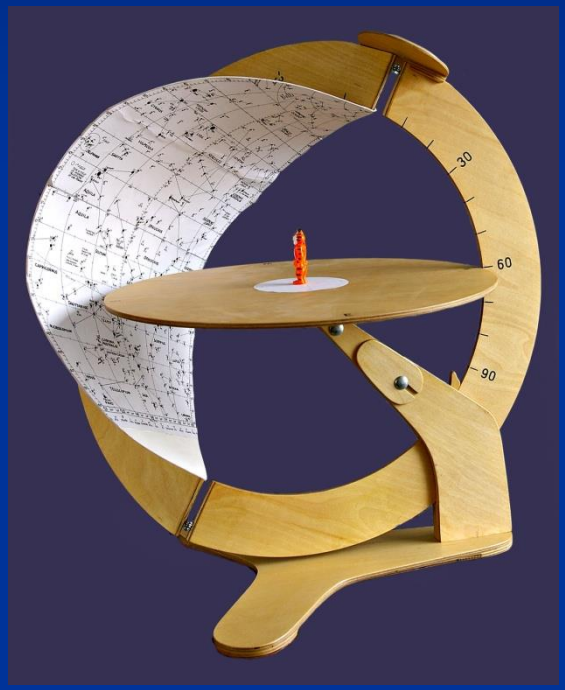

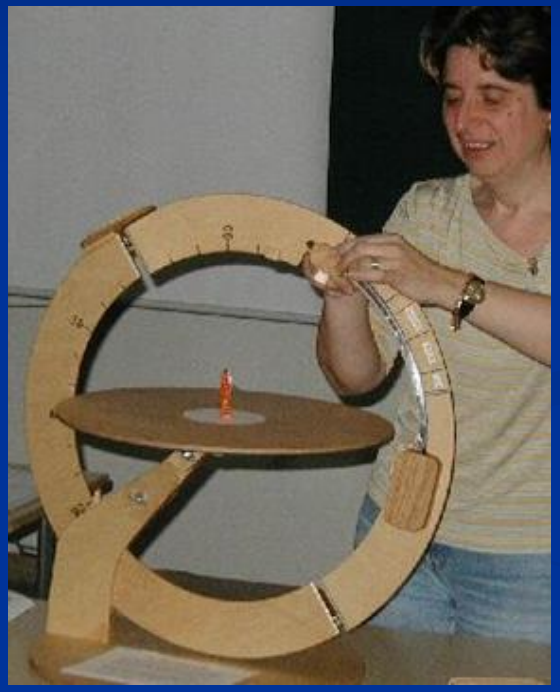

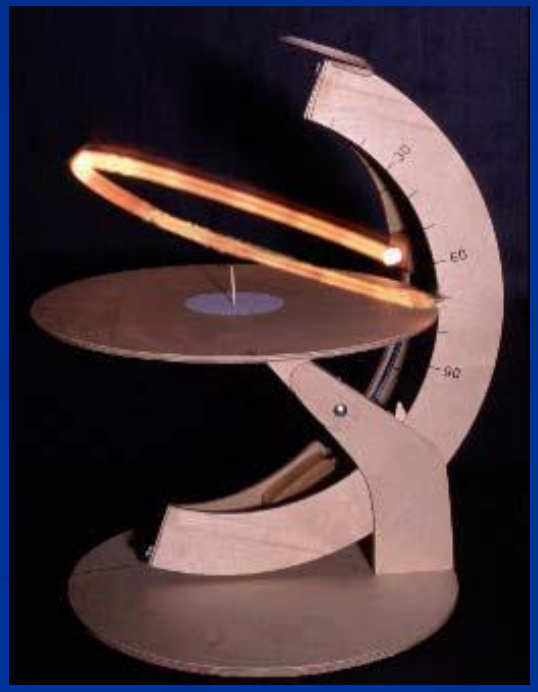

Cảm ơn quý thầy cô đã lắng nghe!