Demonstrator stelar, solar și lunar

Rosa M. Ros, Francis Berthomieu

Uniunea Astronomică Internațională,
Universitatea Tehnică din Catalonia, Spania,
CLEA, Franța

Obiective

- Înțelegerea mișcărilor aparente ale stelelor, așa cum se văd de la diferite latitudini.
- Înțelegerea mișcărilor aparente ale Soarelui, așa cum se văd de la diferite latitudini.
- Înțelegerea mișcărilor și formei Lunii, așa cum se văd de la diferite latitudini

Activitatea 1
Demonstrator stelar pentru a vă arăta:

- Traiectorii stelare pe cer
- Stele circumpolare, stele care răsar și apun, stele care nu răsar sau apun
- Călătoriți oriunde dacă știți latitudinea

(Puteți construi un simulator pentru fiecare locație)

Stele circumpolare/stele care răsar şi apun/stele care nu răsar sau apun

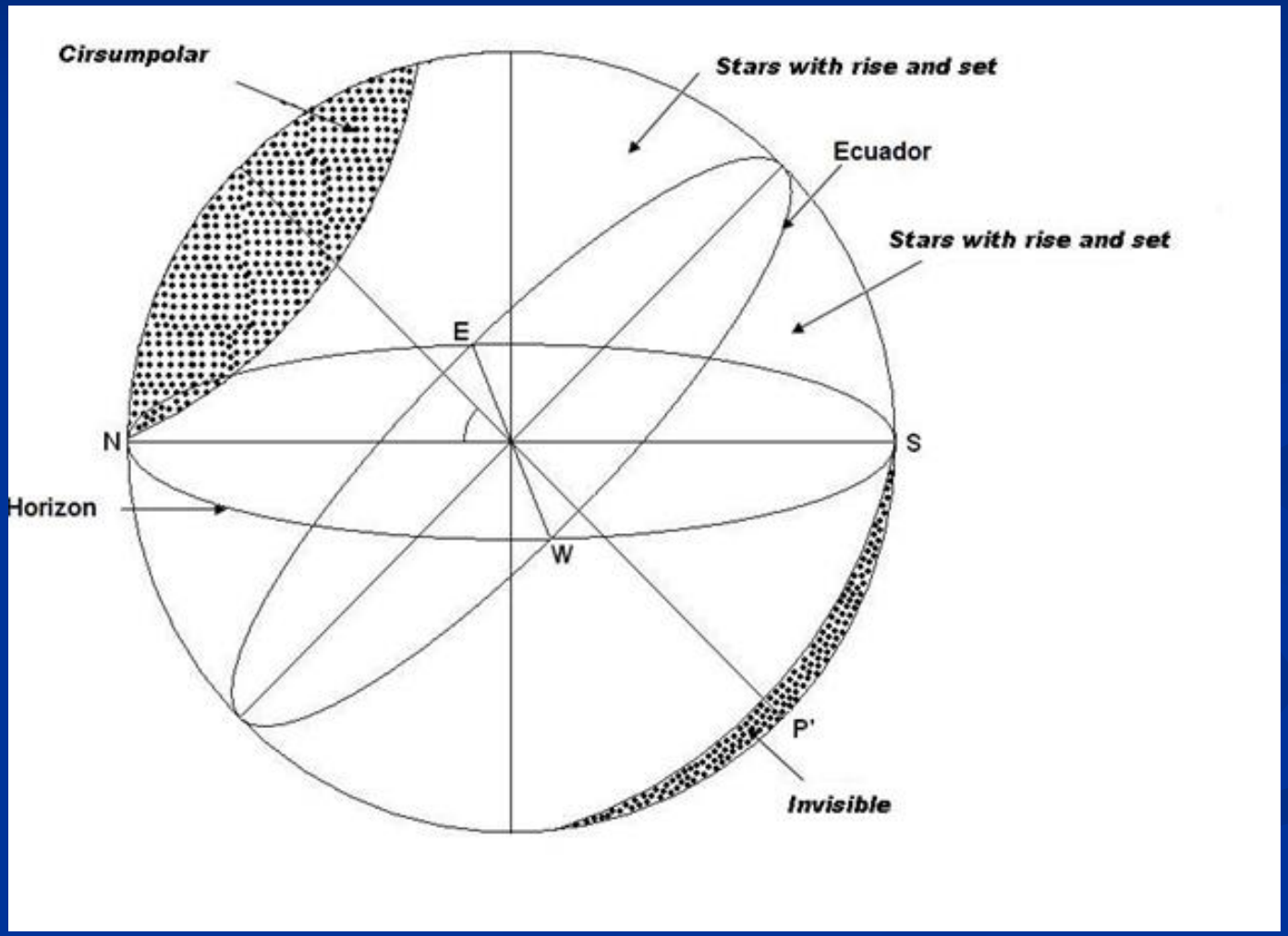

Demonstrator Stelar

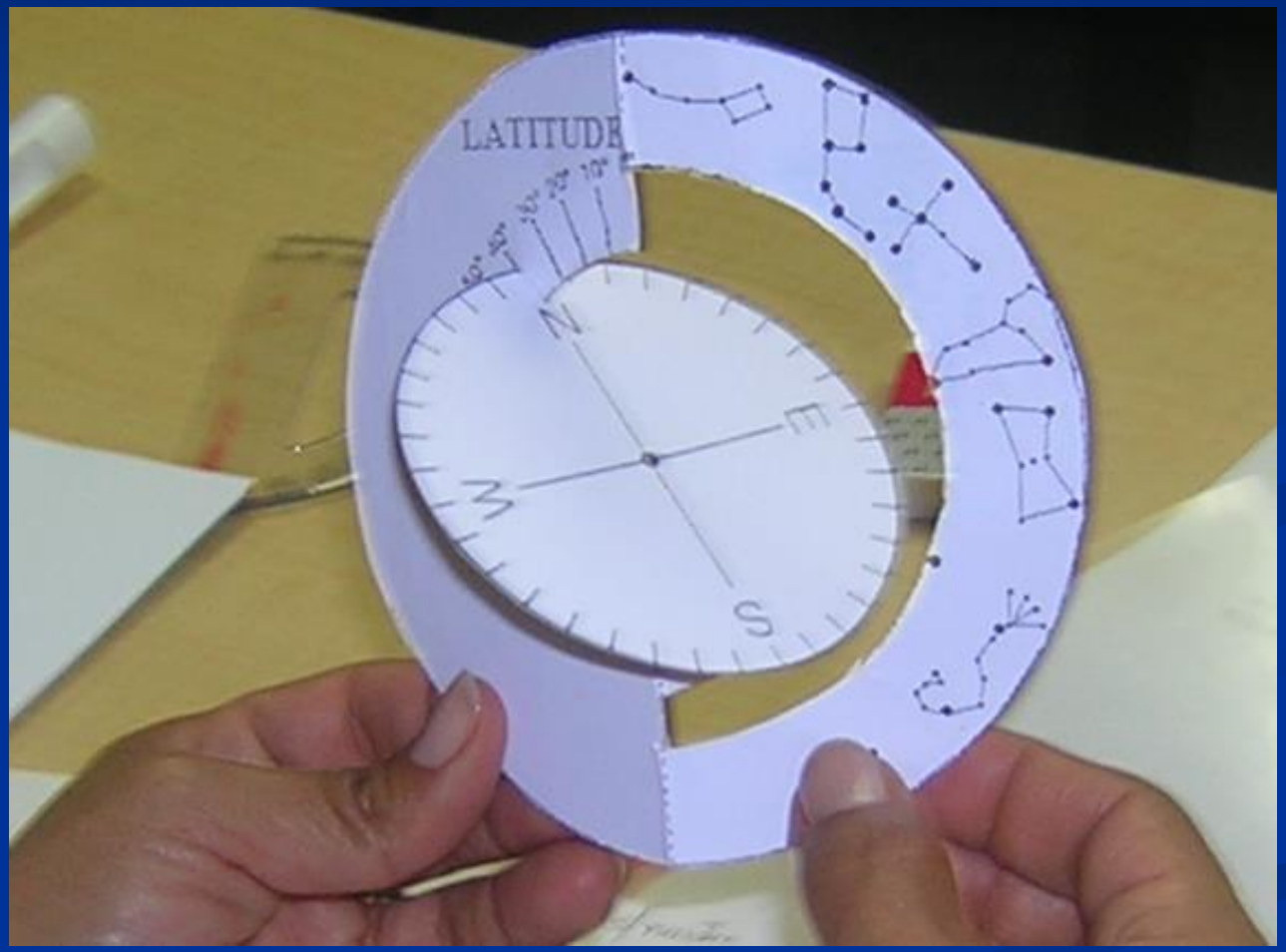

Demonstrator Stelar pentru emisfera nordică

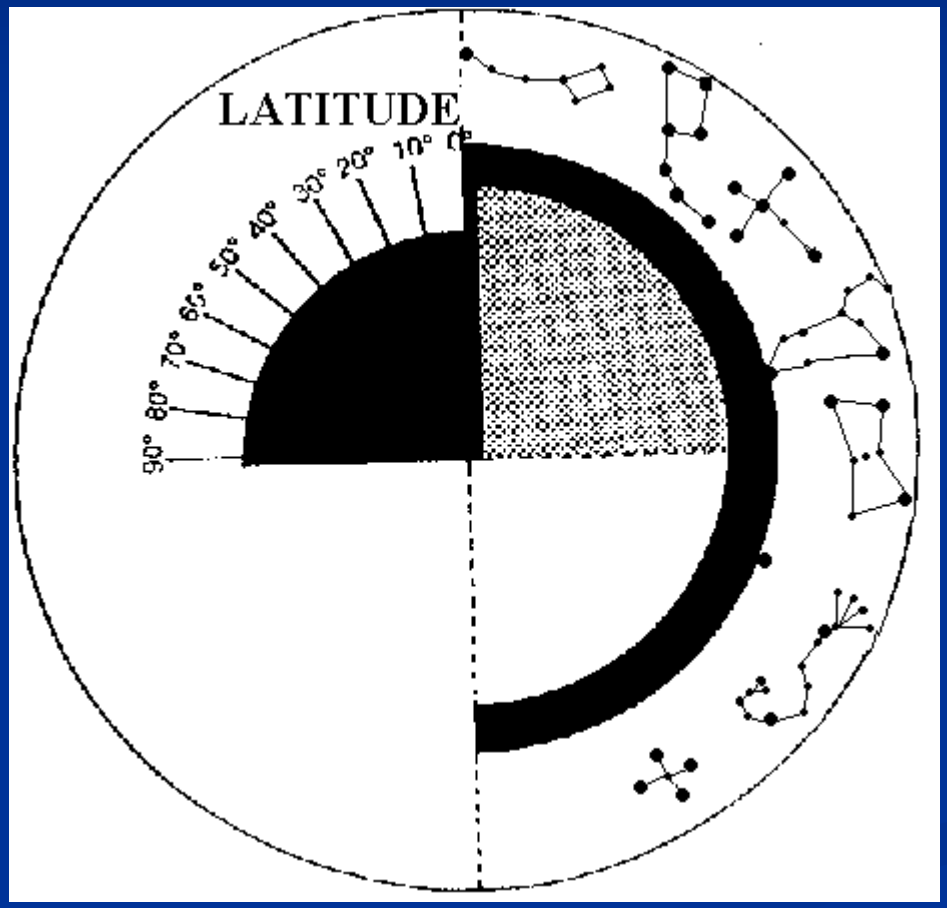

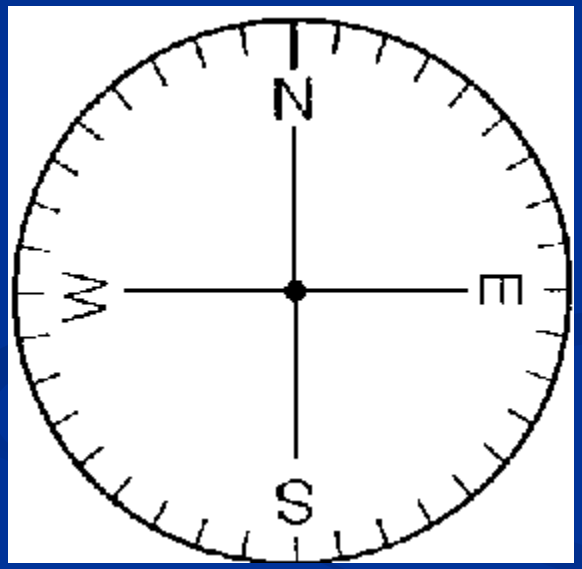

Demonstrator Stelar pentru emisfera sudică

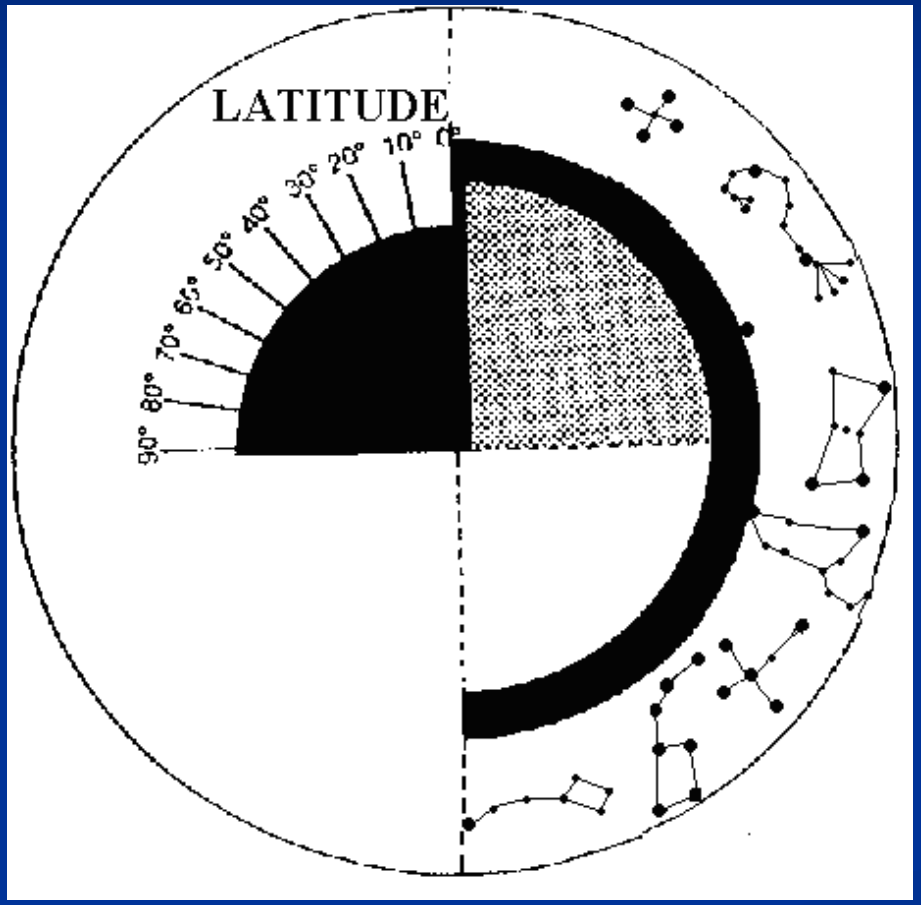

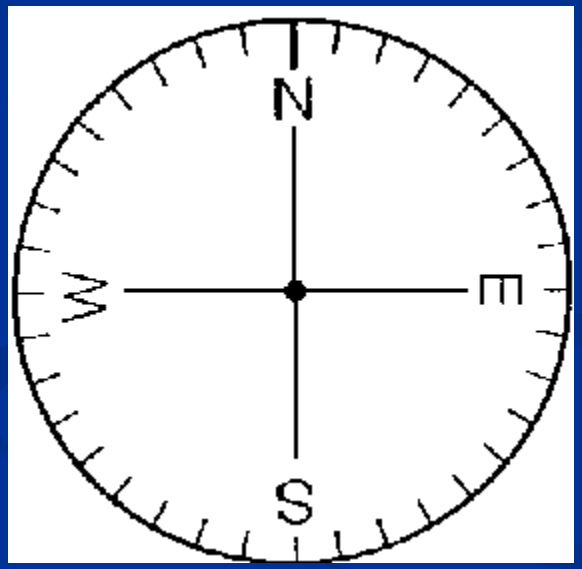

Demonstrator stelar gol

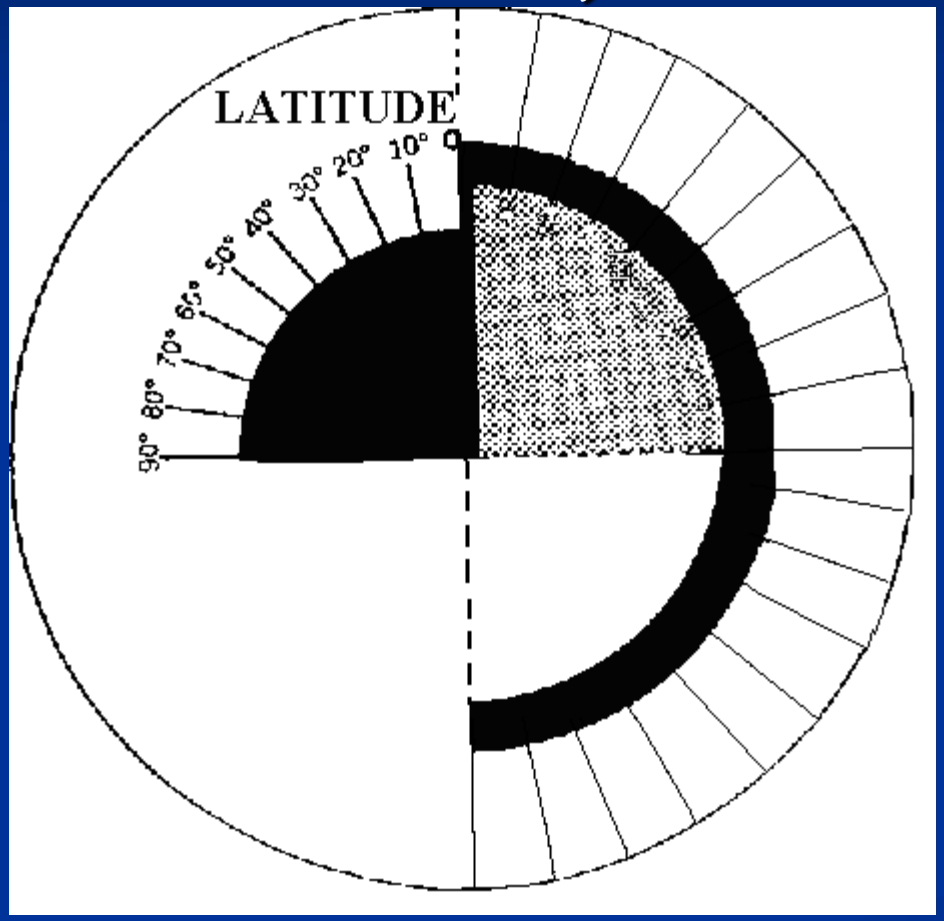

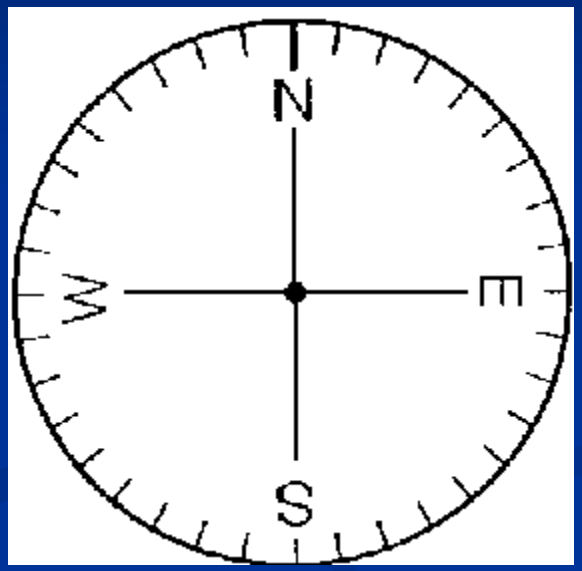

(adăugați constelațiile dorite)

- primăvara
- vara
- toamna
- iarna
- sau în fiecare lună

Construcție

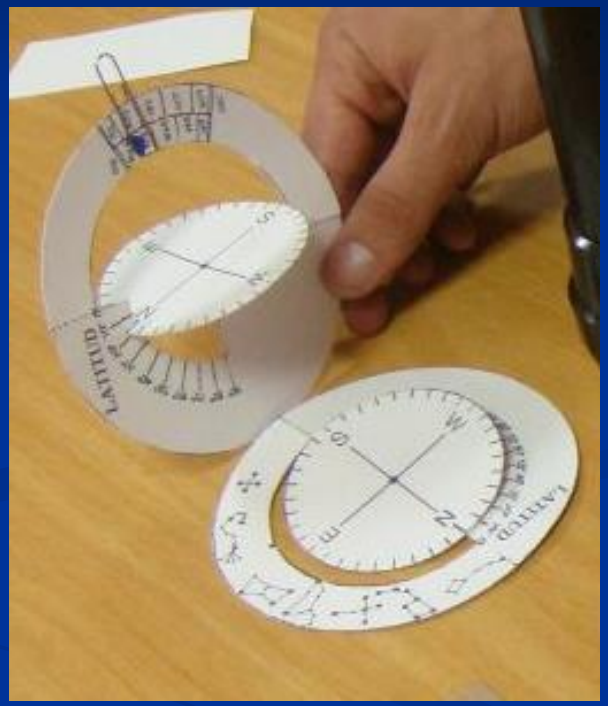

- Toate explicațiile oferite pentru construcție depind de locația aleasă:
- emisfera nordică
- emisferă sudică

Instrucţiuni de realizare: pasul 1

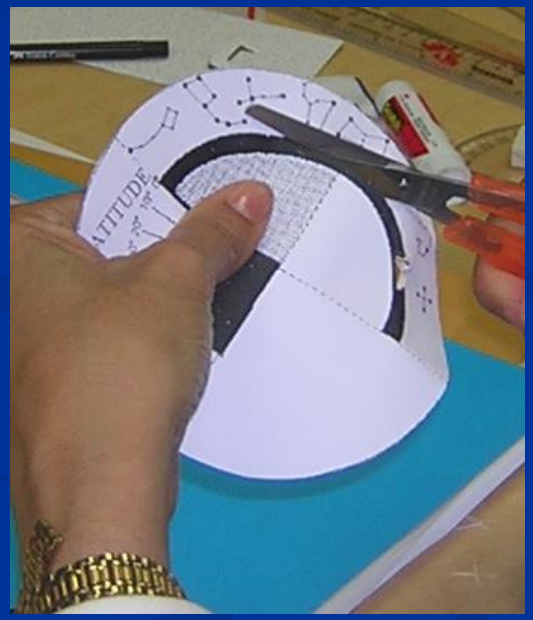

- Faceţi o fotocopie pe o hârtie groasă
- Tăiaţi ambele piese (una mare şi una mică), de-a lungul liniei continue
- Îndepărtaţi zonele negre
- Îndoiţi piesa principală de-a lungul liniei punctate.

Instrucţiuni de realizare: pasul 2

- Tăiaţi o crestătură mică deasupra"N" (emisfera nordică) *în discul orizont sau deasupra "S" (emisfera sudică) în discul orizont*
- Lipiţi cadranul Nord-Est (emisfera nordică) a discului orizont pe cadranul gri al piesei principale. Punctul "W"(vest) trebuie să se potrivească cu latitudinea de 90 º. *Lipiţi cadranul de sud-vest (emisfera sudică) a discului orizont pe cadranul gri al piesei principale. Punctul "E" trebuie să se potrivească cu latitudinea de 90º.*

Încercaţi să fiţi atenţi la această operaţiune, deoarece acurateţea modelului depinde de alinierea corectă a celor două părţi.

Instrucţiuni de realizare: pasul 3

- Se potriveşte crestătura "N" (emisfera nordică) în cadran peste gradele de latitudine *sau crestătura "S" (emisfera sudică) în cadran peste gradele de latitudine*
- Ţineţi discul orizont perpendicular pe discul cu gradele latitudinii
- Începeţi să-l folosiţi modelul pentru orice latitudine dorită...

Înclinări ale traiectoriilor stelare

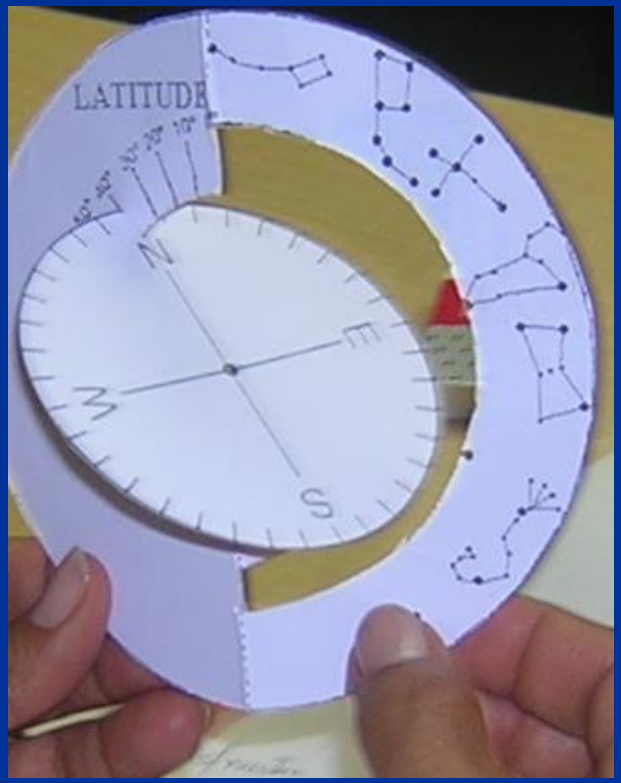

Lat 70º
Enontekiö
Finland

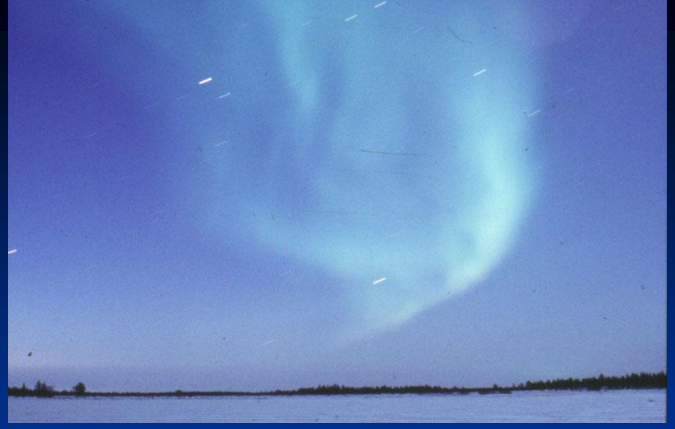

Lat 41º
Montseny
Spain

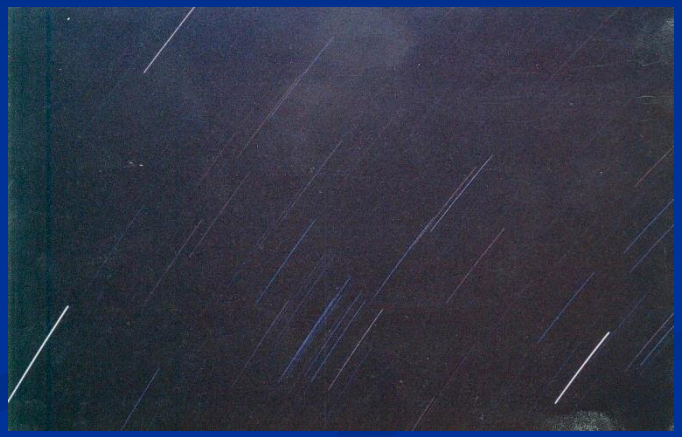

Lat 23º
Matehuala
Mexico

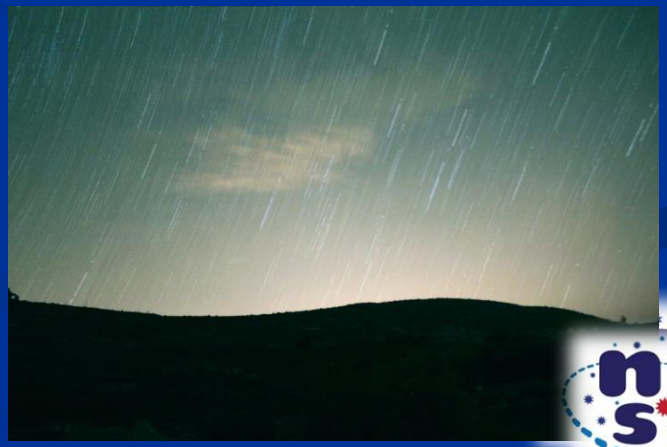

Unde este răsăritul?

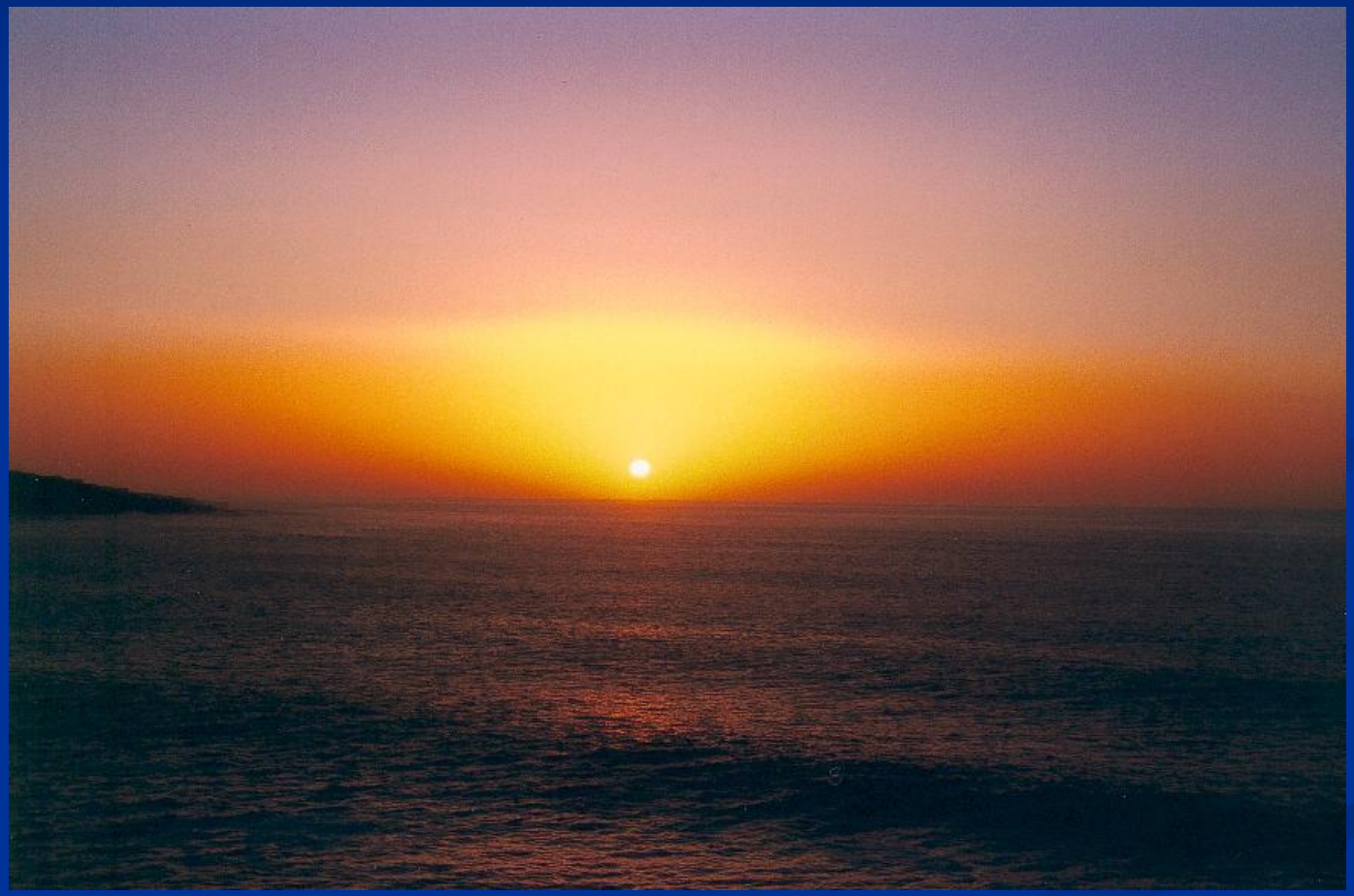

Este această imagine corectă?

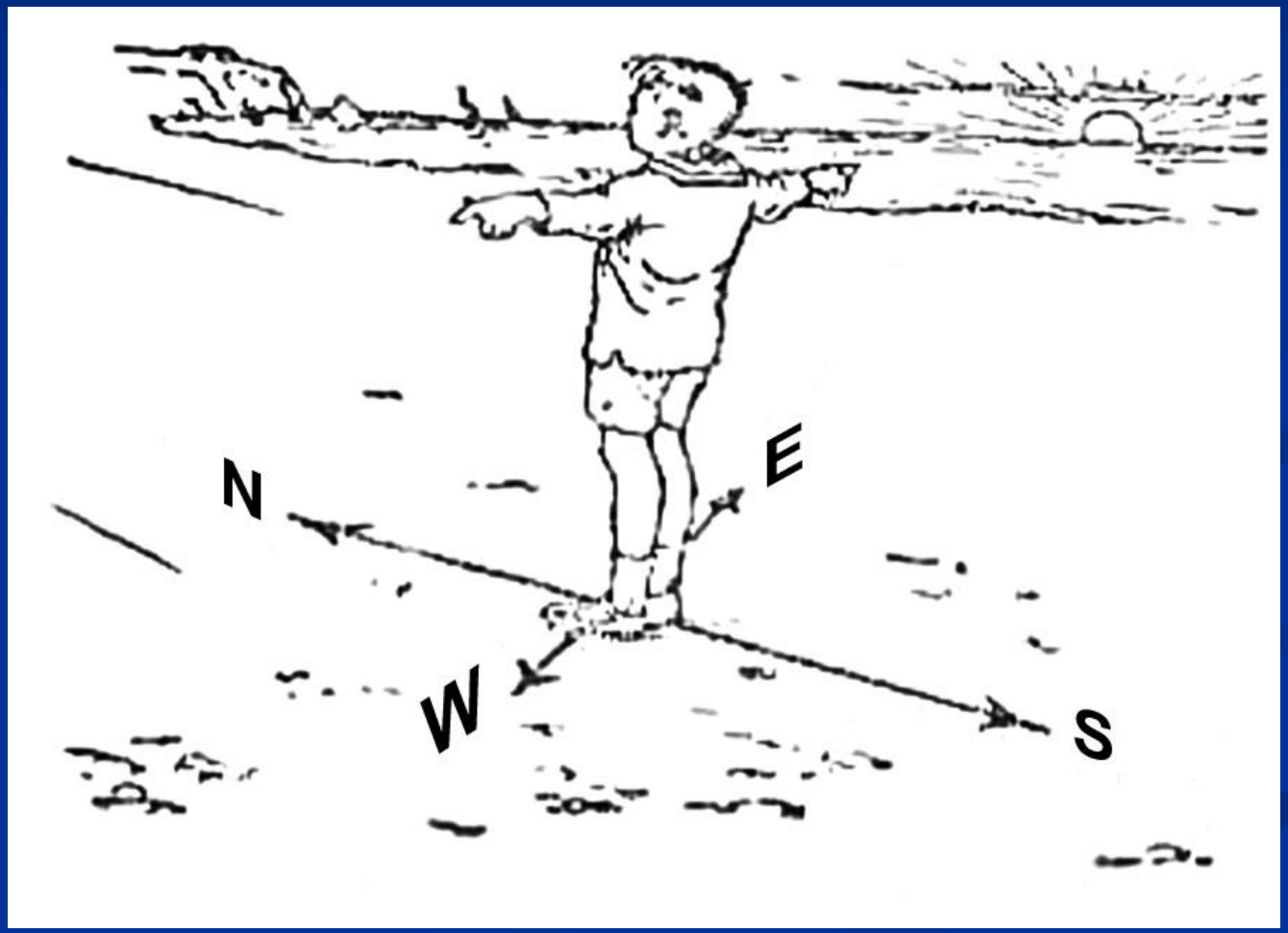

Răsăritul Soarelui este întotdeauna spre est și apusul Soarelui este mereu spre vest ?

Este aceasta corect?

…cu un alt demonstrator

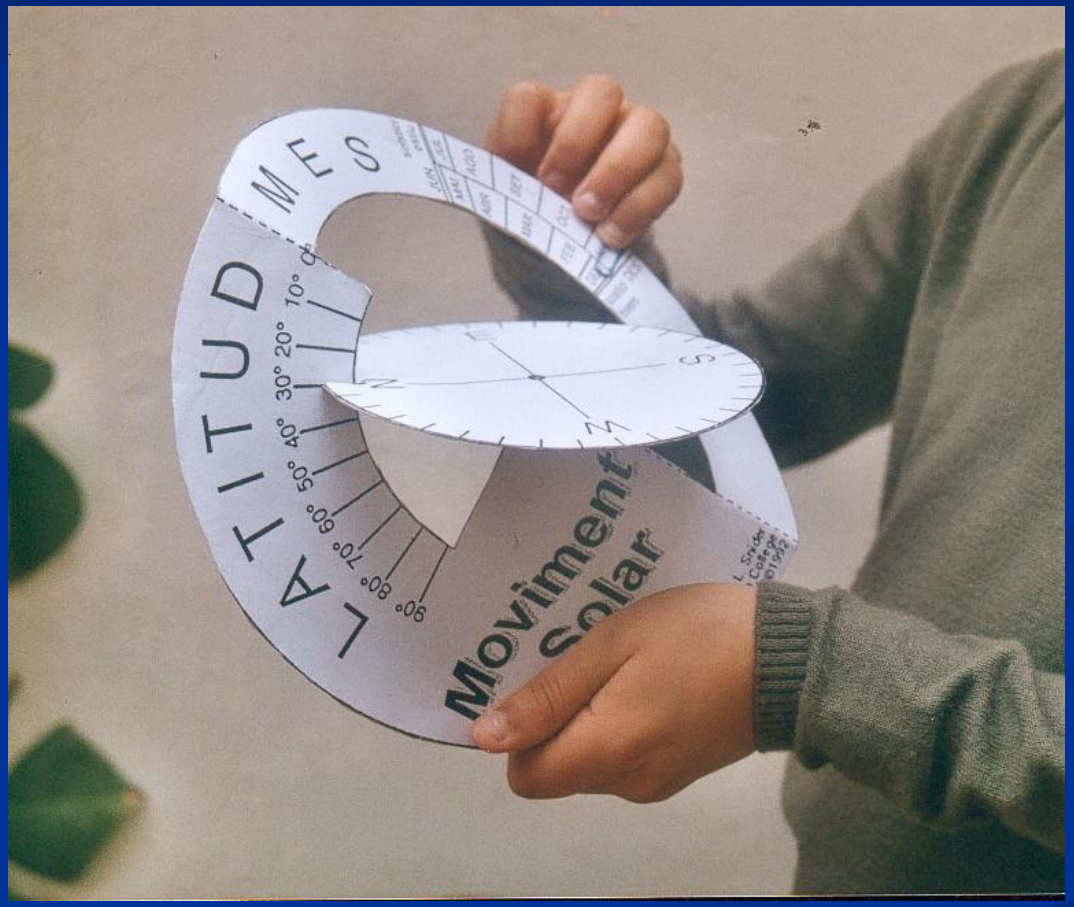

Activitatea 2:
Demonstrator solar pentru a arăta:

- Traiectoria Soarelui in timpul zilei
- Mișcarea anuală a Soarelui
- Studierea răsăriturilor și apusurilor
- Soarele de la miezul nopții
- Cum călătoriți oriunde dacă știți latitudinea

Demonstrator solar pentru emisfera nordică

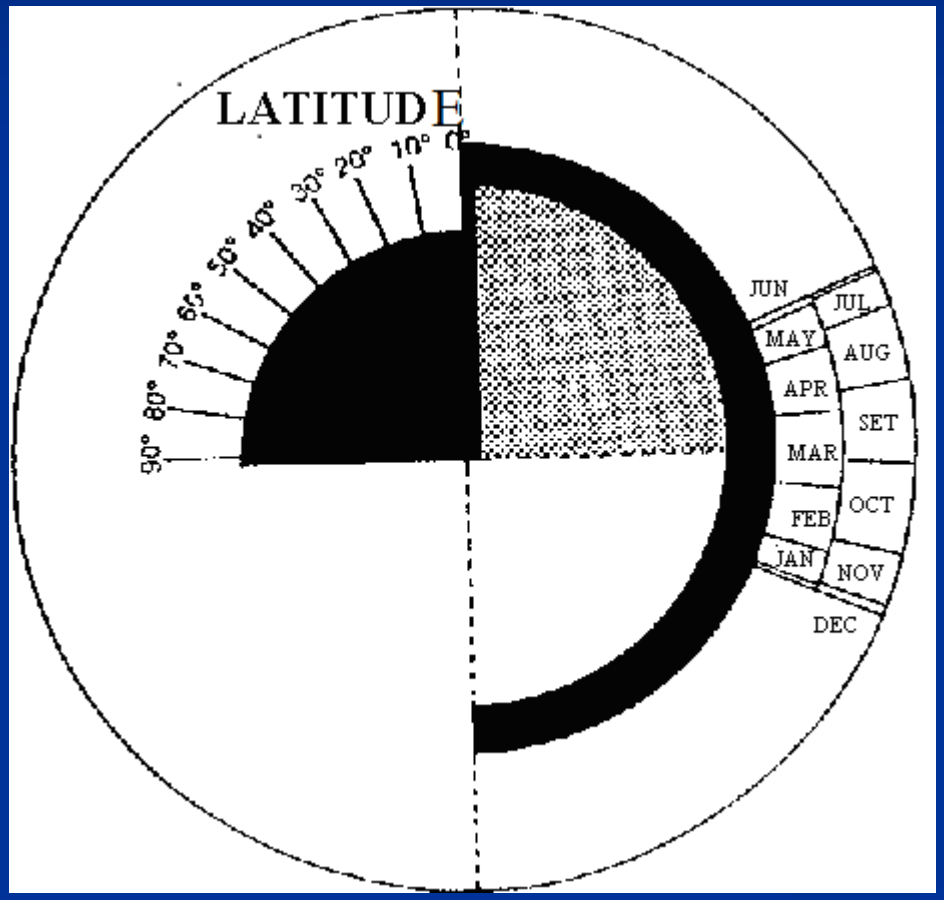

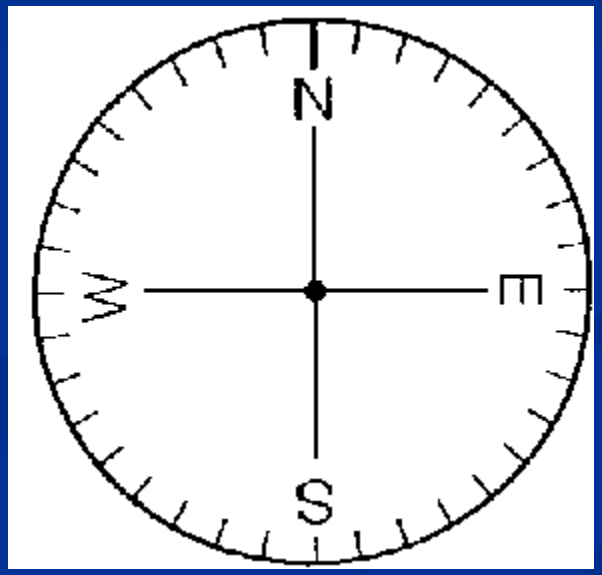

Demonstrator solar pentru emisfera sudică

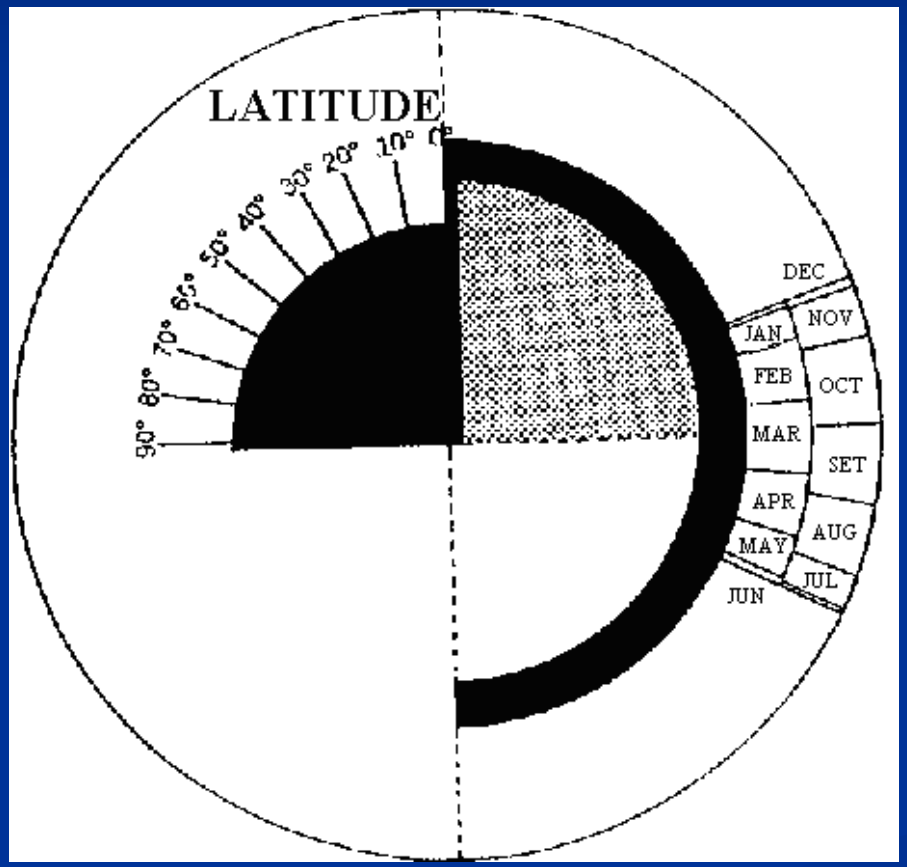

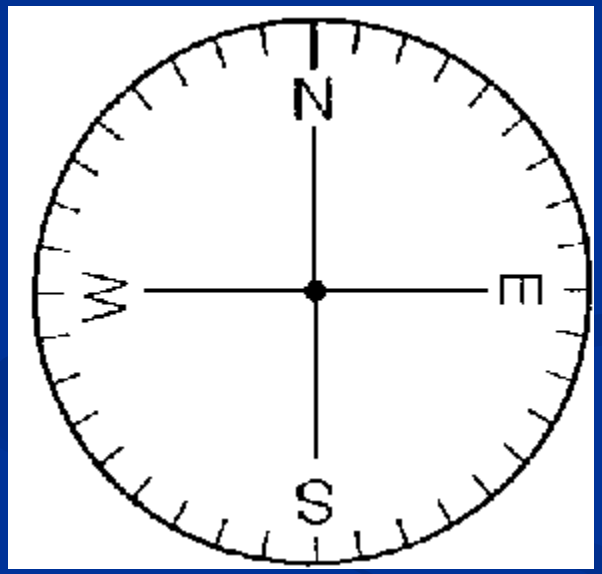

Traiectoriile Soarelui

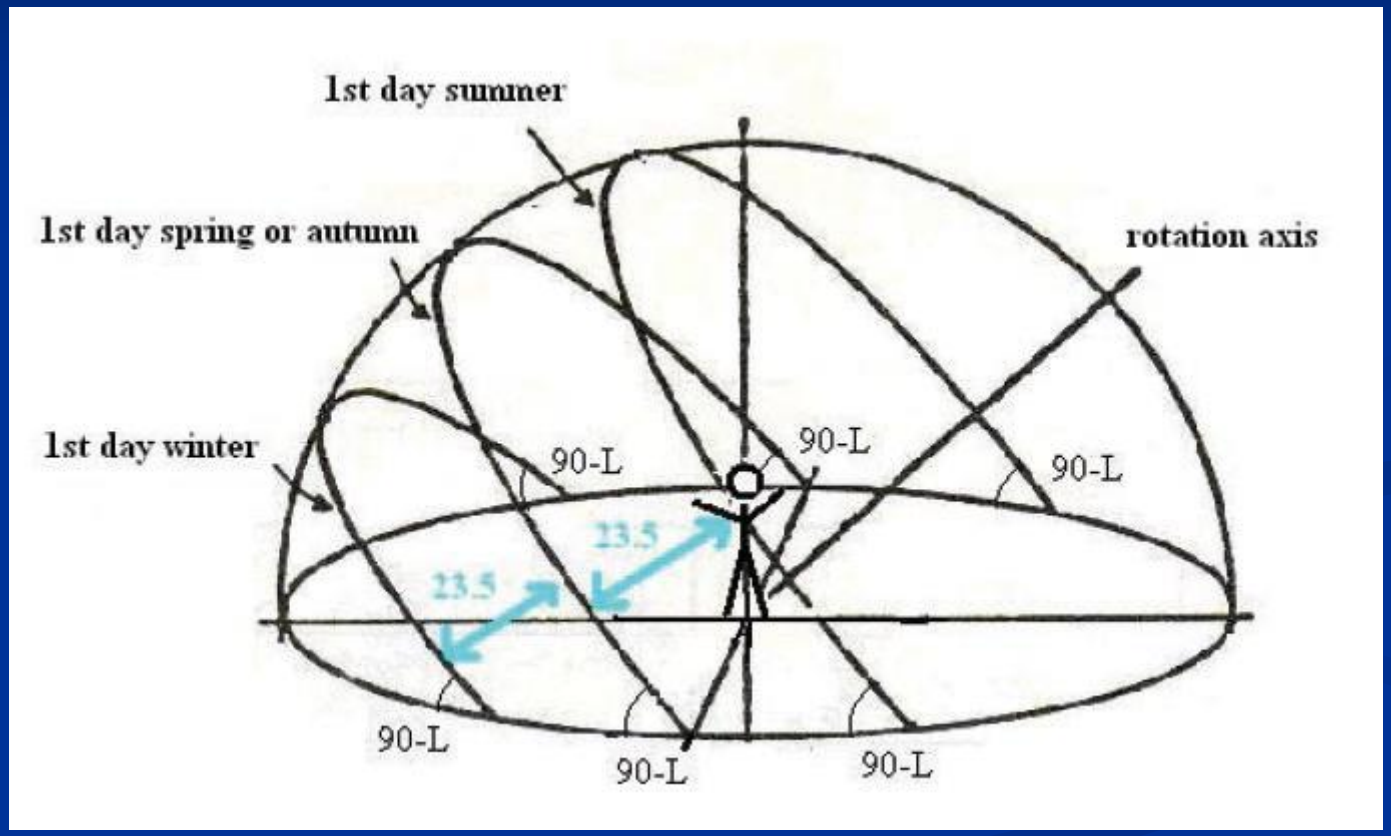

Traiectoria Soarelui

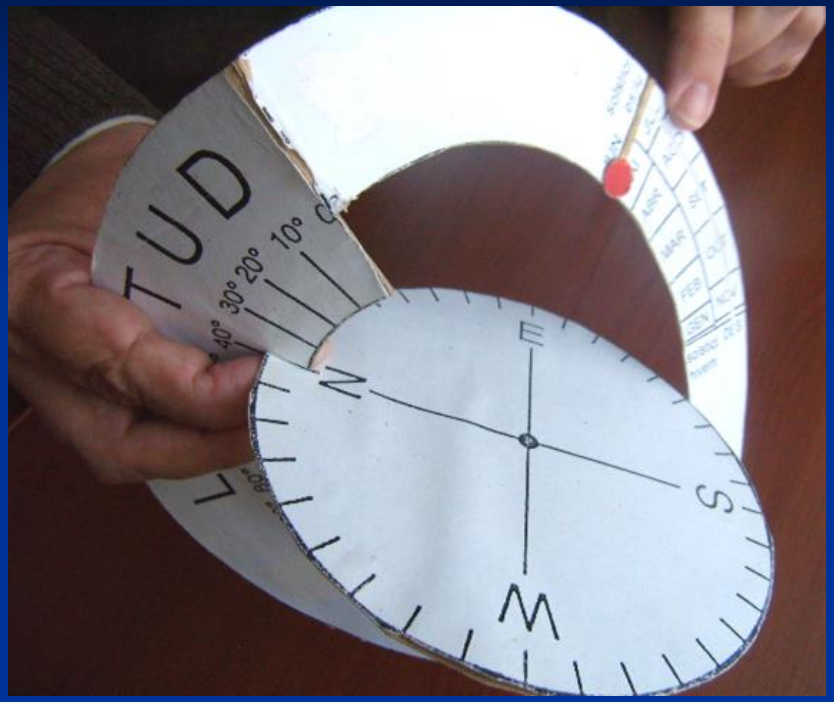

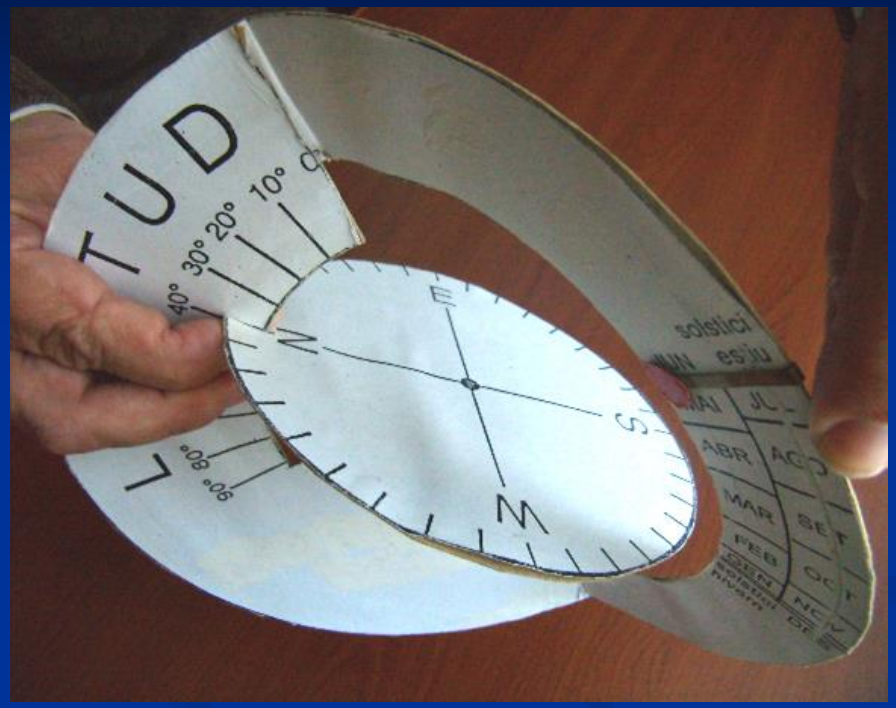

- Fixați "N" la latitudinea potrivită
- Plasați un semn pentru data aleasă
- Mutați "brațul“ datei pentru a evidenția traiectoria Soarelui pe parcursul zilei
- Notați pozițiile răsăritului și apusului

Panta traiectoriei Soarelui

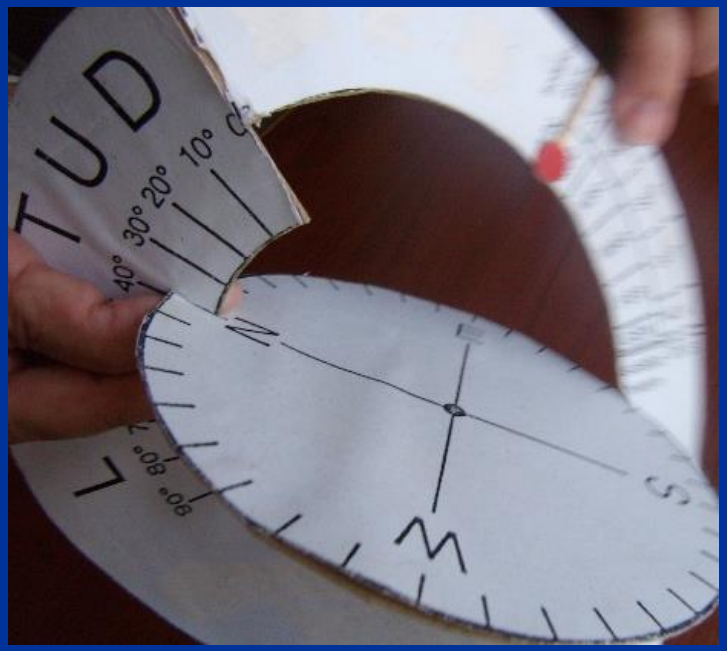

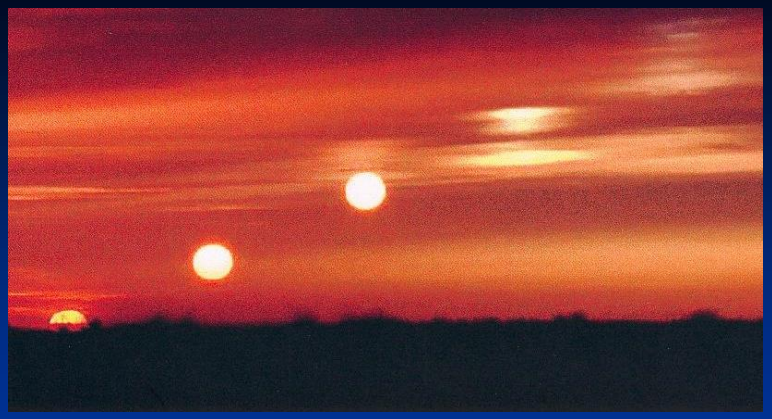

Lat. 70º
Letonia
Finlanda

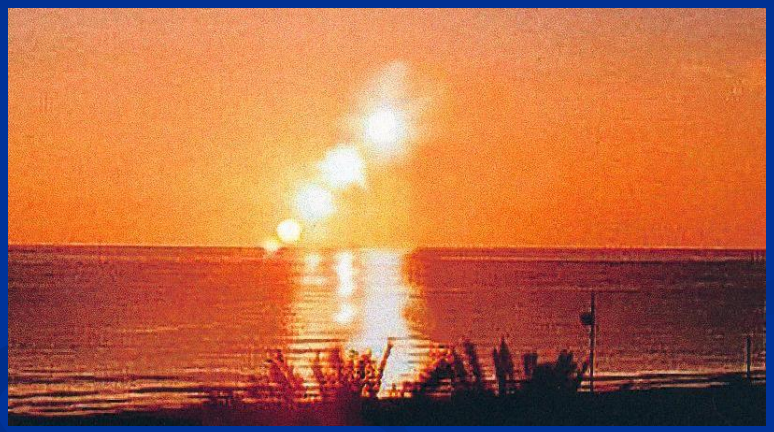

Lat. 40º
Gandía
Spania

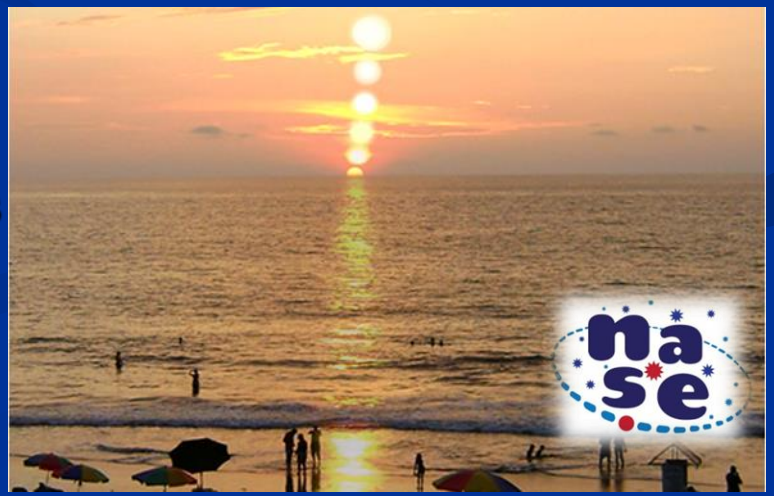

Lat. 5º
Ladrilleros
Columbia

Înălțimea traiectoriei Soarelui

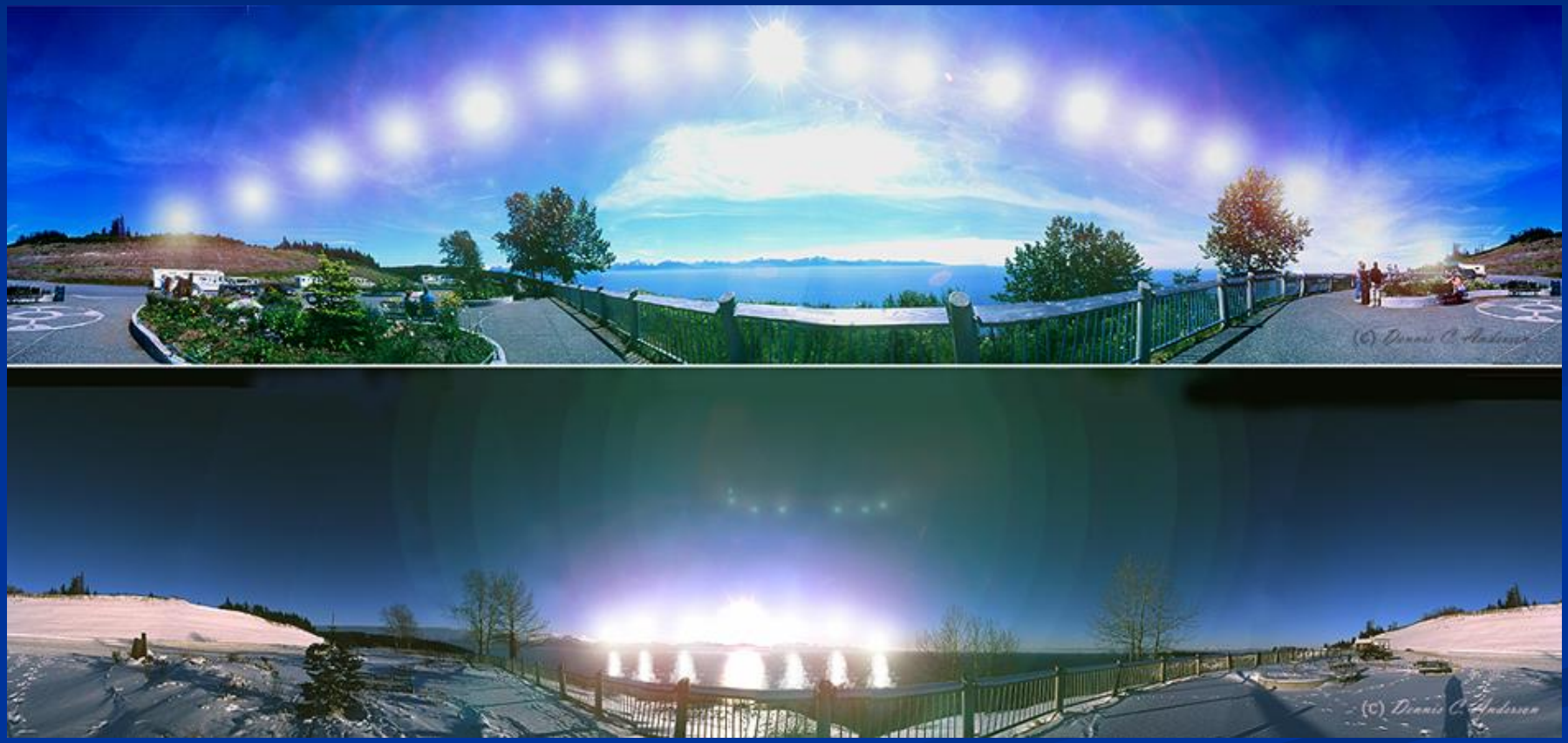

Vara și iarna în Norvegia

Răsărituri și apusuri de Soare în locuri diferite

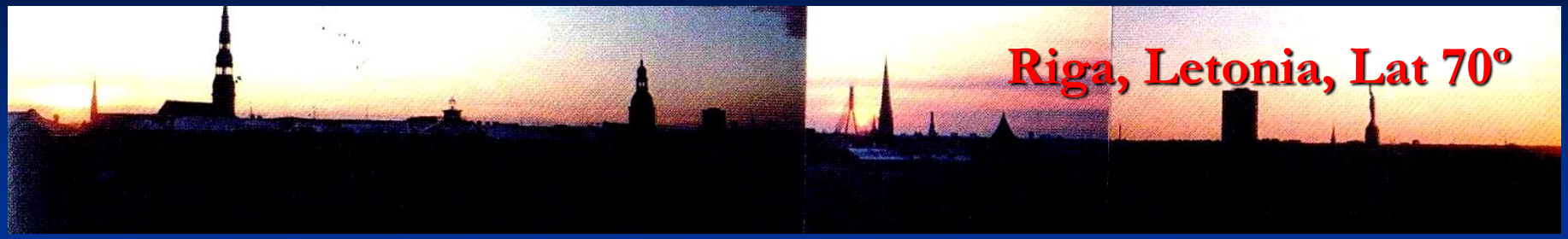

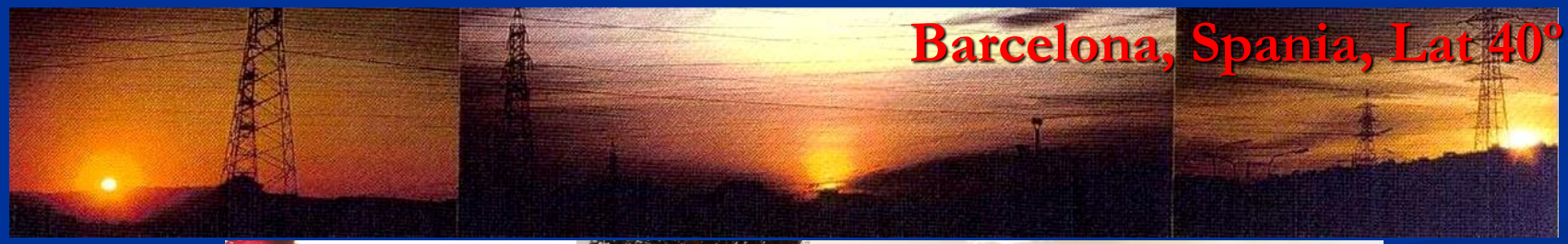

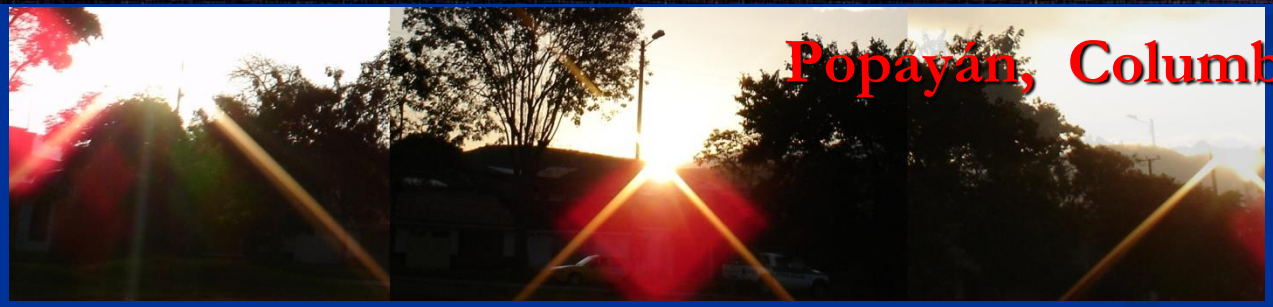

Iarna

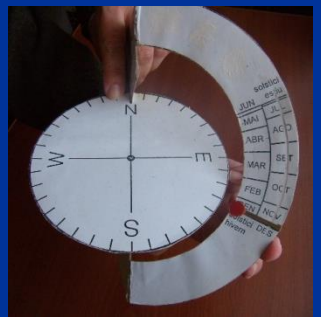

Primăvara
Toamna

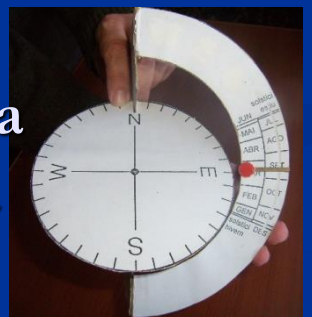

Vara

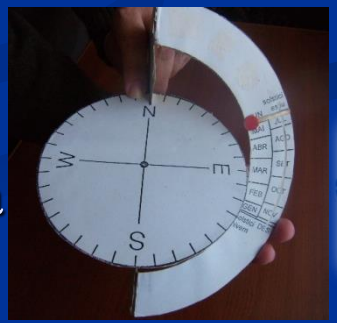

Răsărituri și apusuri de Soare în locuri diferite

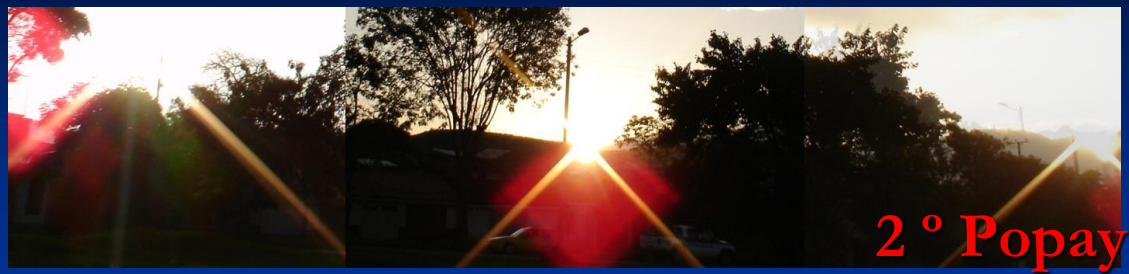

2 º Popayán, Colombia

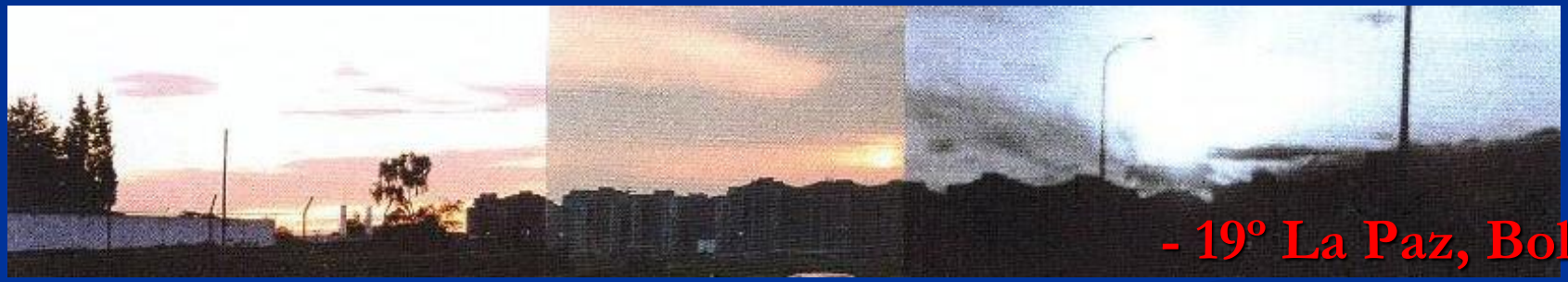

- 19º La Paz, Bolivia

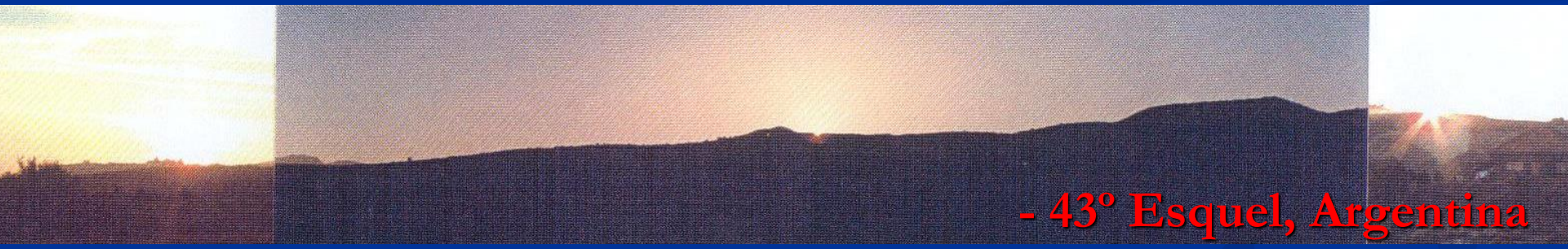

- 43º Esquel, Argentina

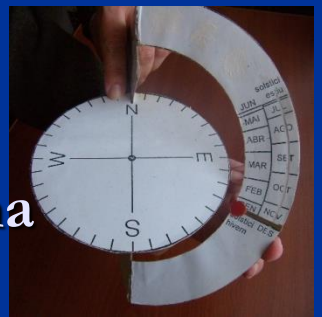

Iarna

Primăvar
a Toamna

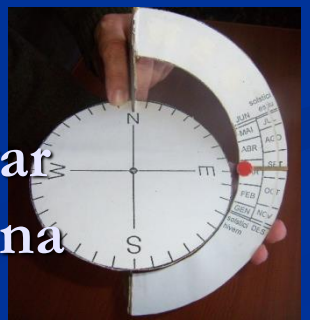

Vara

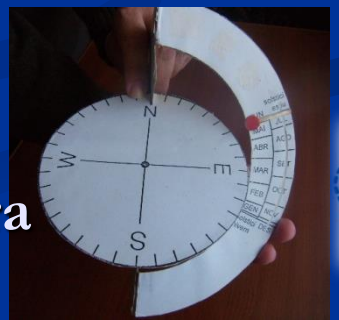

Vara și iarna la poli

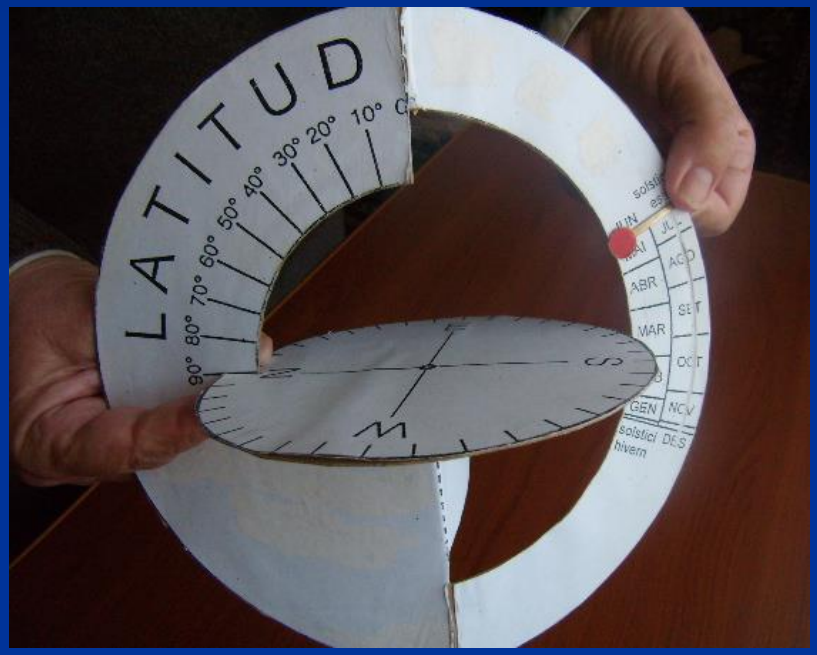

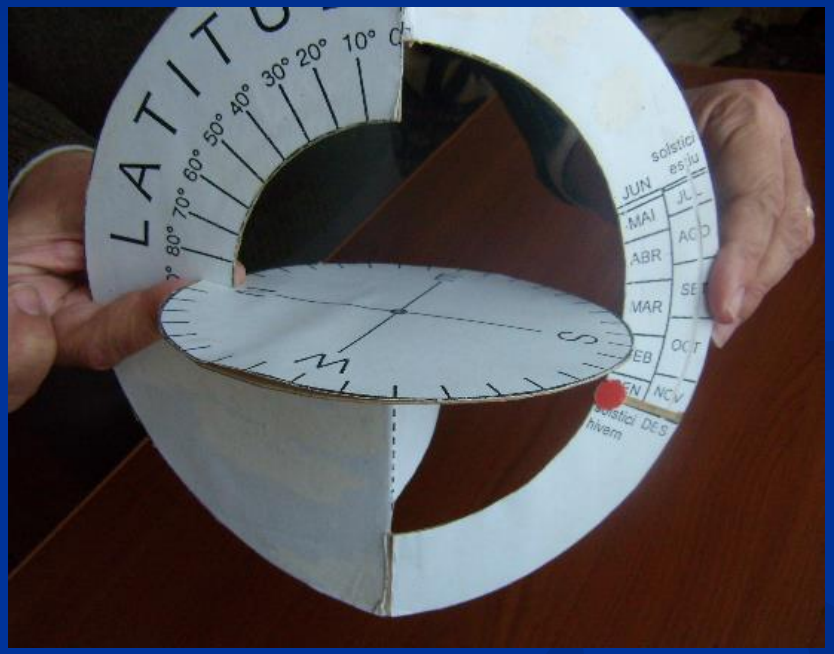

La poli, Soarele este deasupra orizontului pentru o jumătate de an și sub orizont pentru cealaltă jumătate de an.

Soarele de la miezul nopții

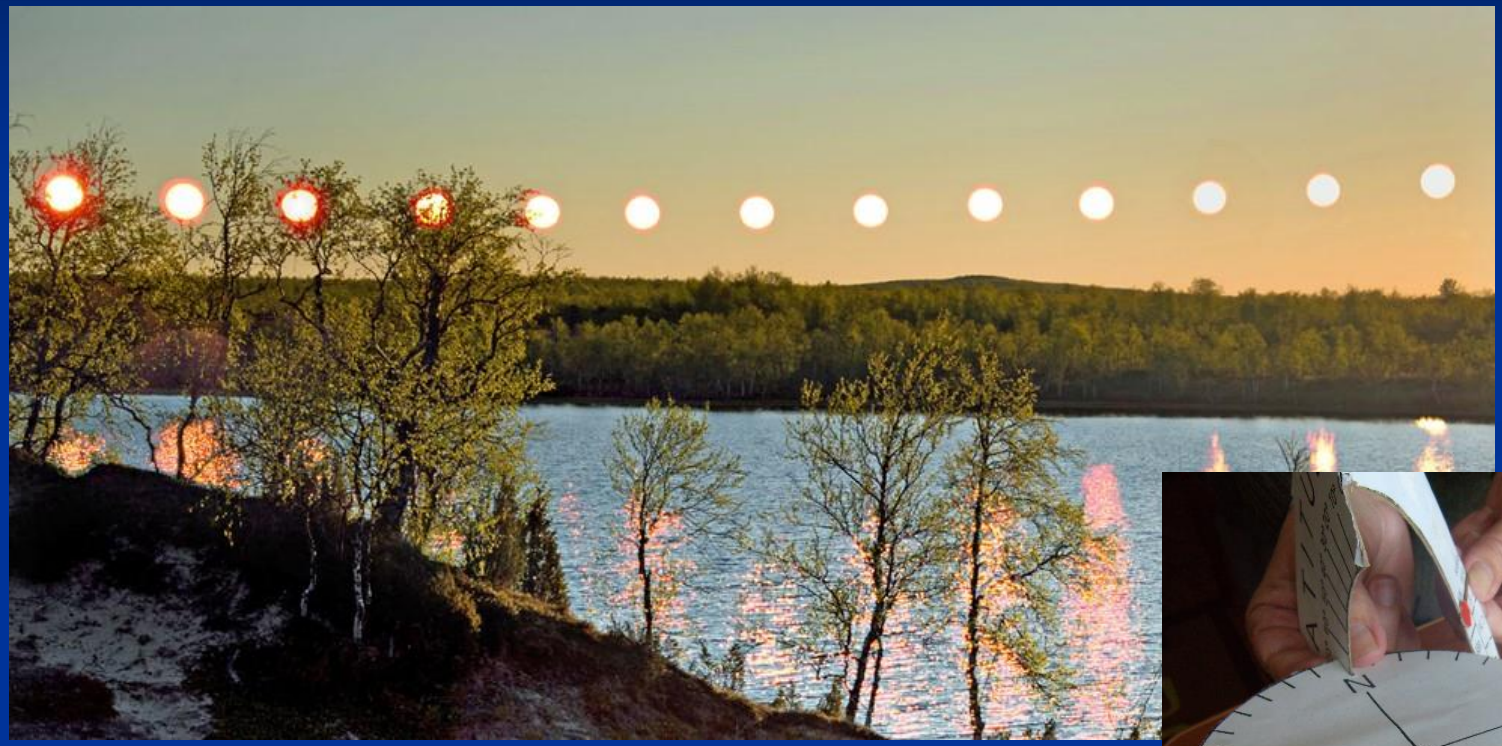

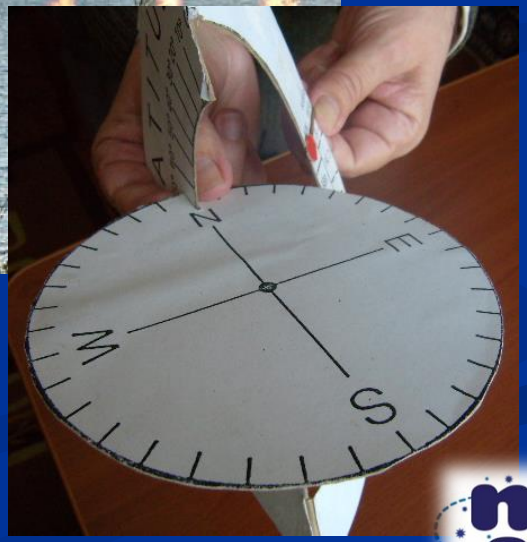

Soarele coboară până când trece meridianul și apoi începe să urce mai degrabă decât să stea sub orizont.

“Anotimpurile la ecuator”

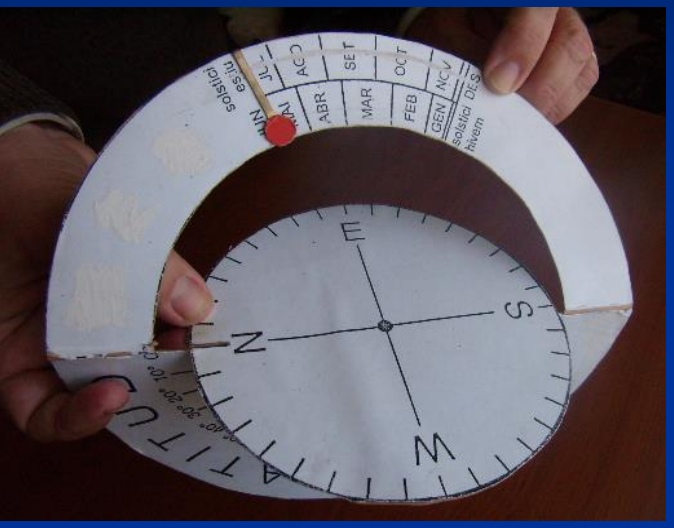

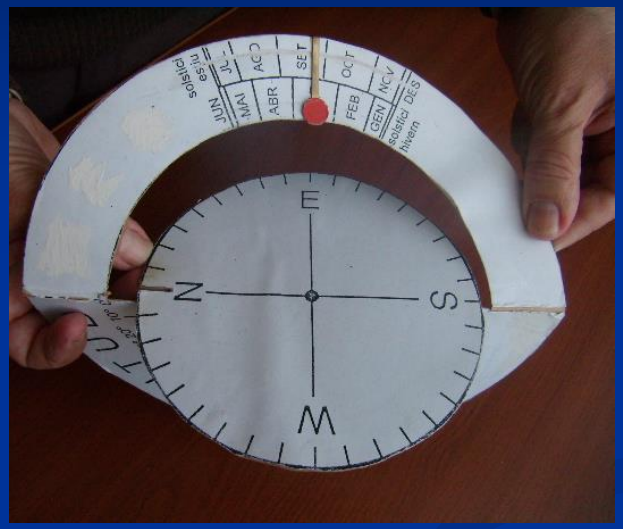

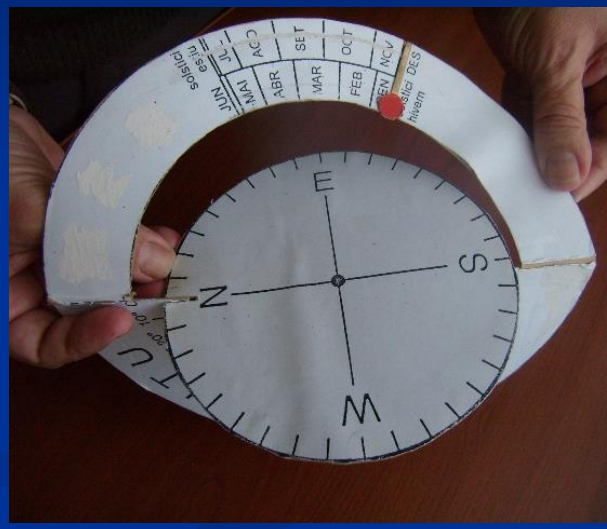

Traiectoria solară este întotdeauna aproape perpendiculară față de orizont și lungimea ei este aproape aceeaşi pe tot parcursul anului.

Soarele la zenit

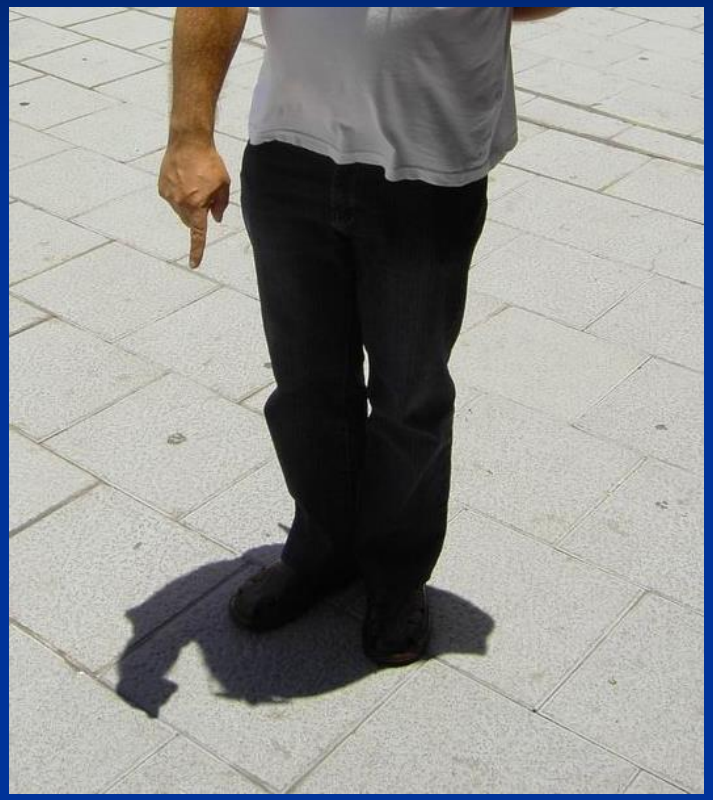

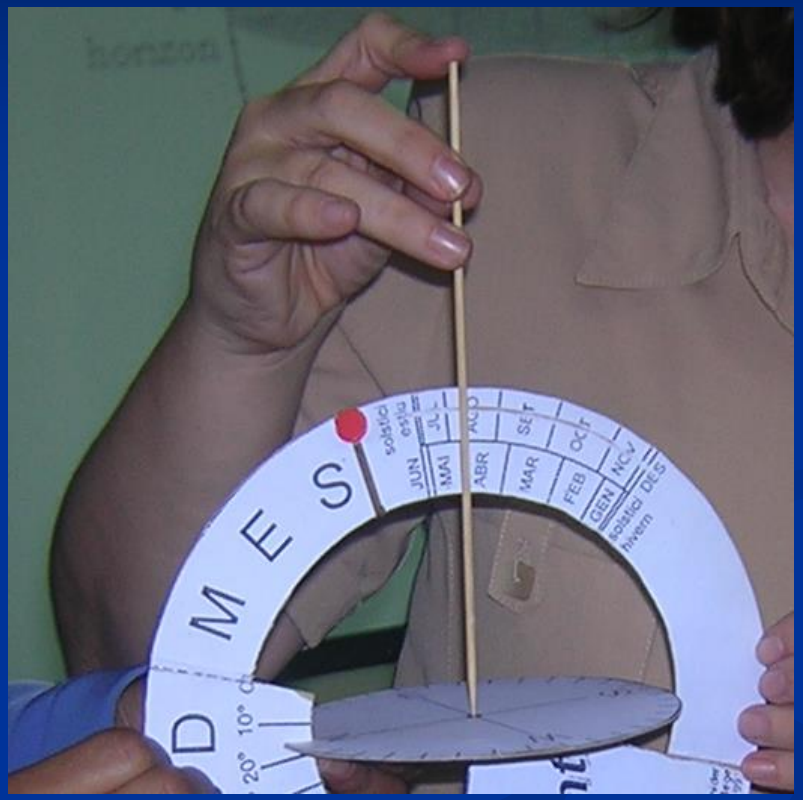

La amiază, umbra este pe picioarele tale.

Activitatea 3: Demonstratorul Pământului paralel

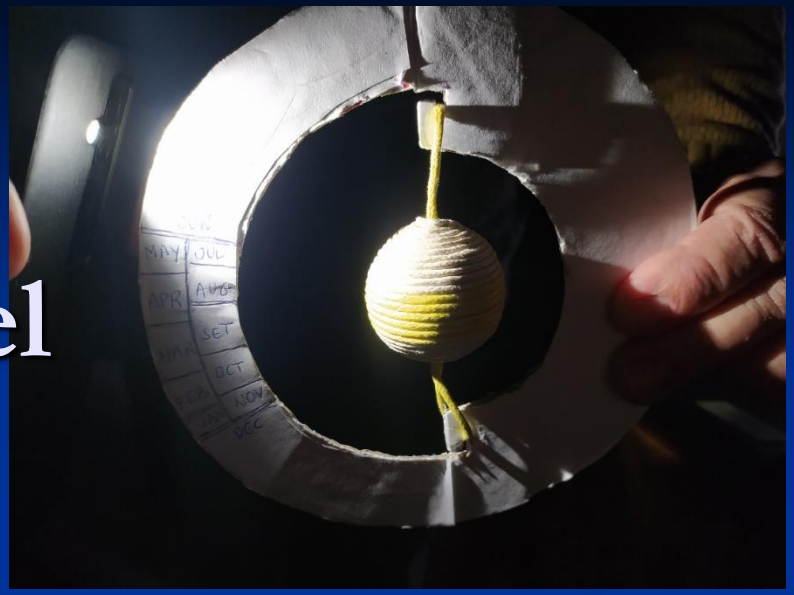

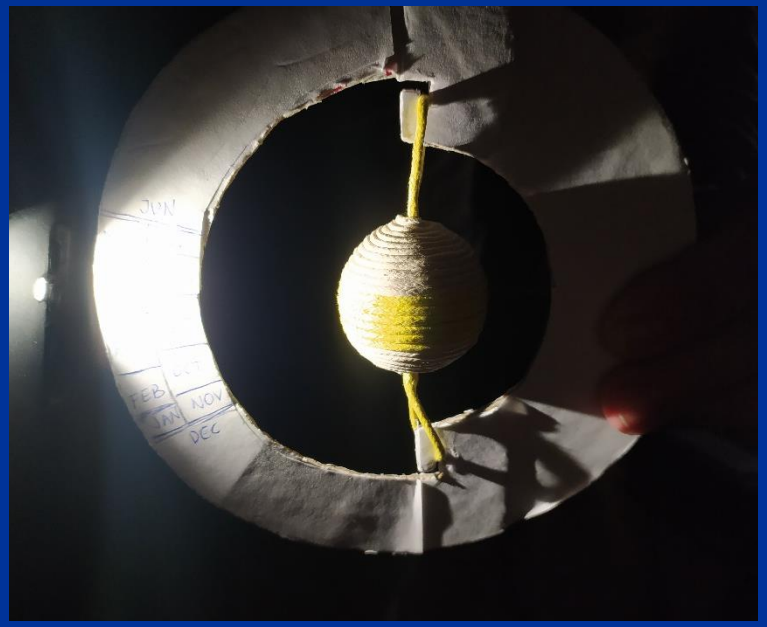

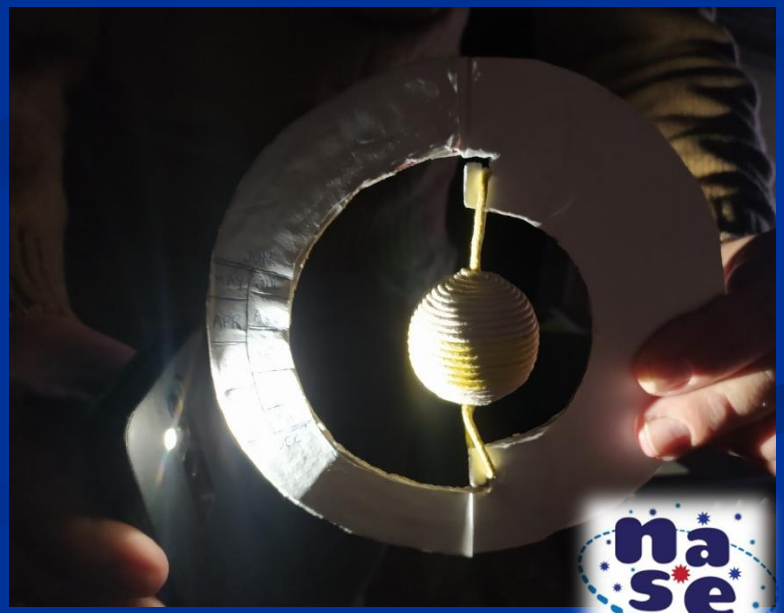

Activitatea 3: Demonstratorul Pământului paralel

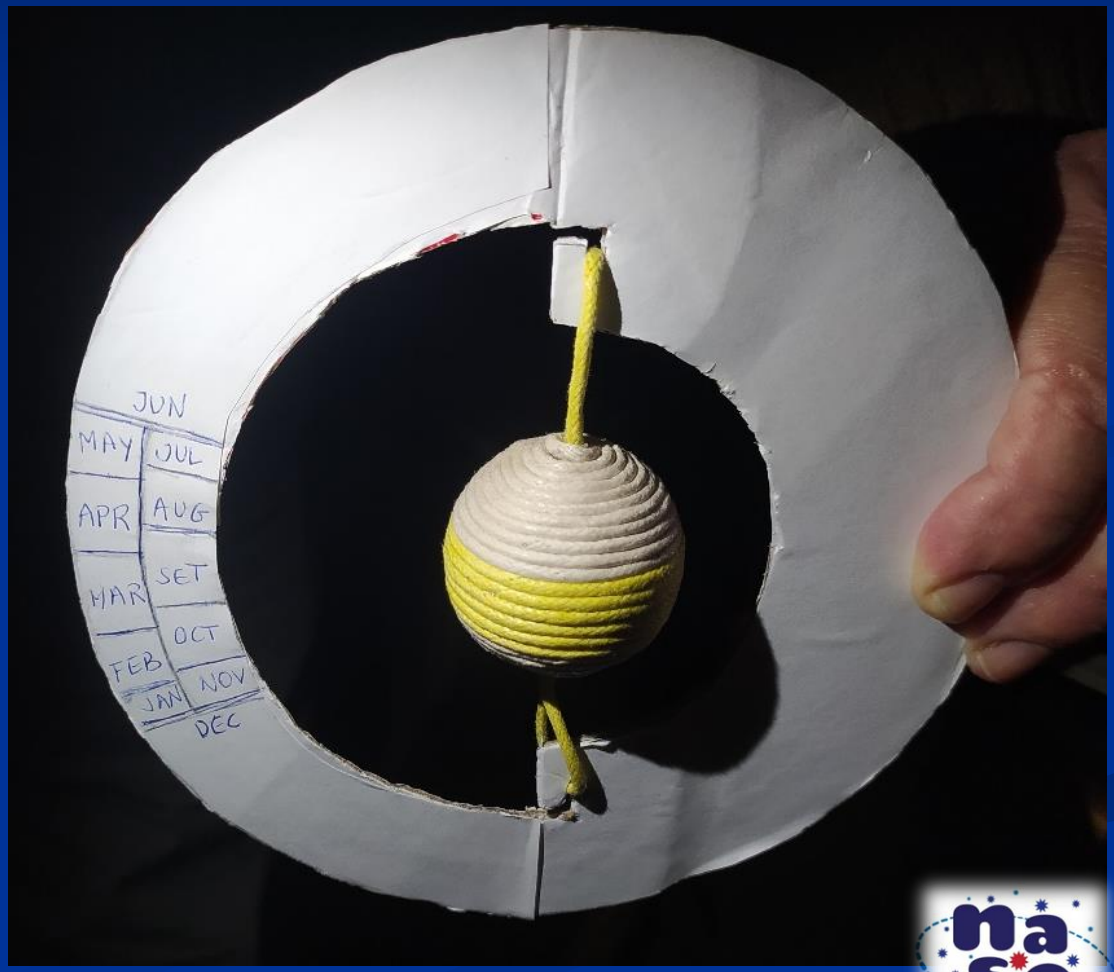

- Să explice poziția Soarelui atunci când se utilizează Pământul paralel

Activitatea 4: Demonstrator lunar

- De ce Luna pare că zâmbește în unele locuri?

De ce - da sau nu…

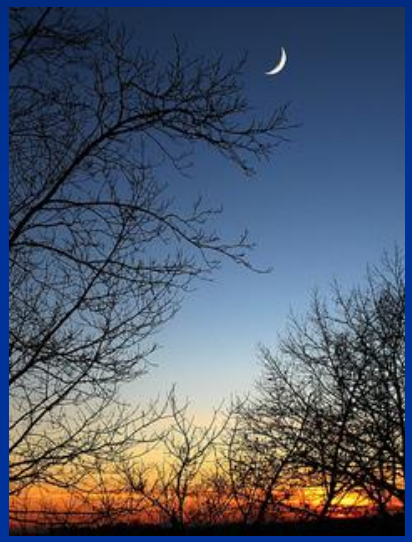

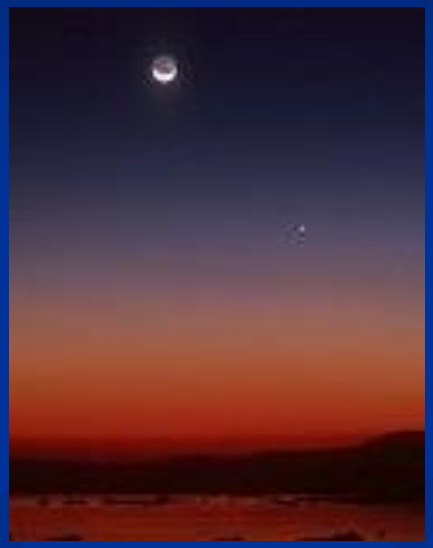

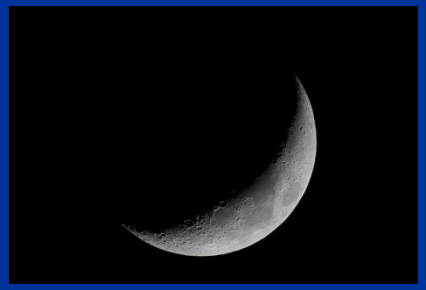

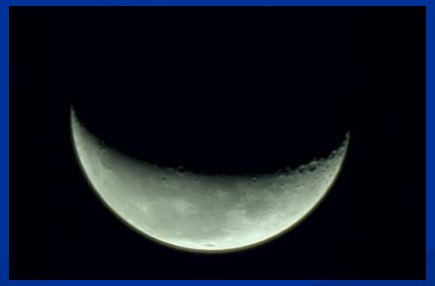

Activitatea 4: Demonstrator Lunar

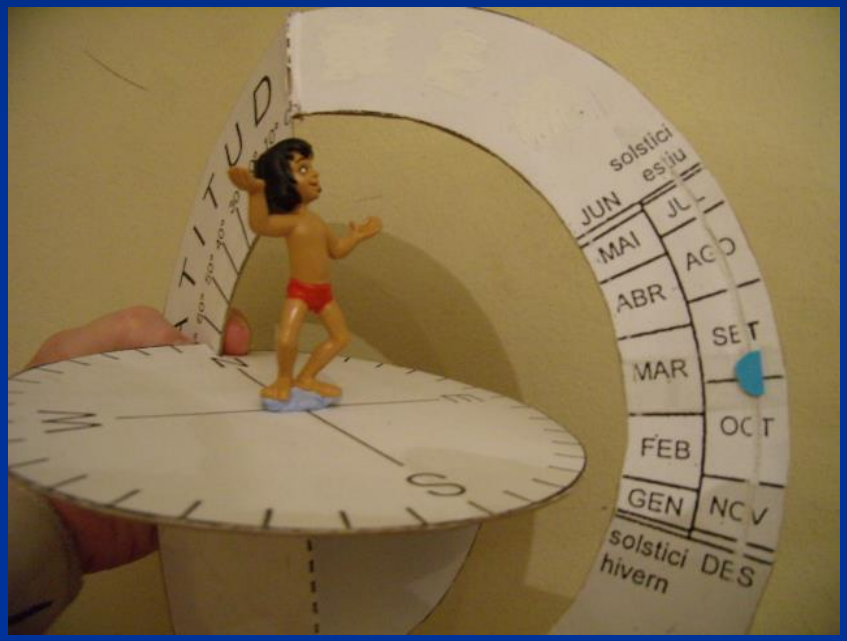

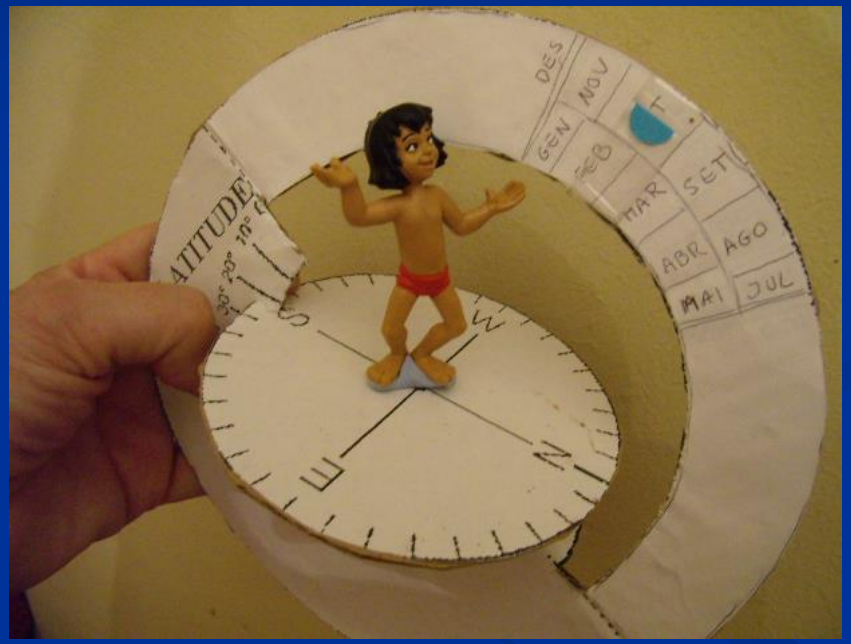

Demonstratori XXL

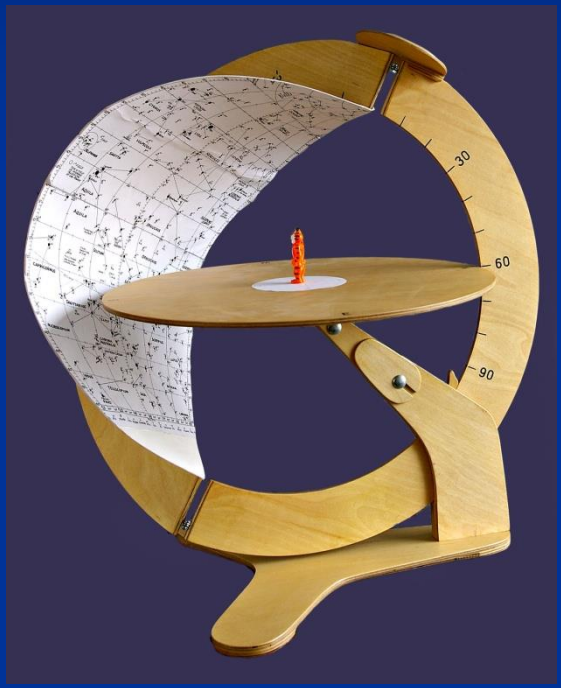

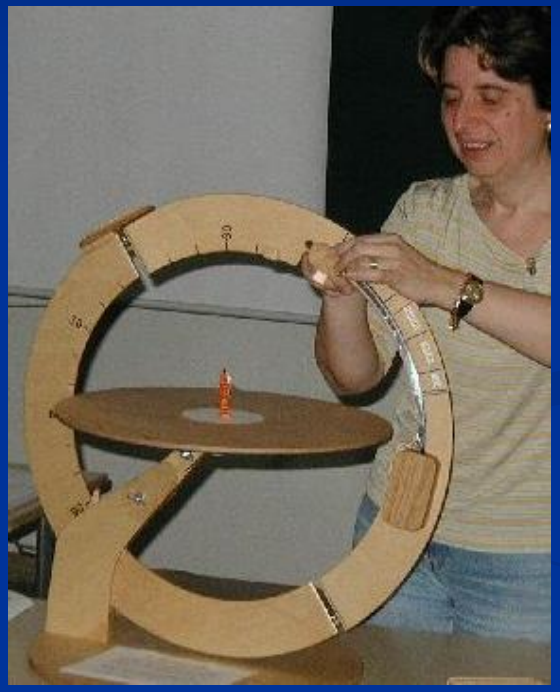

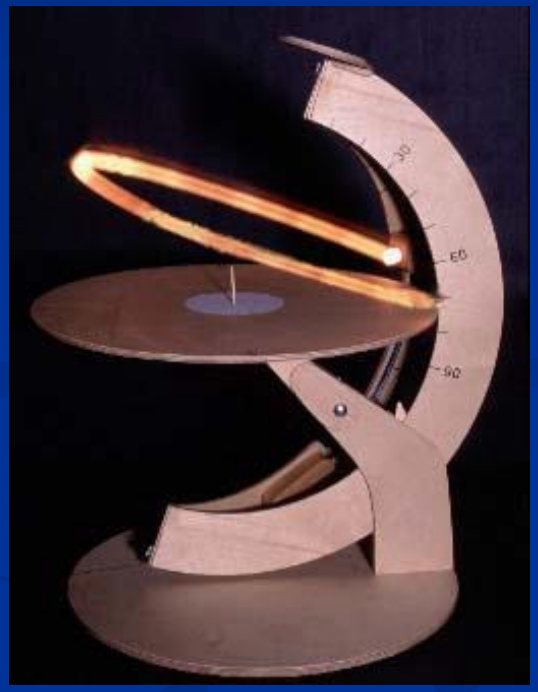

Vă mulțumesc foarte mult pentru atenție!