Звезден, Слънчев и Лунен демонстратори

Rosa M. Ros, Francis Berthomieu

International Astronomical Union
Technical University of Catalonia, Spain
CLEA, France

Цели

- Разберете видимите движения на звездите, гледани от различни географски ширини
- Разберете видимите движения на Слънцето, гледани от различни географски ширини
- Разберете движението и формите на Луната, както се вижда от различни географски ширини

Дейност 1: Звезден демонстратор за показване:

- Пътеките на звездите в небето
- Околополюсни звезди, звезди, които изгряват и залязват, и звезди, които не изгряват или залязват
- Пътувайте навсякъде, ако знаете географската ширина (Можете да създадете симулатор за всяко местоположение)

Околополюсни / звезди, които изгряват и залязват / звезди, които не изгряват или залязват

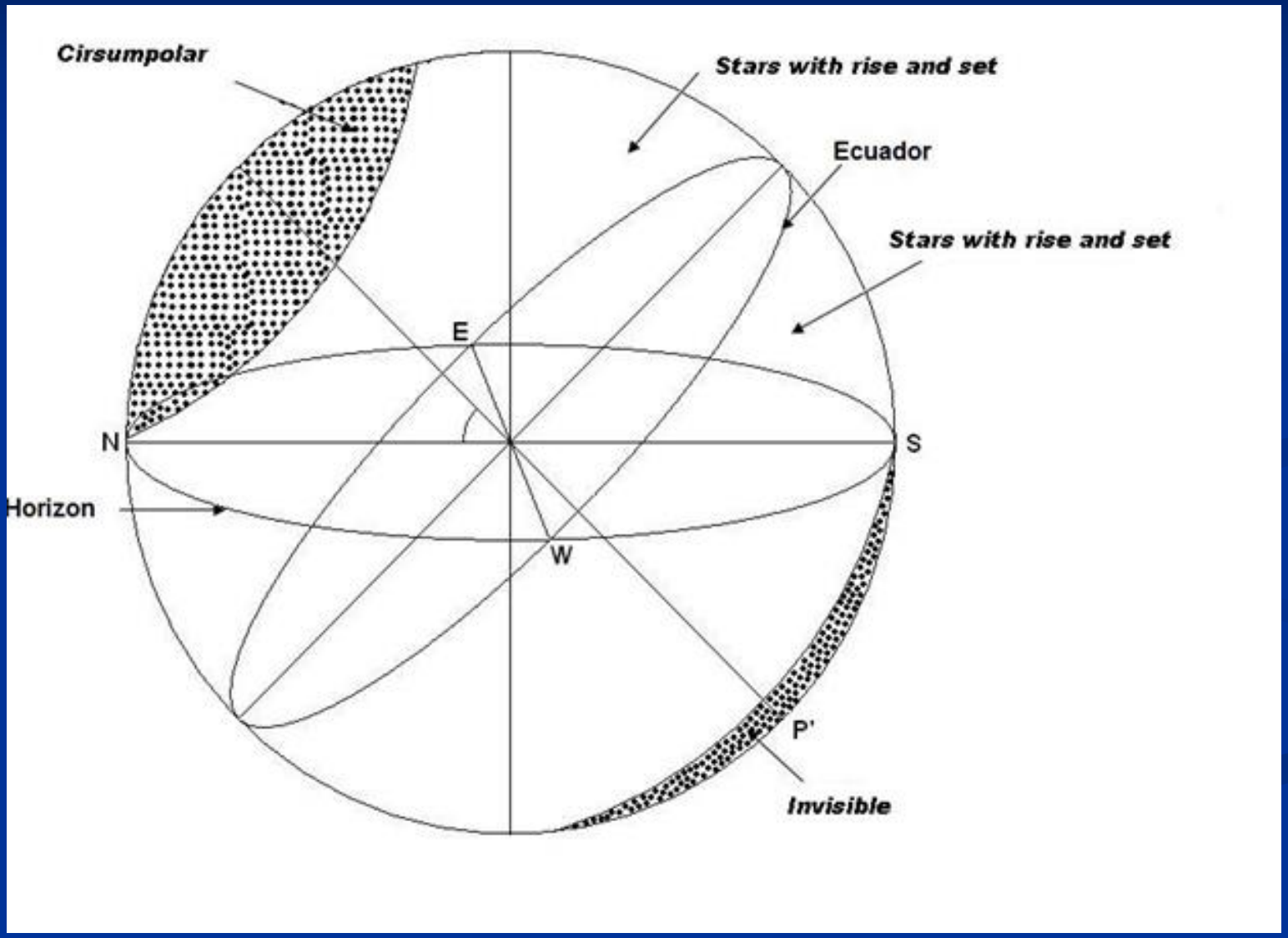

Звезден демонстратор

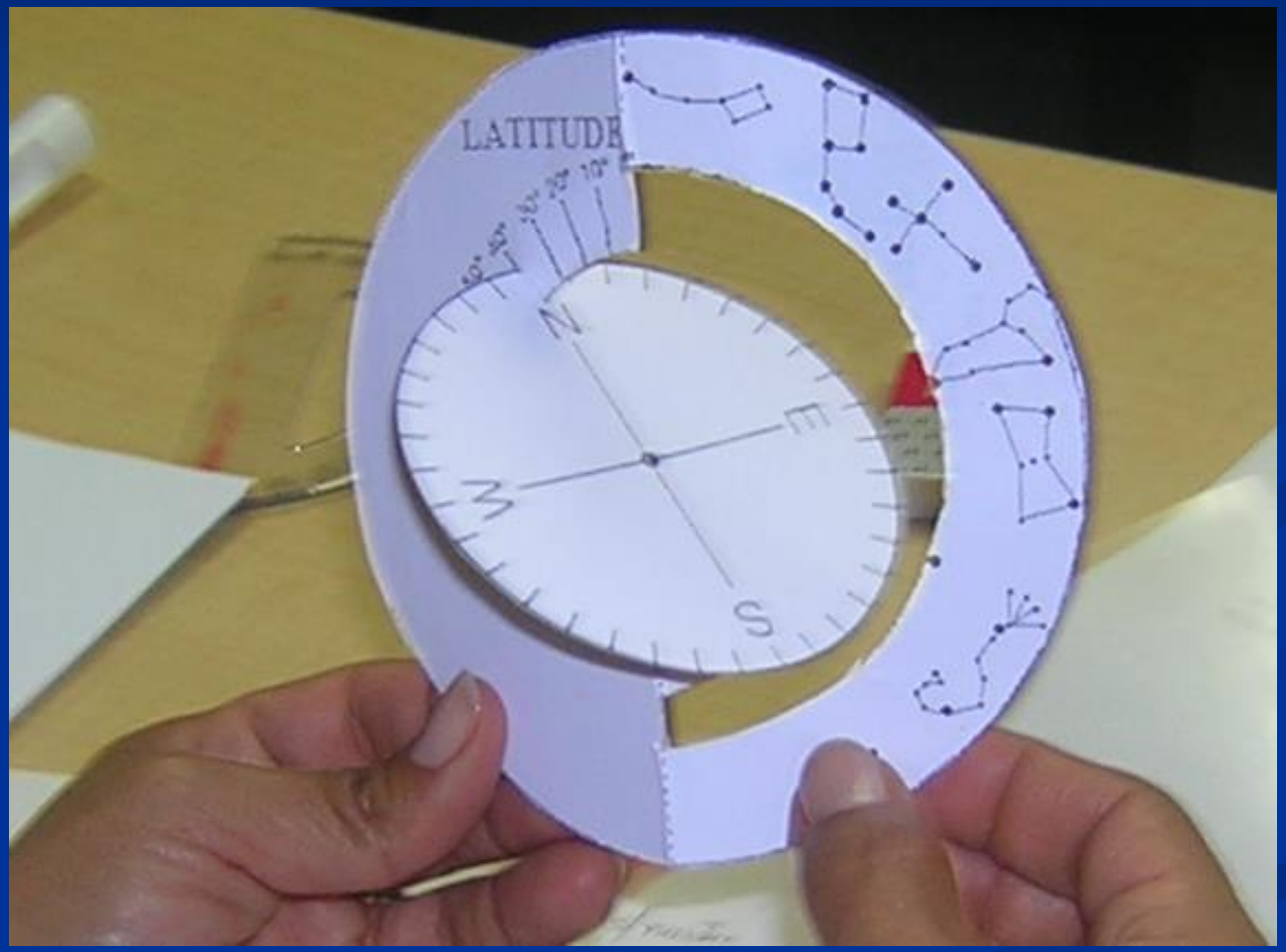

Звезден демонстратор за Северното полукълбо

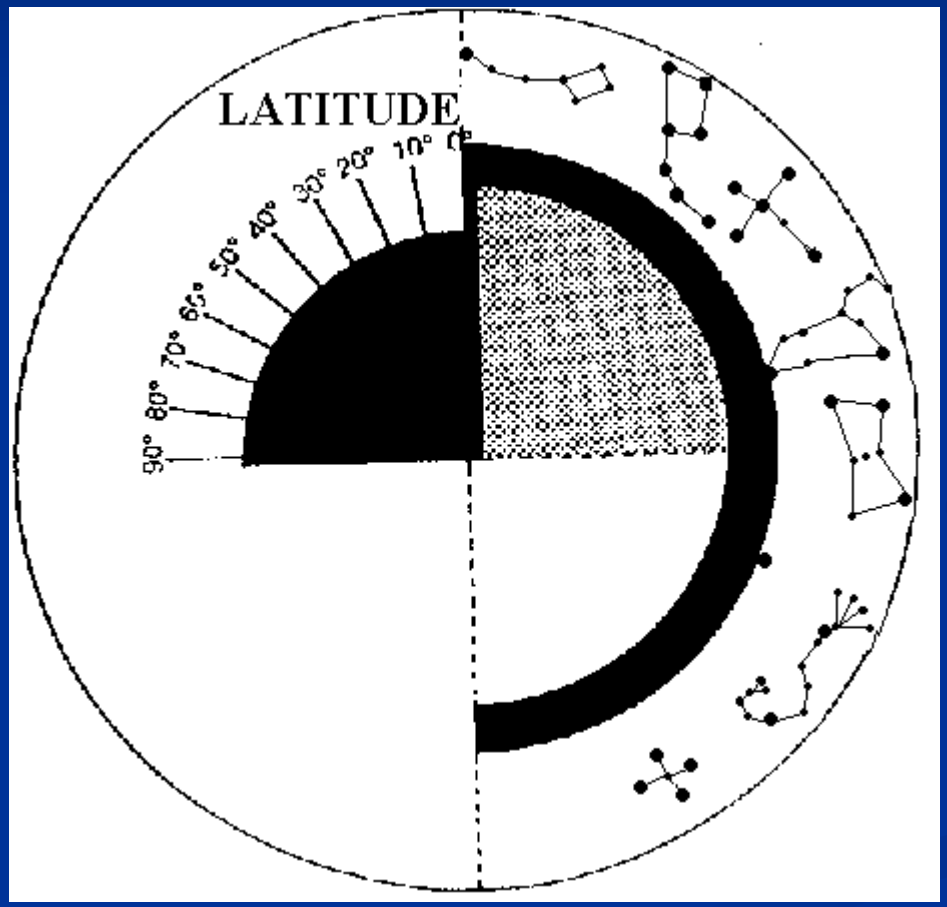

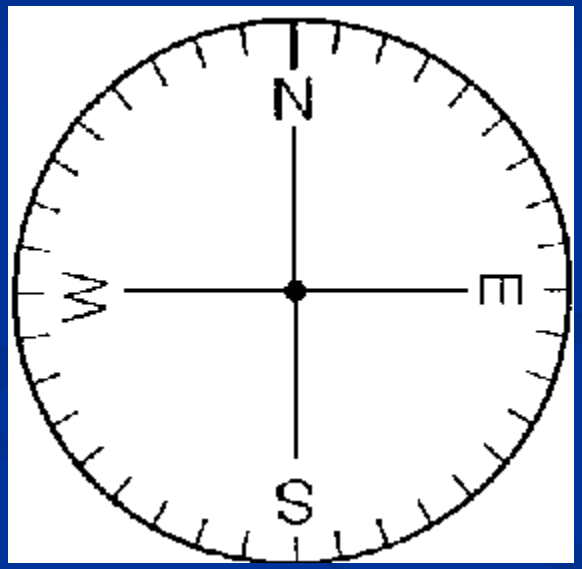

Звезден демонстратор за Южното полукълбо

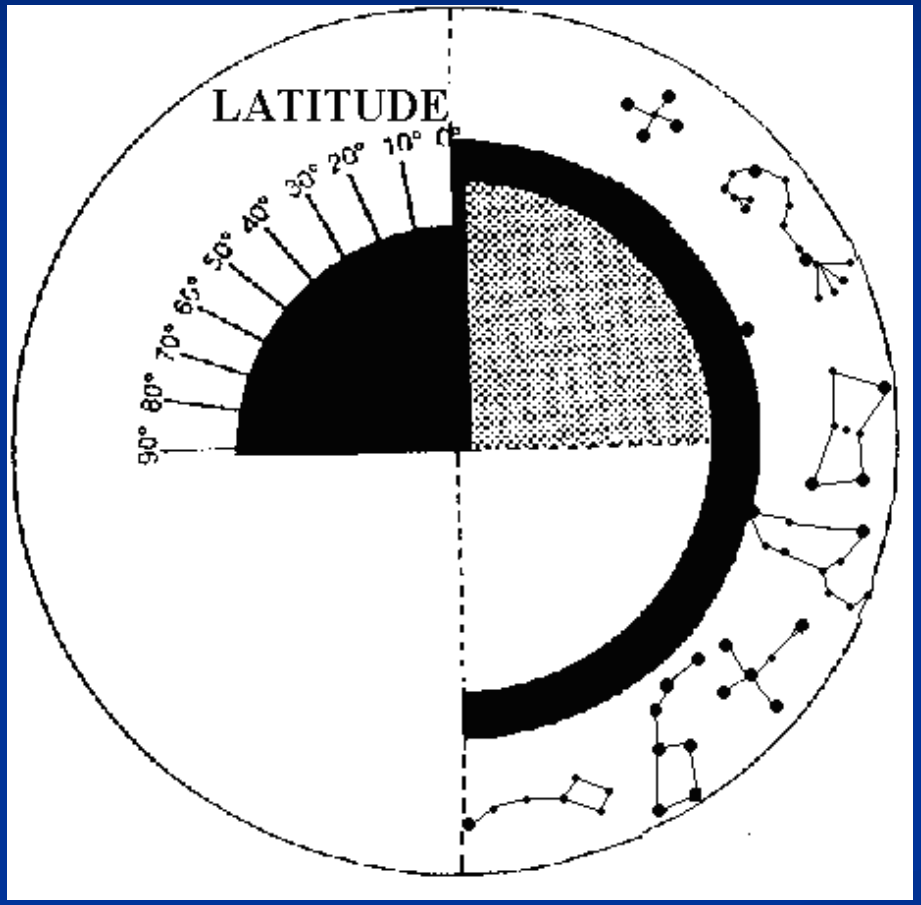

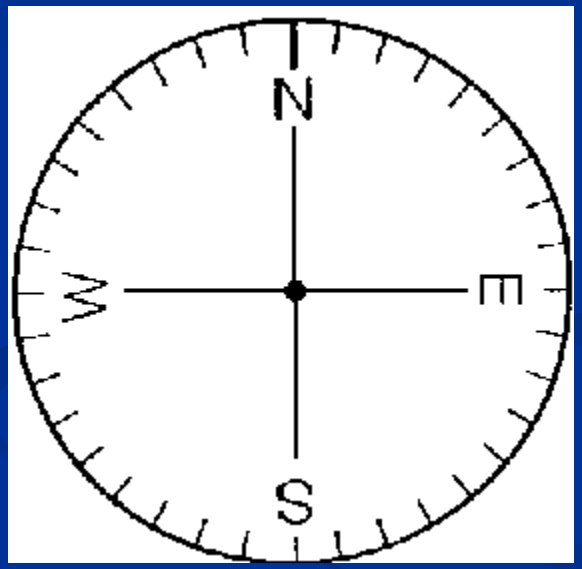

Бланка звезден демонстратор

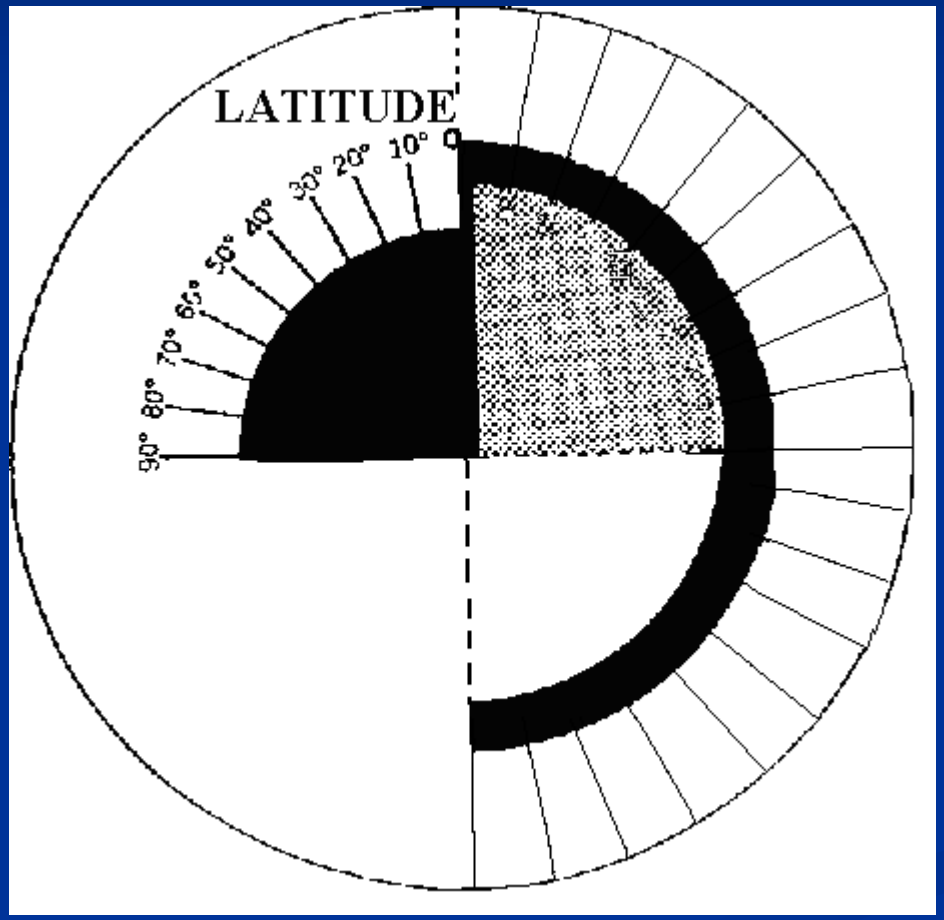

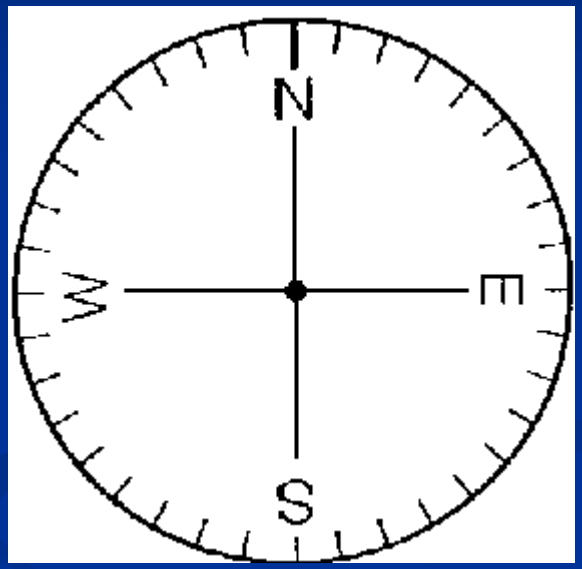

(добавете желаните съзвездия)

- Пролет
- Лято
- Есен
- Зима
- или всеки месец

Изводи

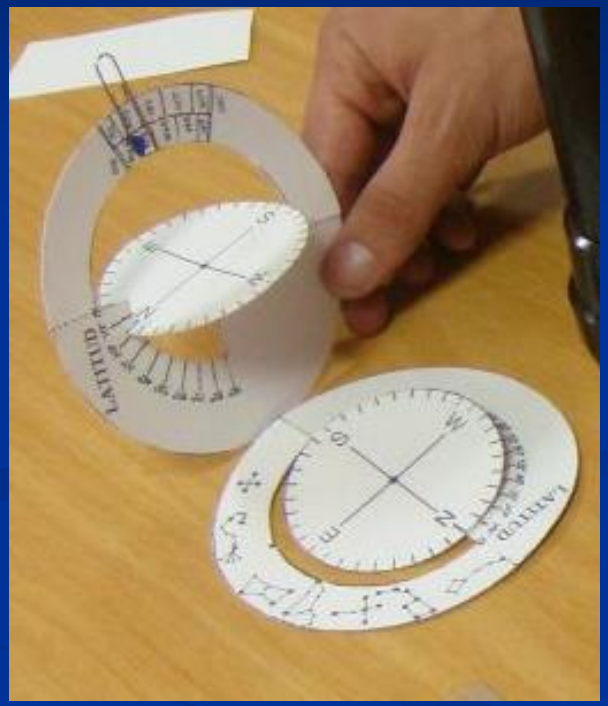

- Обясненията, дадени за конструирането, зависят от вашето местоположение:Северно то полукълбо
- *Южно полукълбо*

Инструкции за конструиране - Стъпка 1

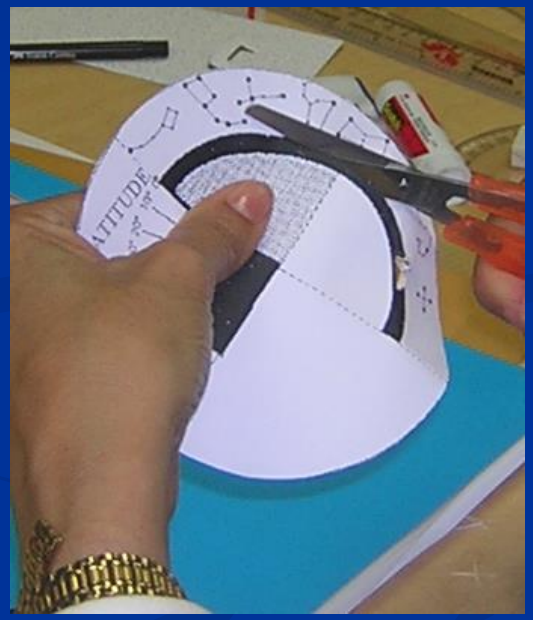

- Направете фотокопие върху твърда хартия или картон. Изрежете и двете части (голямото и малкото) по непрекъснатите линии
- Премахнете черните зони. Сгънете основната част по правата пунктирана линия

Инструкции за конструиране - Стъпка 2

- Изрежете малък прорез над „N“ (северното полукълбо) в хоризонталния диск *или „S“ (южното полукълбо) в хоризонталния диск*
- Залепете североизточния квадрант (северното полукълбо) на хоризонталния диск върху сивия квадрант на основната част. Точката „W“ трябва да съвпада с географска ширина 90º *или югозападния квадрант (южното полукълбо) на хоризонталния диск върху сивия квадрант на основното парче. Точката „E“ трябва да съвпада с географска ширина 90º.*

Опитайте се да бъдете внимателни при тази операция, защото точността на модела зависи от правилното подравняване на двете части.

Инструкции за конструиране - Стъпка 3

- Поставете разреза „N“ (Северно полукълбо) в квадранта над градусите на географска ширина *или разрезът „S“ (южно полукълбо) в квадранта над градусите на географска ширина*
- Дръжте хоризонталния диск перпендикулярно на диска за градусни ширини
- Започнете да използвате, като го настроите за всяка желана географска ширина...

Наклоните на звездните пътища

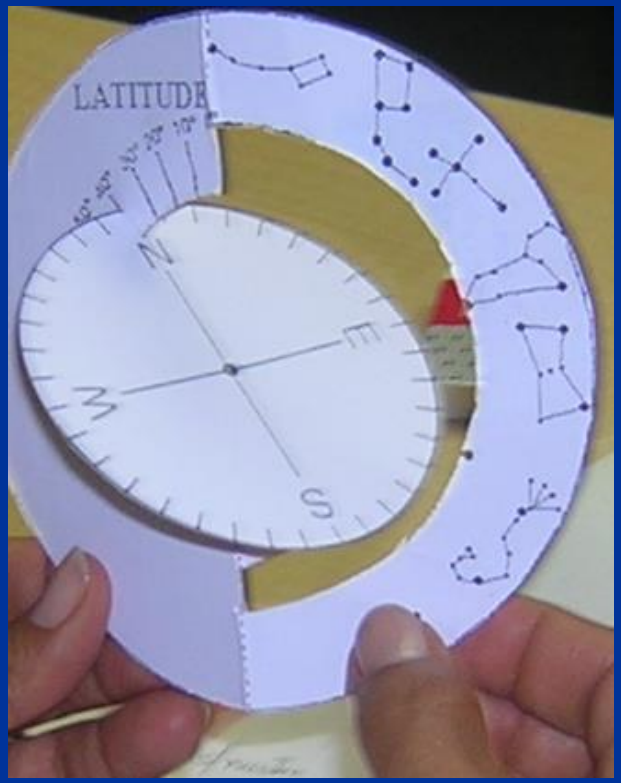

Lat 70º
Enontekiö
Finland

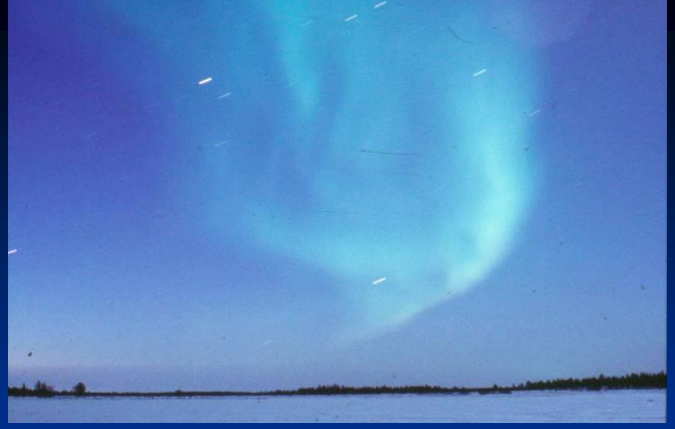

Lat 41º
Montseny
Spain

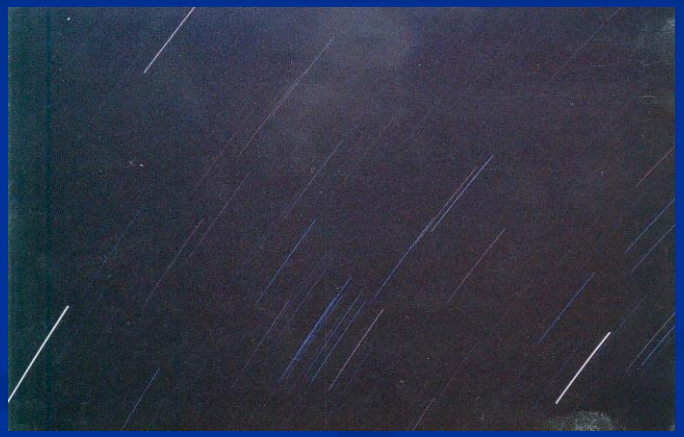

Lat 23º
Matehuala
Mexico

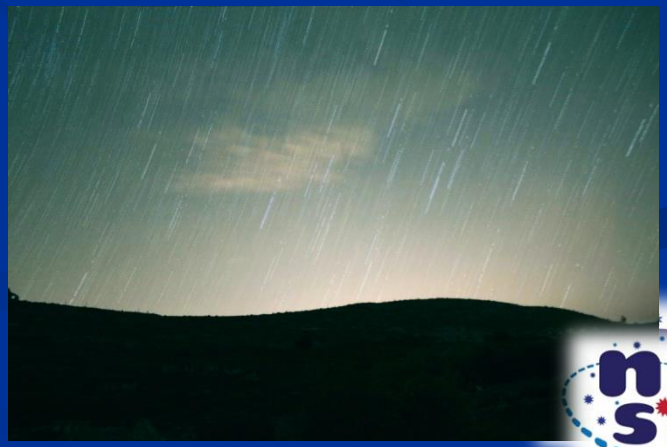

Къде е изгрева ?

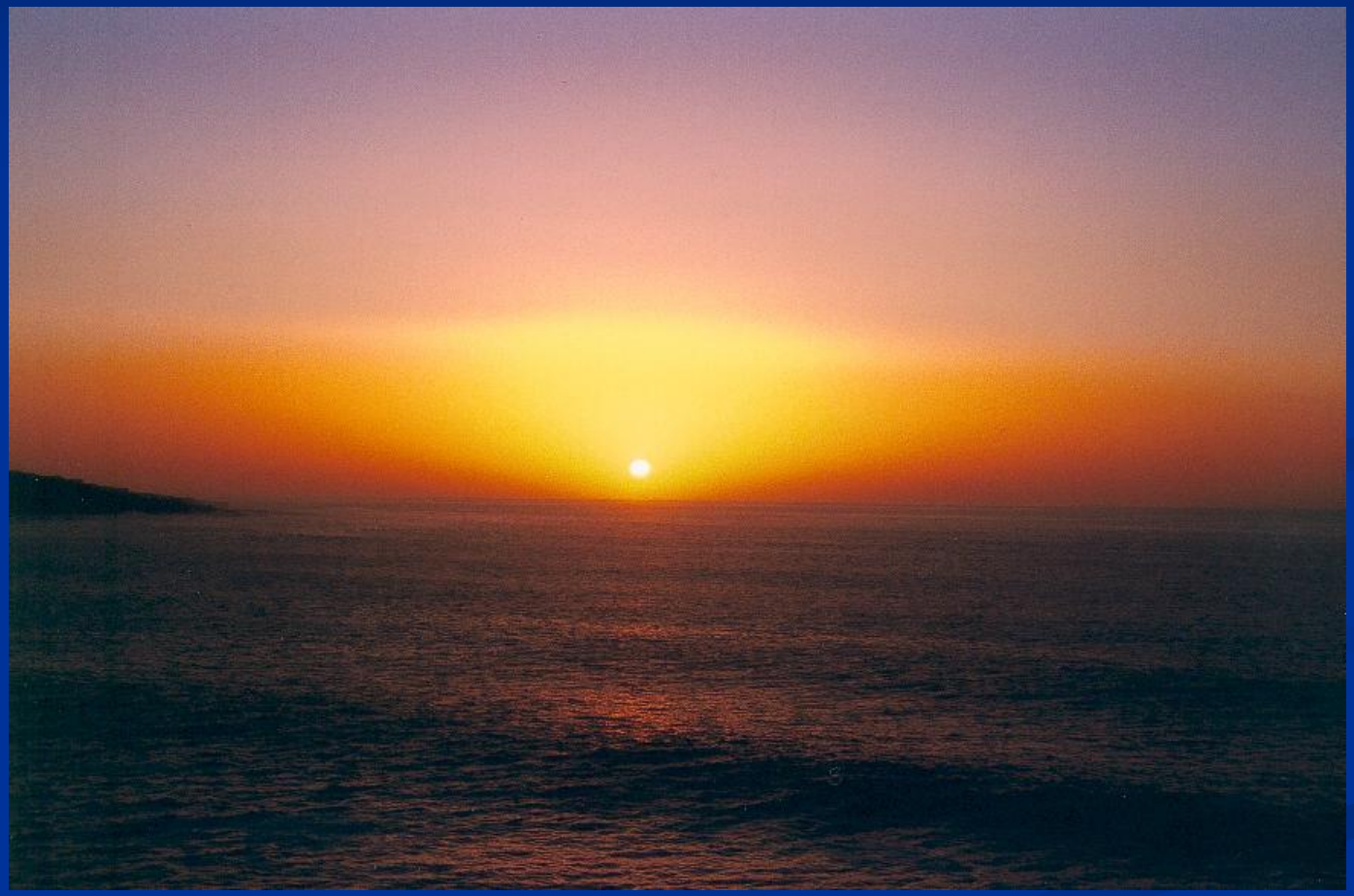

Правилна ли е тази снимка?

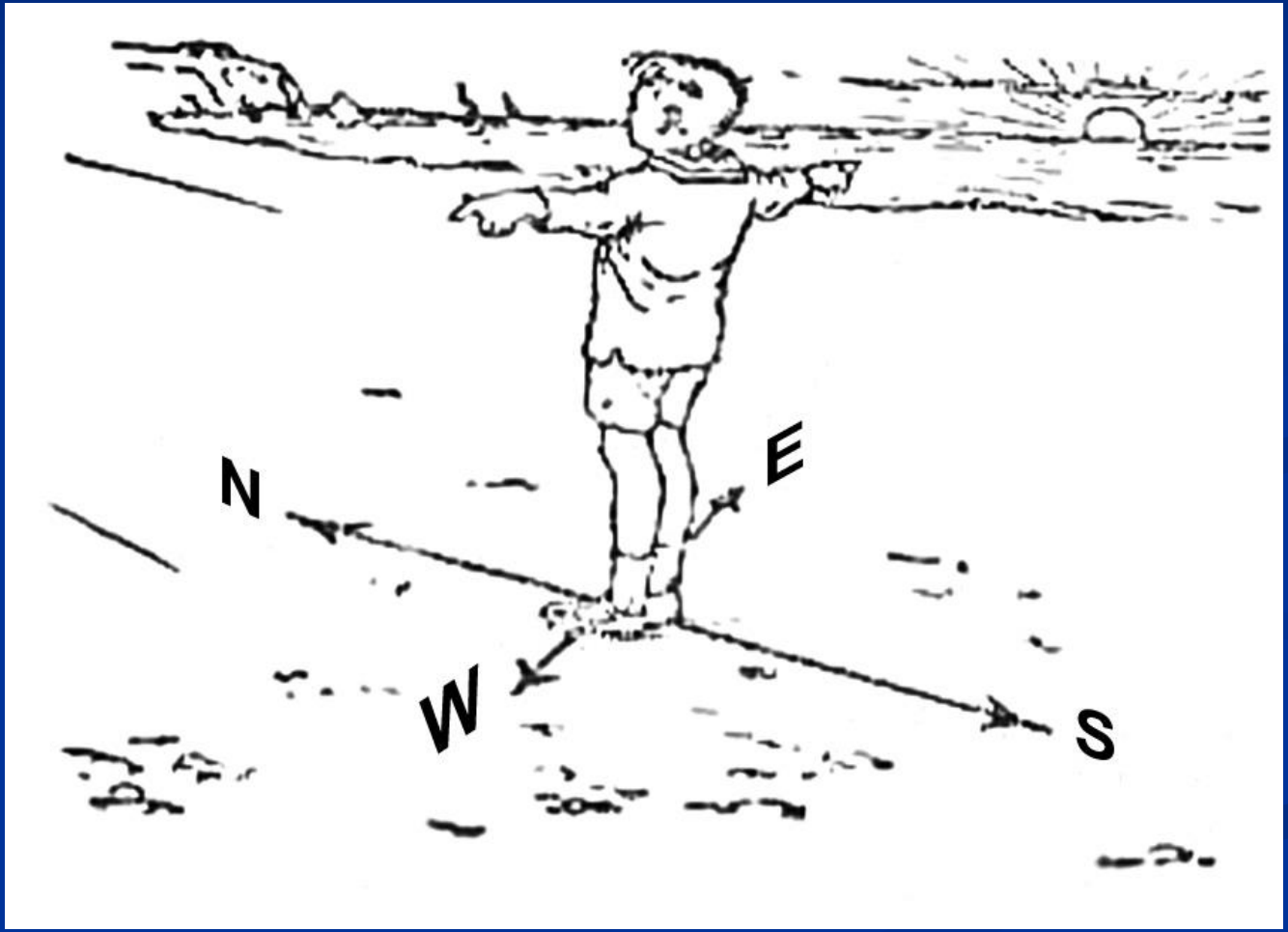

Изгревът винаги е на изток, а залезът винаги е на запад. Дали това е правилно?

...с друг демонстратор

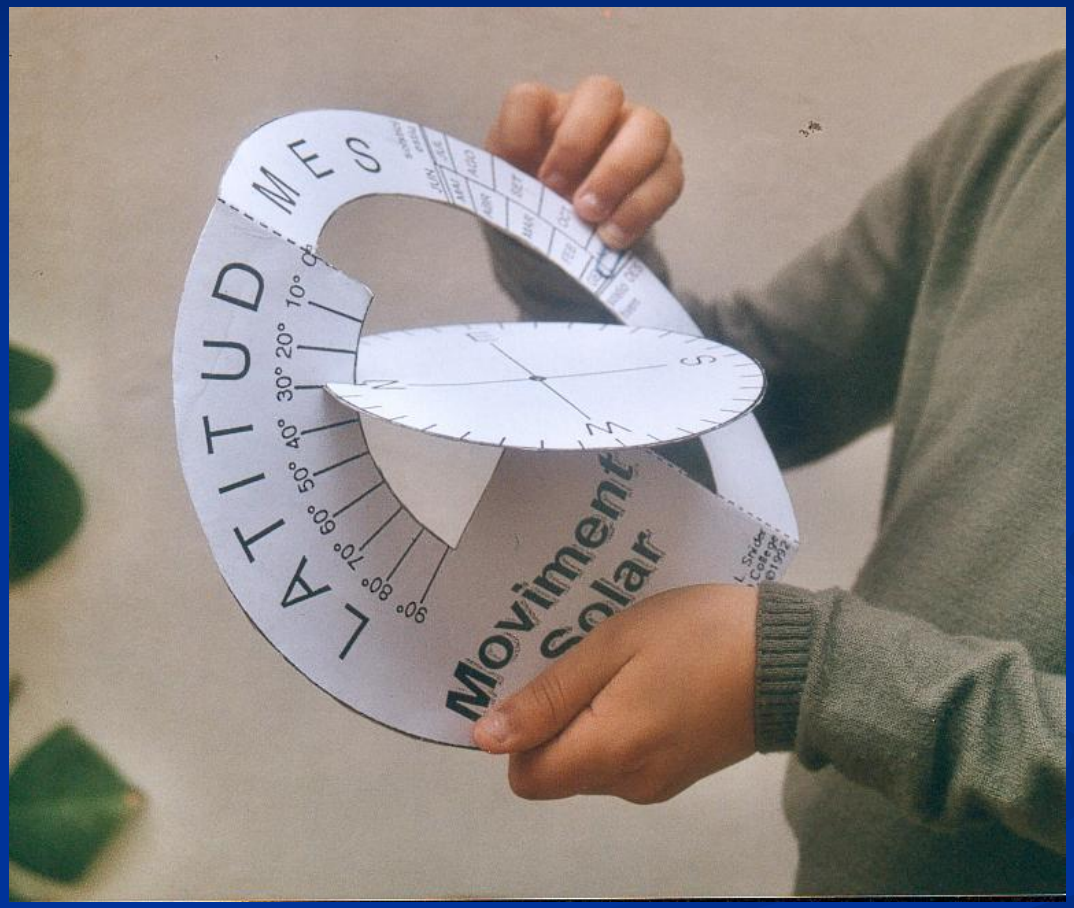

Дейност 2: Слънчев демонстратор за показване:

- Дневна слънчева пътека
- Годишното движение на Слънцето
- Изучаване на изгревите и залезите
- Среднощно слънце
- Пътувайте навсякъде, ако знаете географската ширина

Слънчев демонстратор - Северно полукълбо

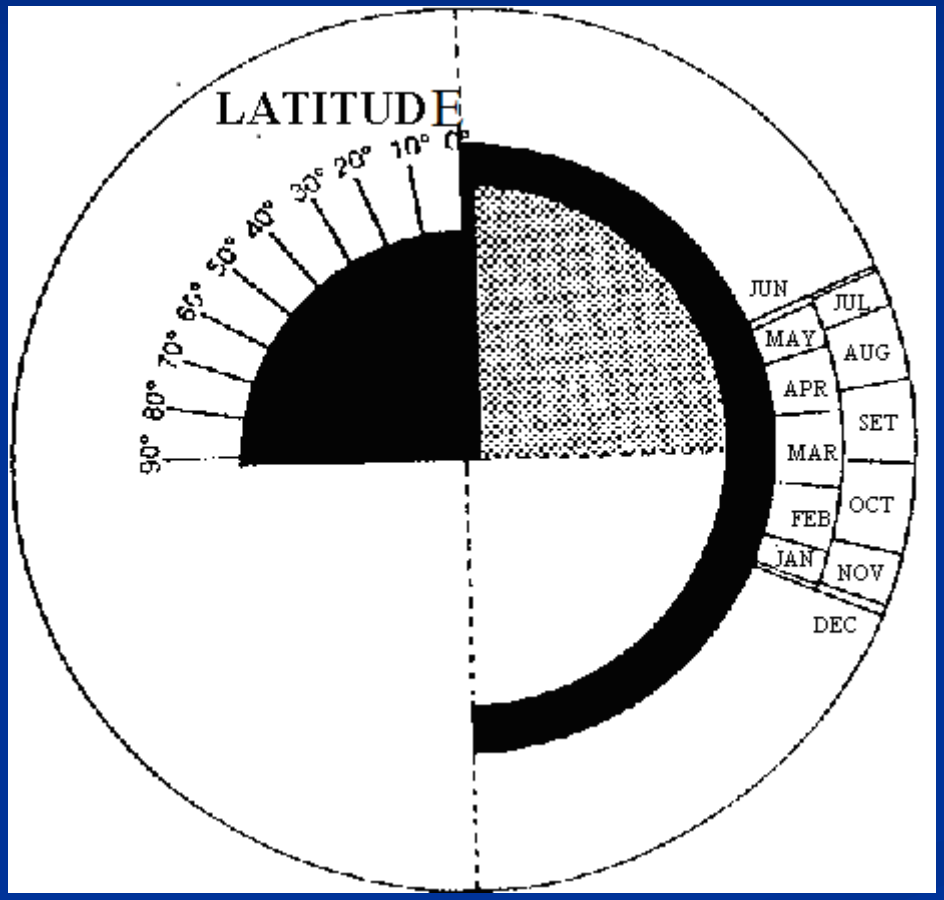

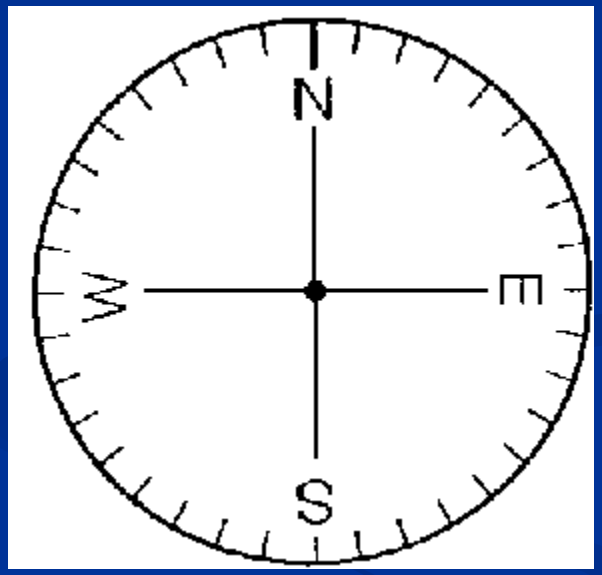

Слънчев демонстратор - Южно полукълбо

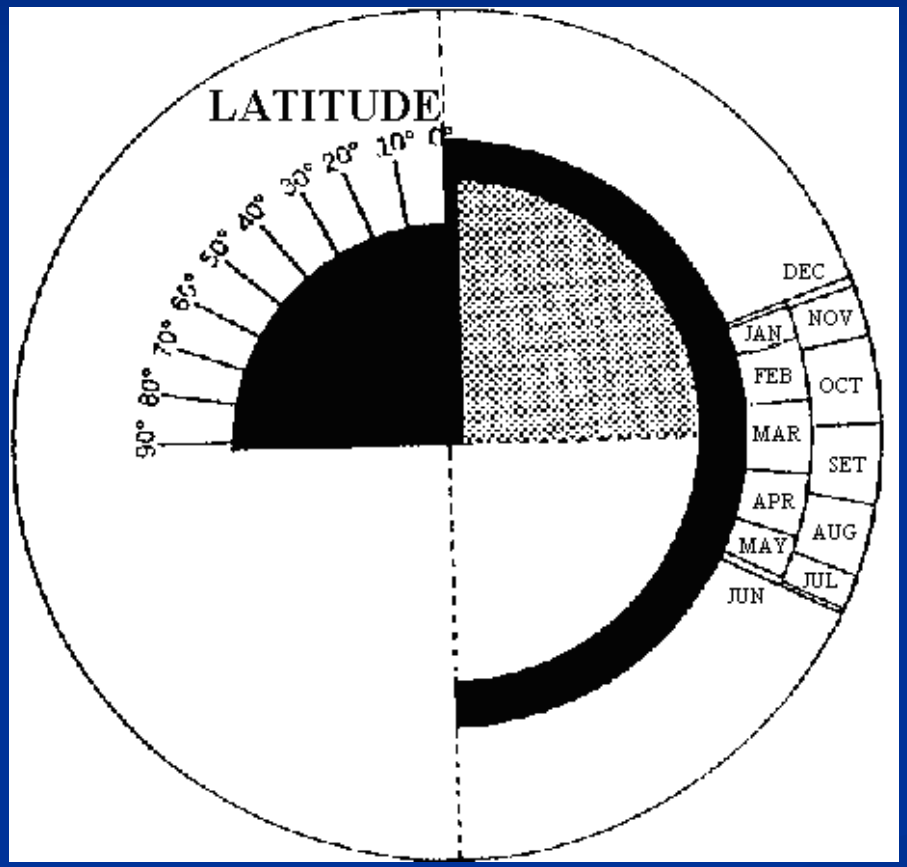

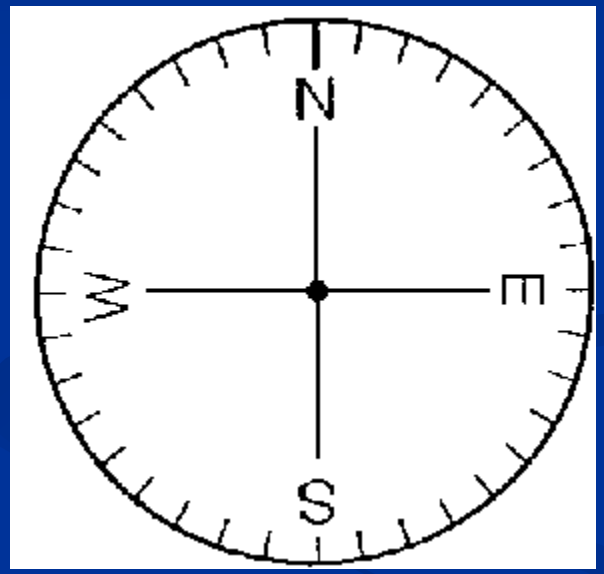

Пътя на Слънцето

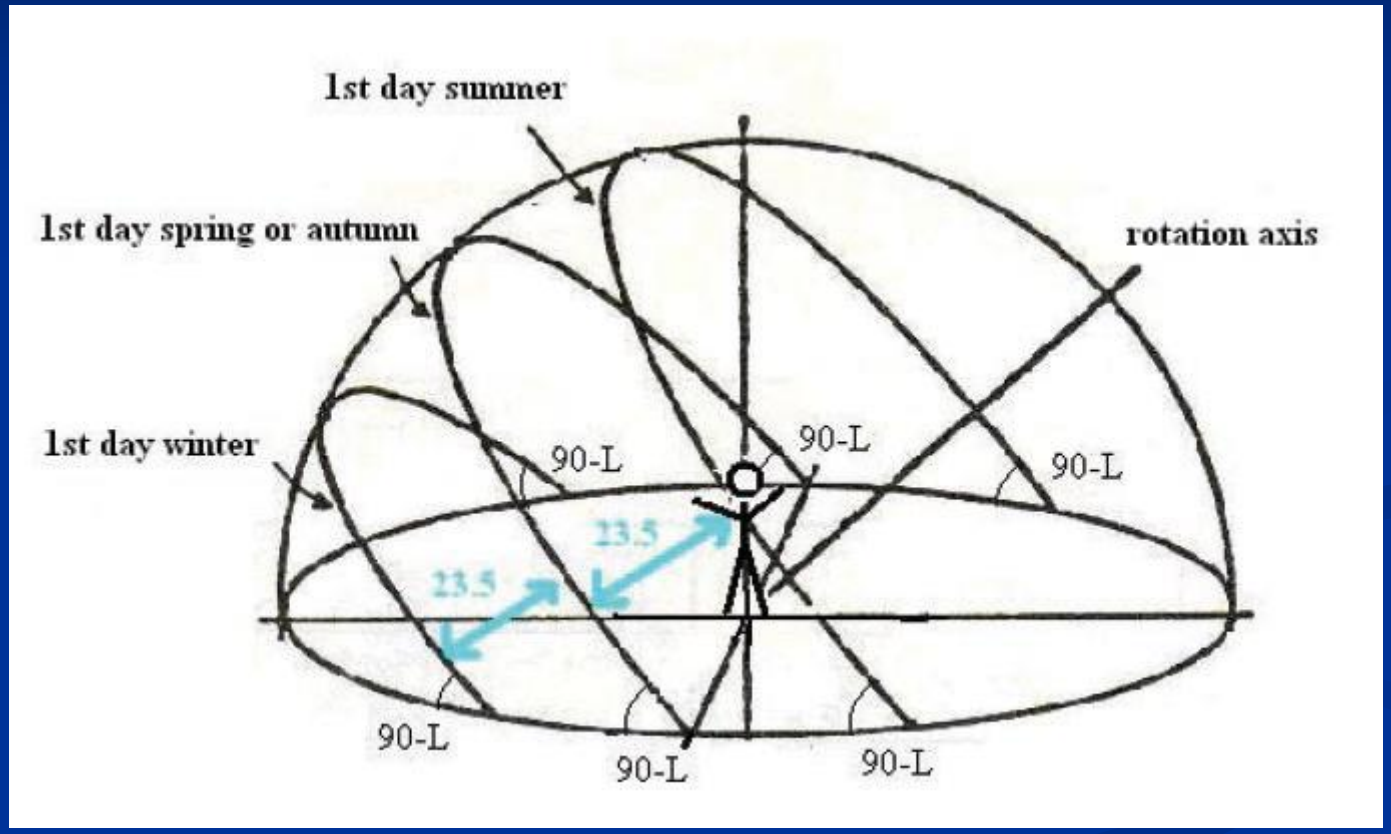

Пътя на Слънцето

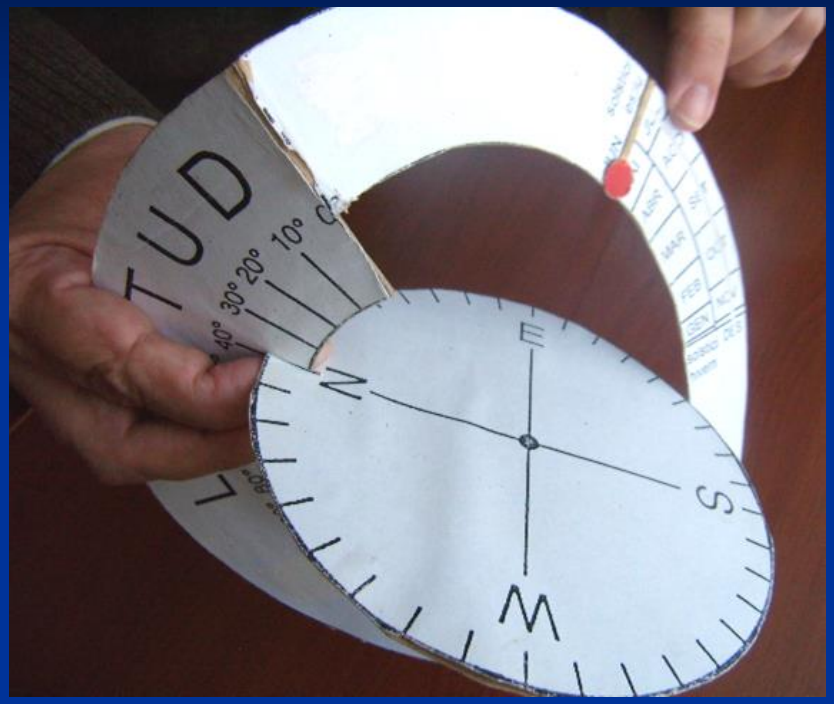

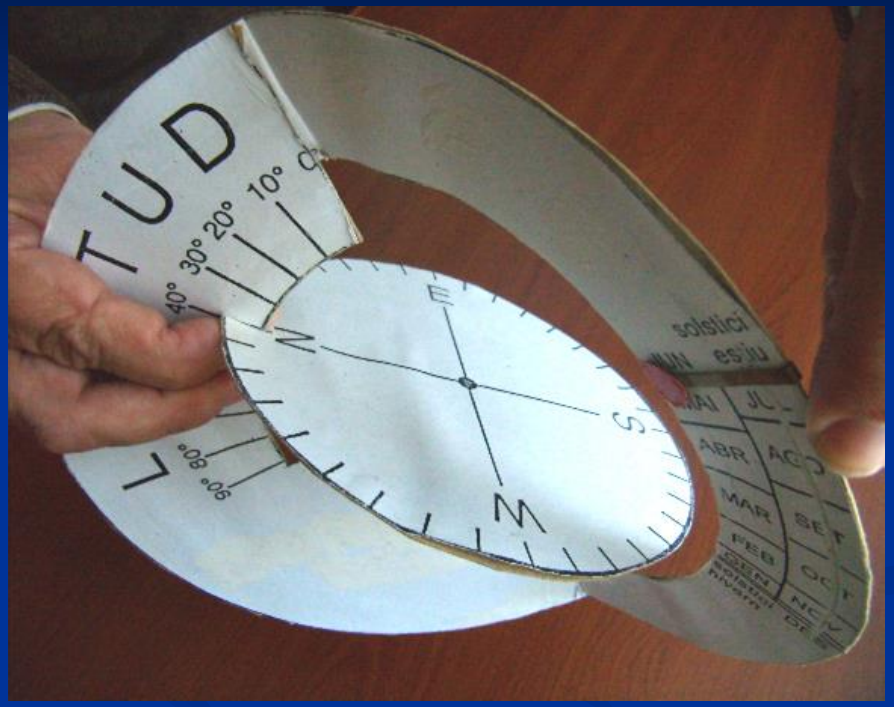

- Поставете "N" (север) на правилната географска ширина
- Поставете маркера на желаната дата
- Преместете „ръка“ на датата, за да покажете пътя на Слънц
  през деня
- Обърнете внимание на позициите на изгрев и залез

Наклон на пътя на Слънцето

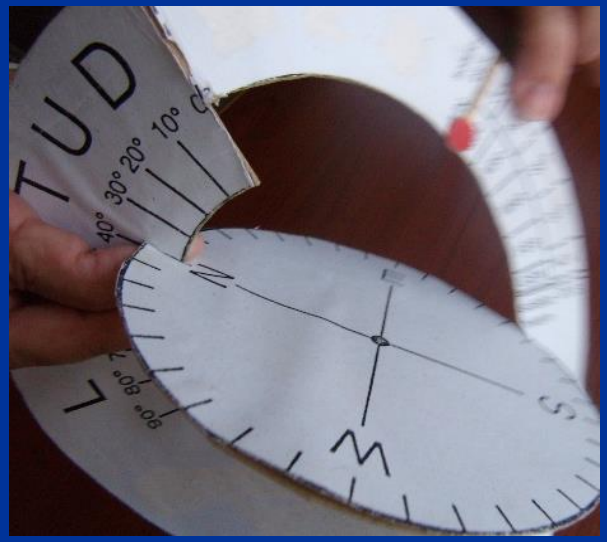

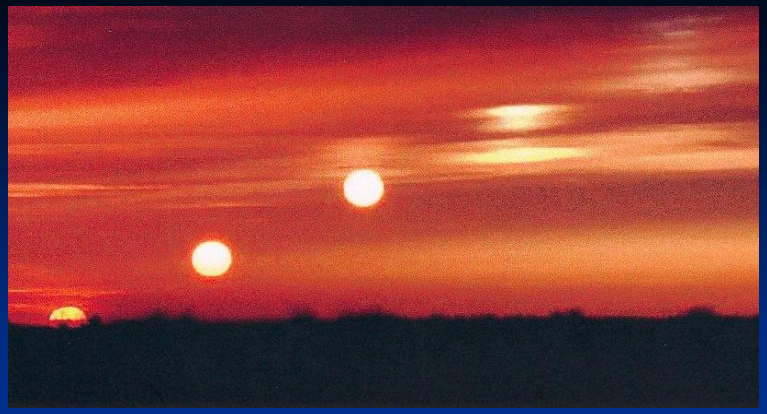

Lat 70º
Enontekiö
Finland

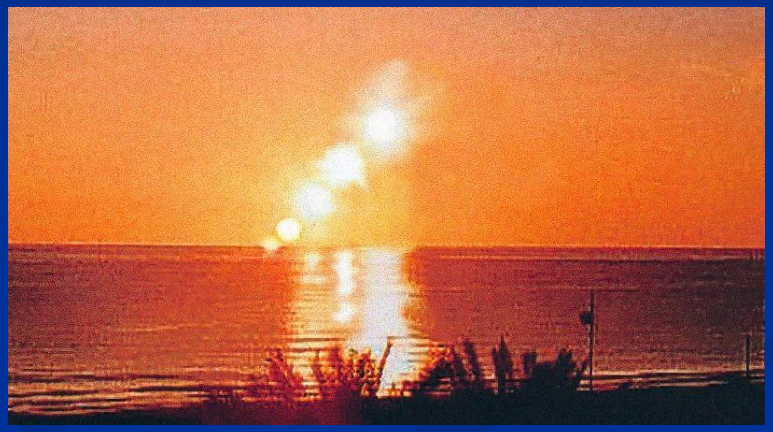

Lat 40º
Gandía
Spain

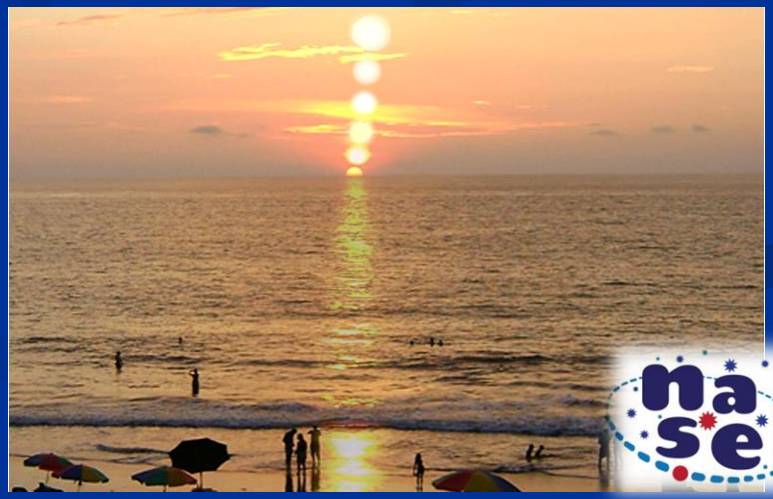

Lat 5º
Ladrilleros
Colombia

Височина на слънчевият път

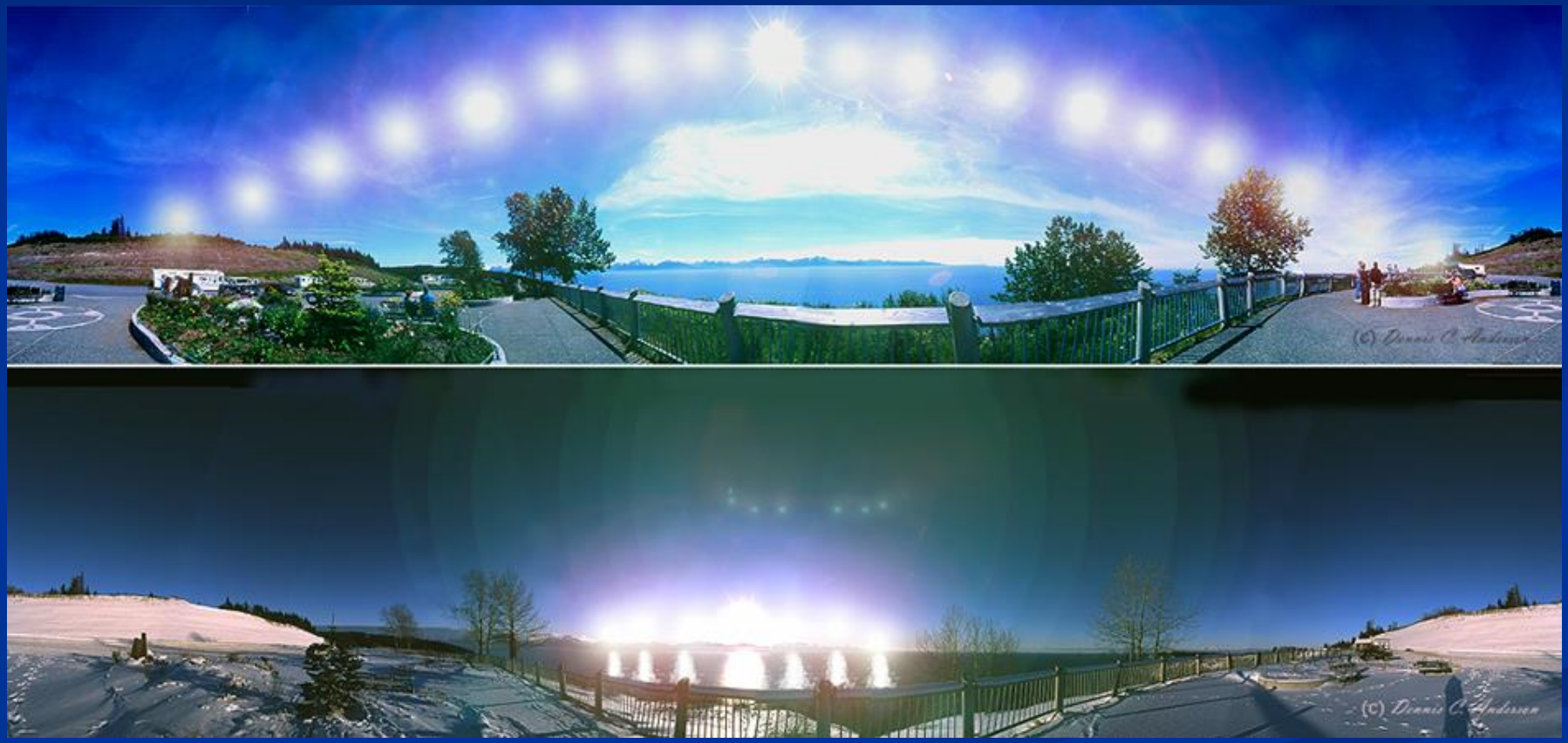

Лято и зима в Норвегия

Изгреви и залези на различни места

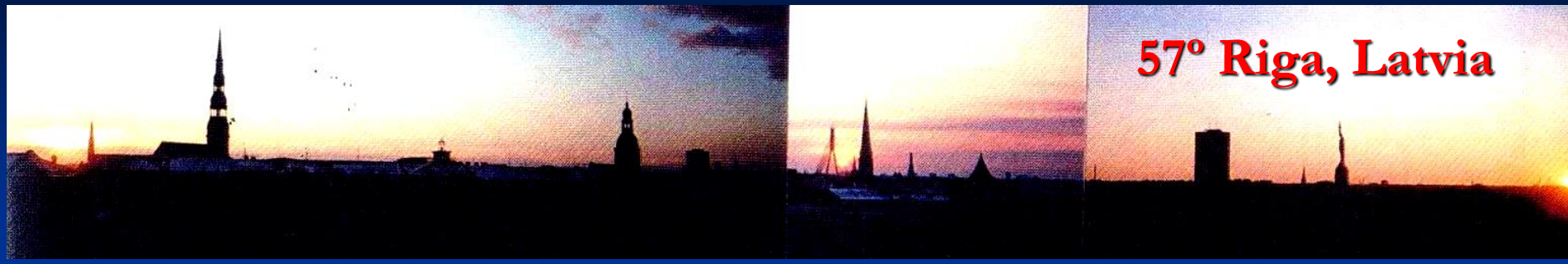

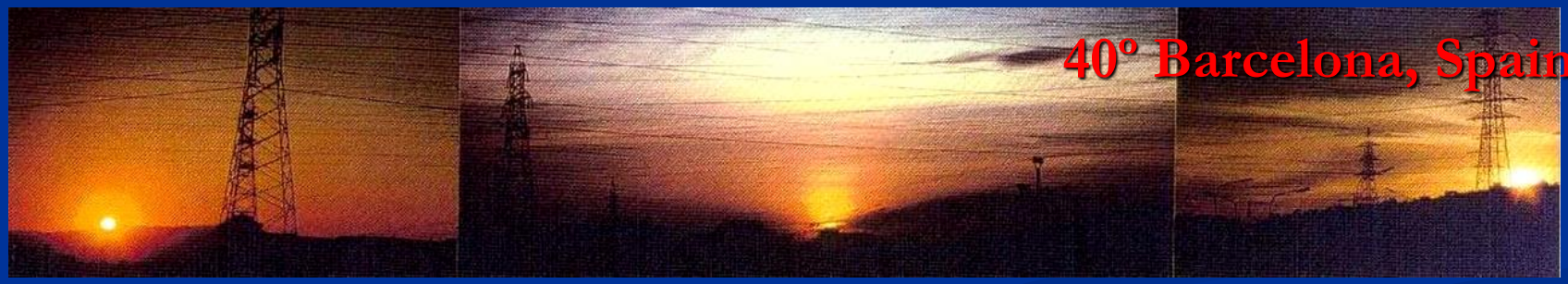

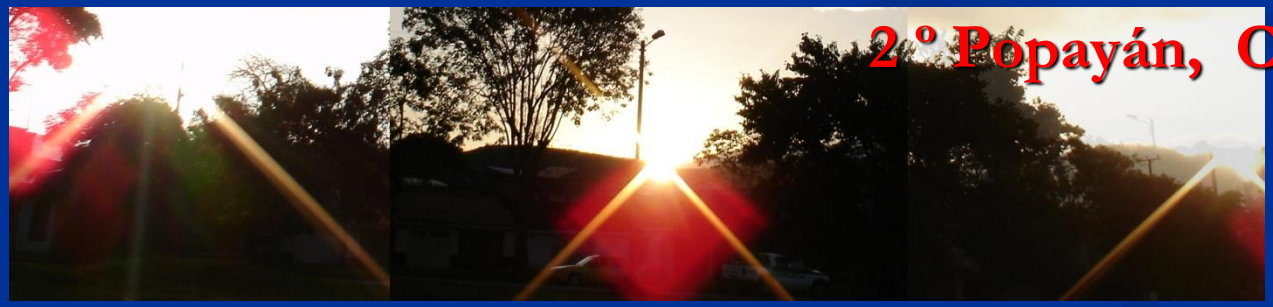

зима

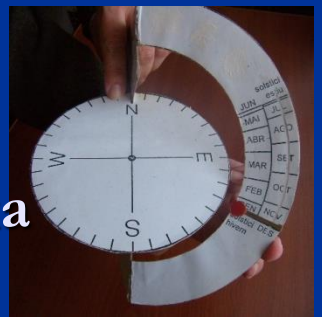

зима

есен

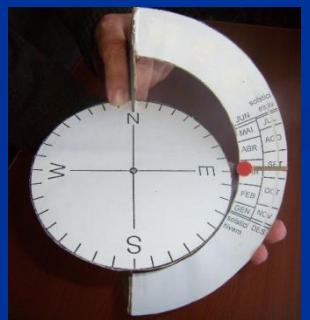

лято

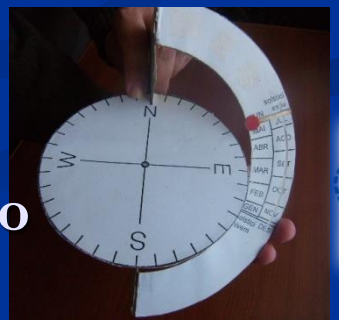

Изгреви и залези на различни места

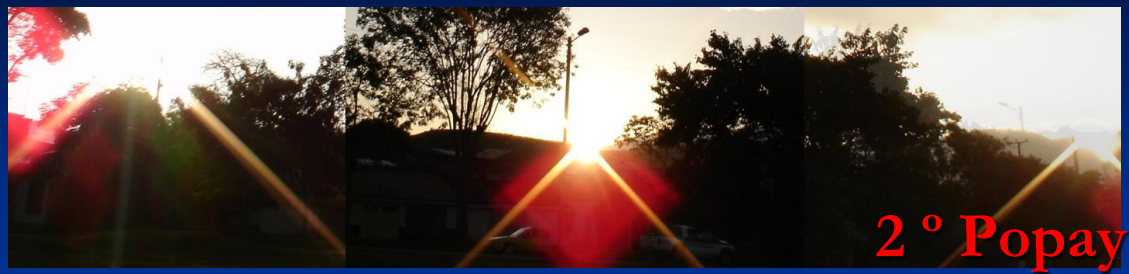

2 º Popayán, Colombia

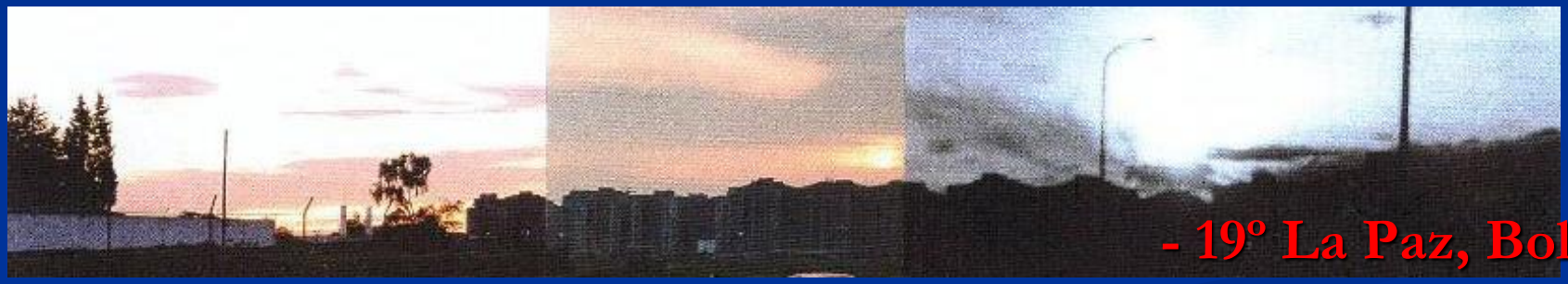

- 19º La Paz, Bolivia

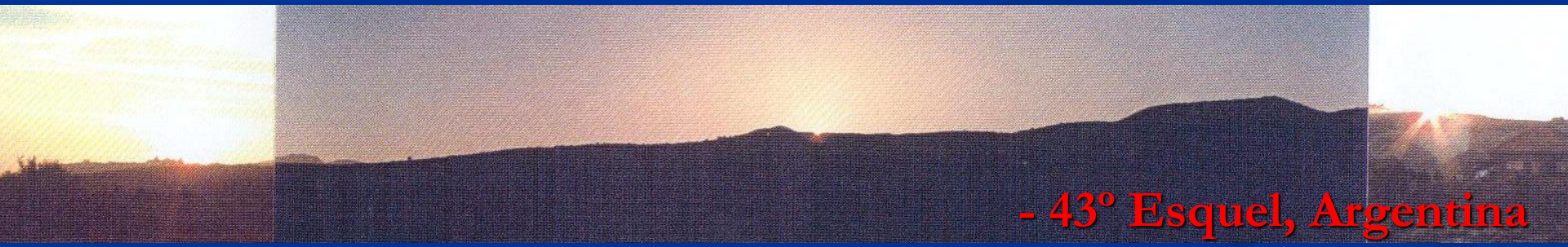

- 43º Esquel, Argentina

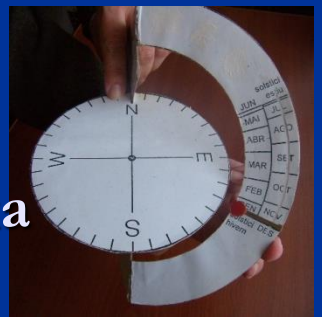

зима

пролет
есен

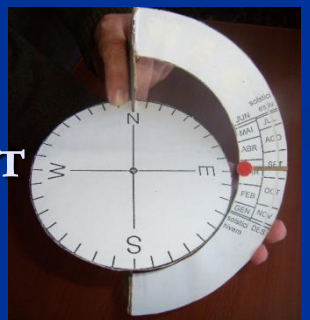

лято

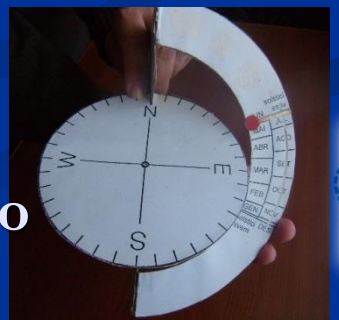

Полярно лято и зима

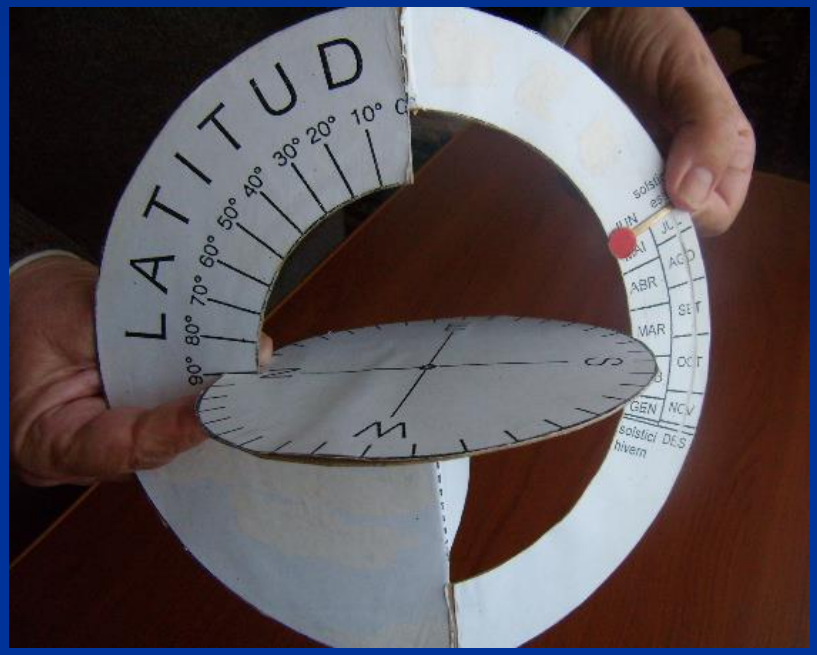

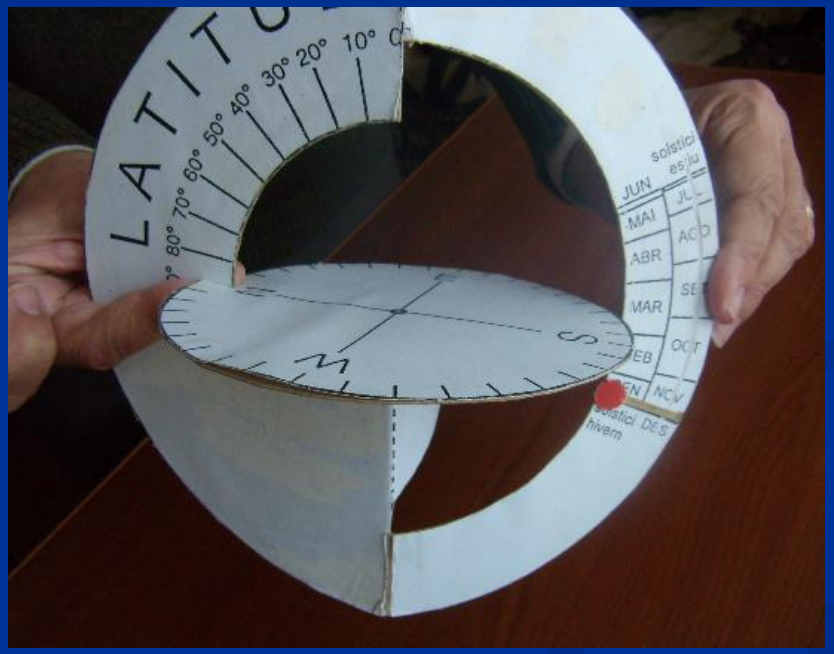

На полюсите слънцето е над хоризонта половин година и под него половин година.

Среднощно Слънце

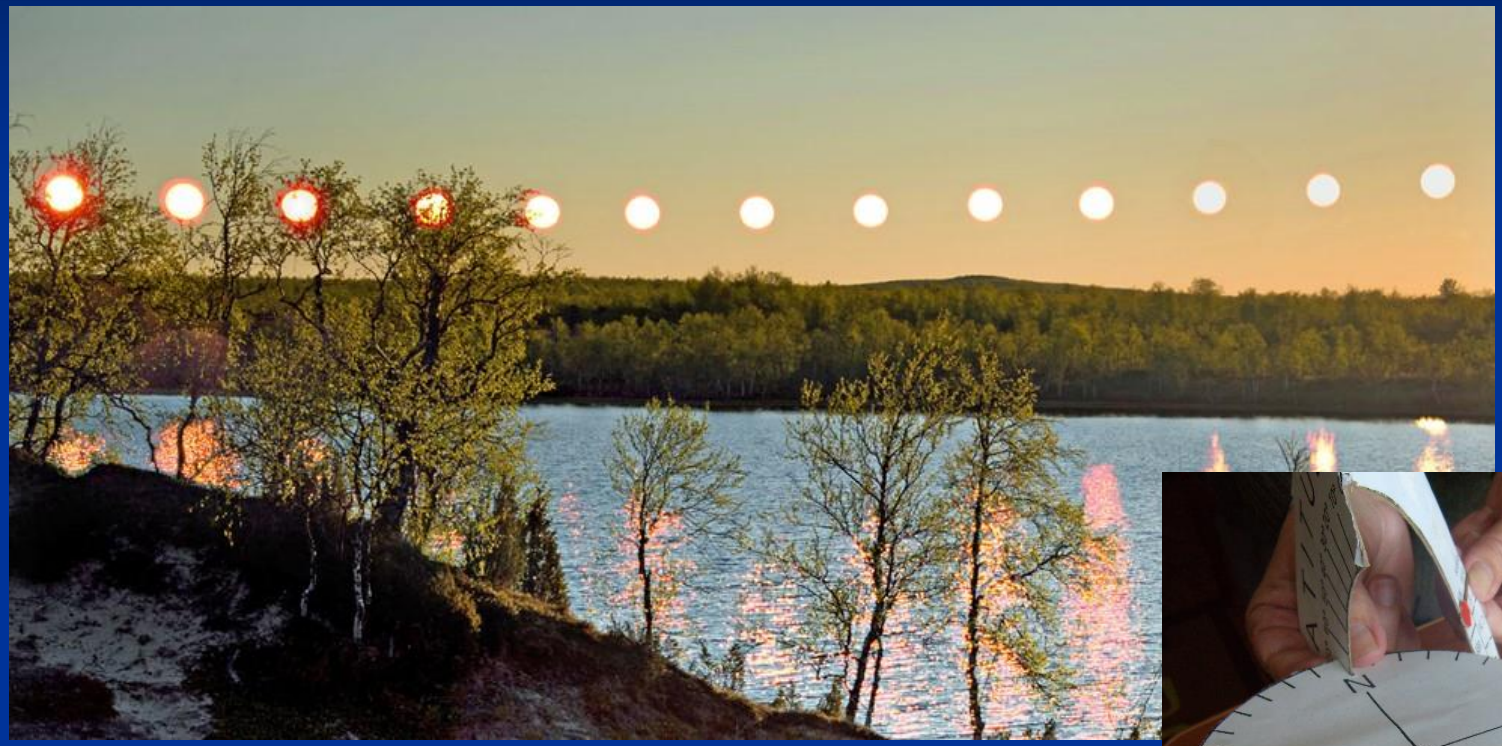

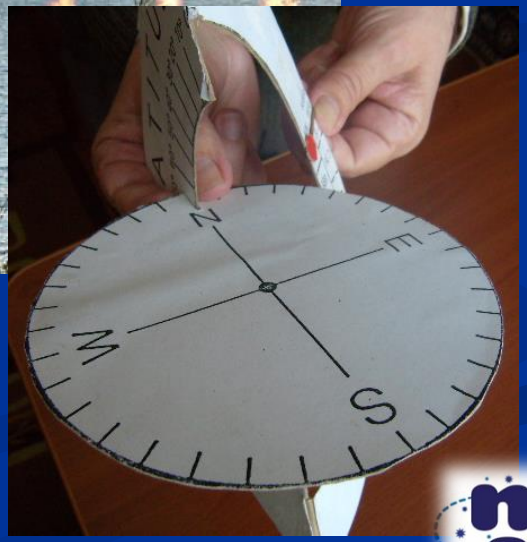

Слънцето слиза, докато не премине меридиана и след това започва да се издига, а не да залязва под хоризонта.

„Сезони на екватора“

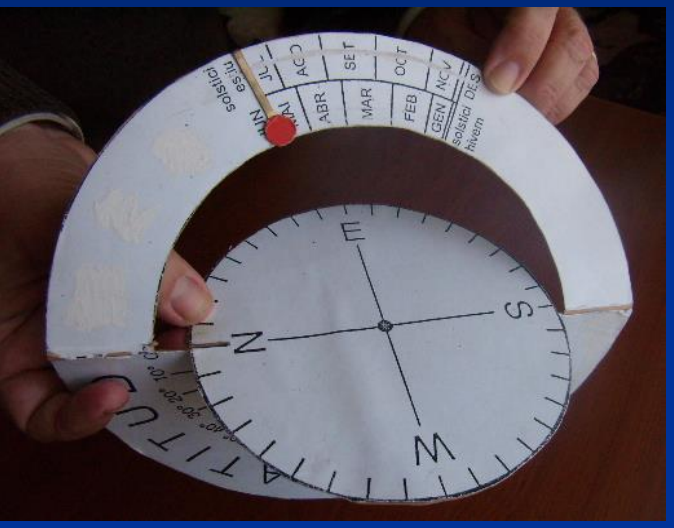

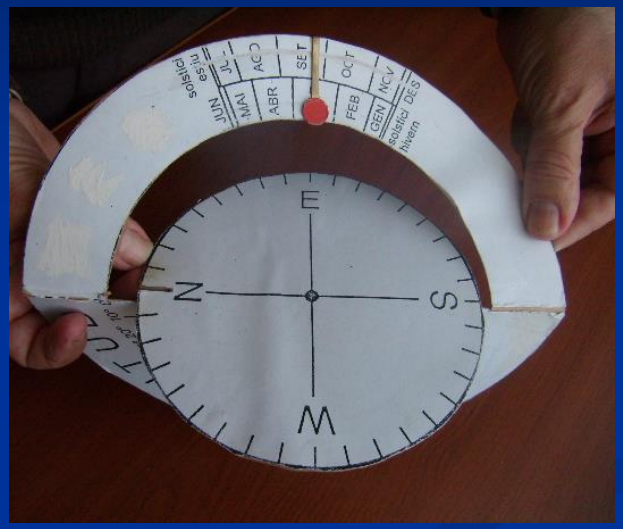

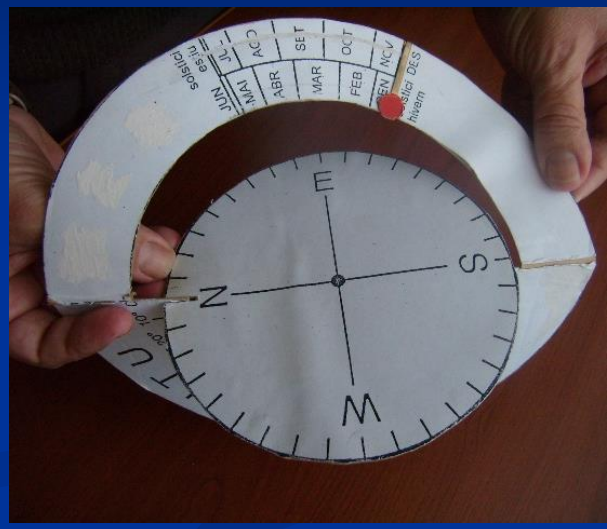

Слънчевият път винаги е почти перпендикулярен на хоризонта и дължината му е почти еднаква през цялата година.

Слънцето в зенита

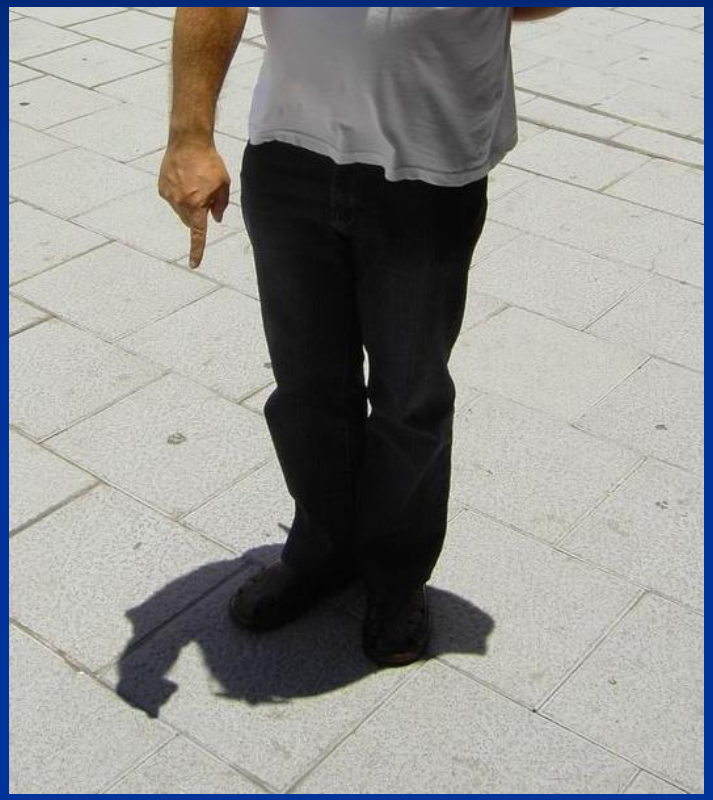

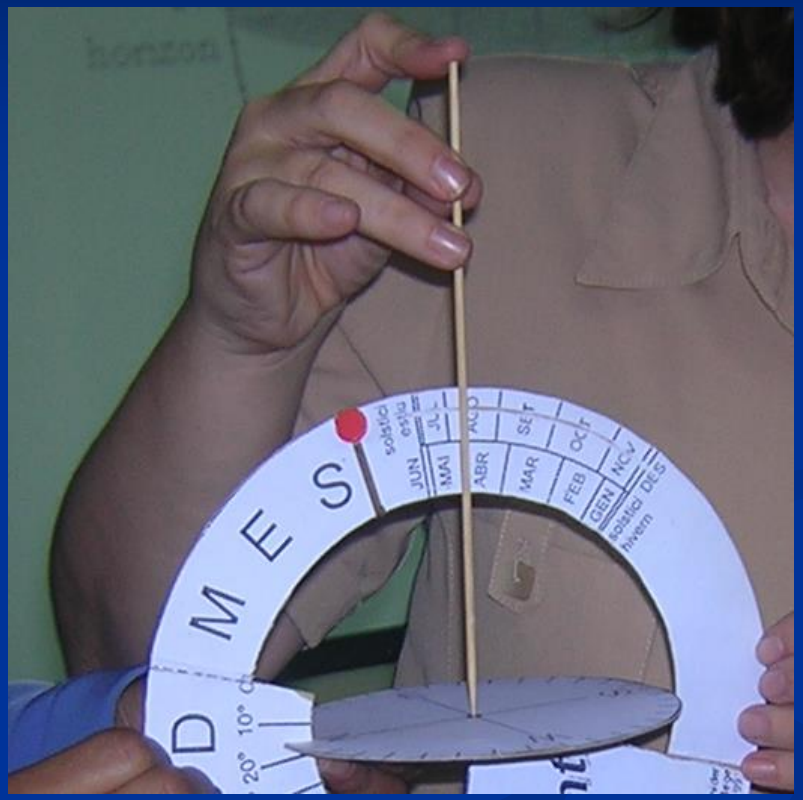

В слънчево пладне сянката ви е в краката.

Дейност 3: Демонстратор на паралелна Земя

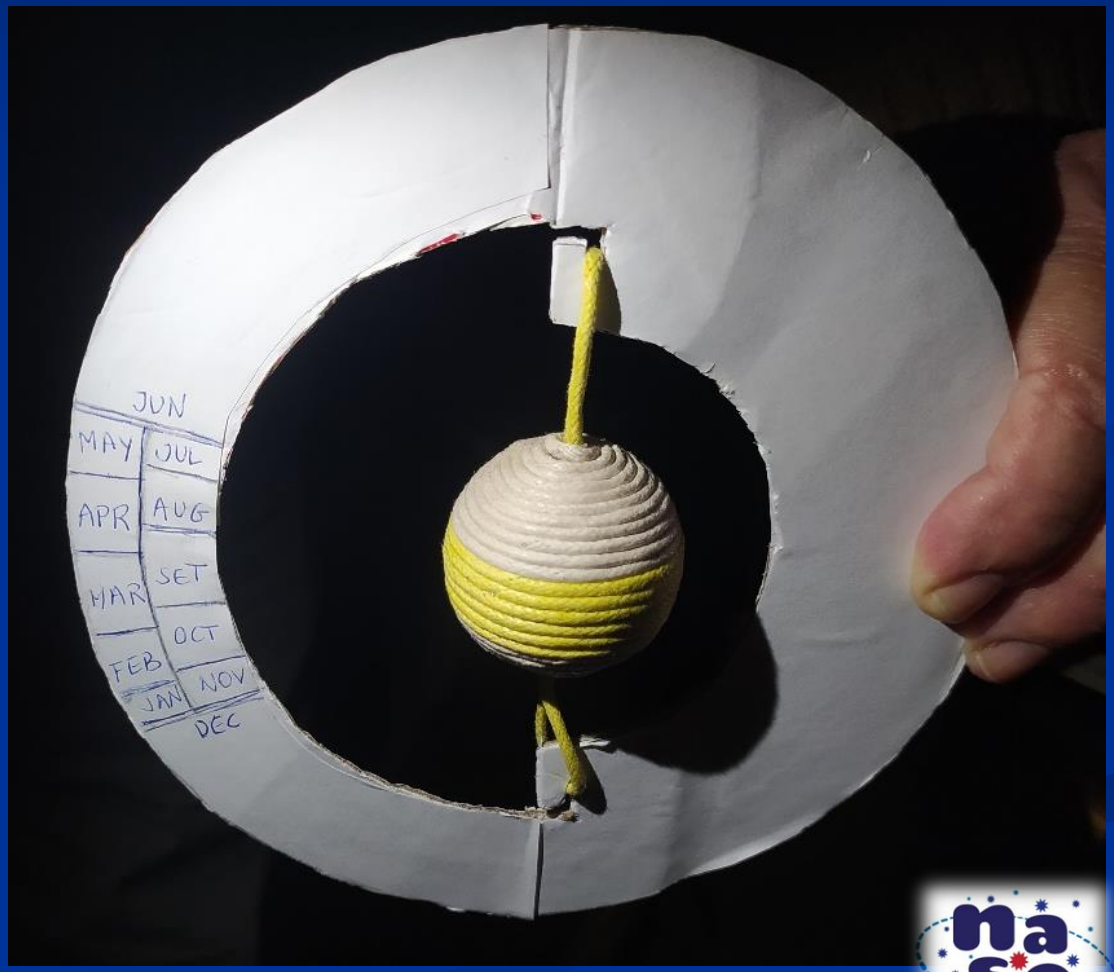

- Да се обясни позицията на Слънцето при използване на паралелната земя

Дейност 3: Демонстратор на паралелна Земя

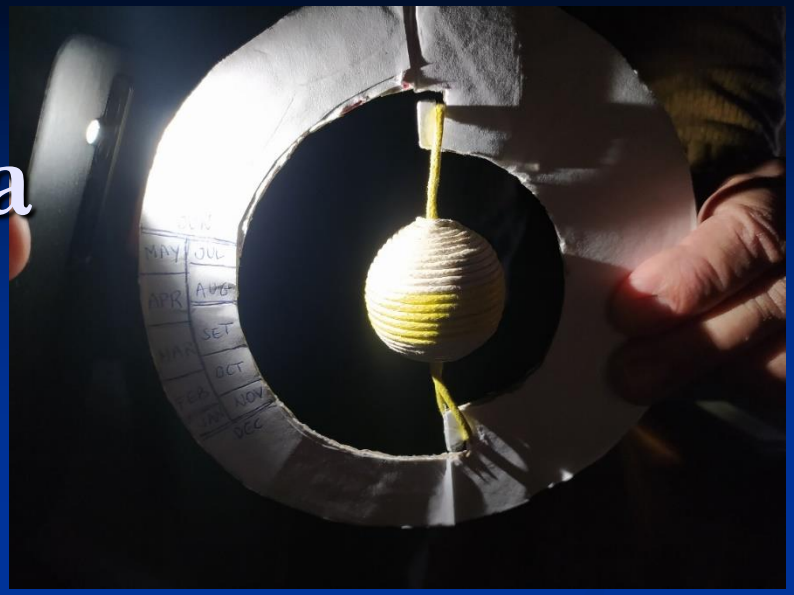

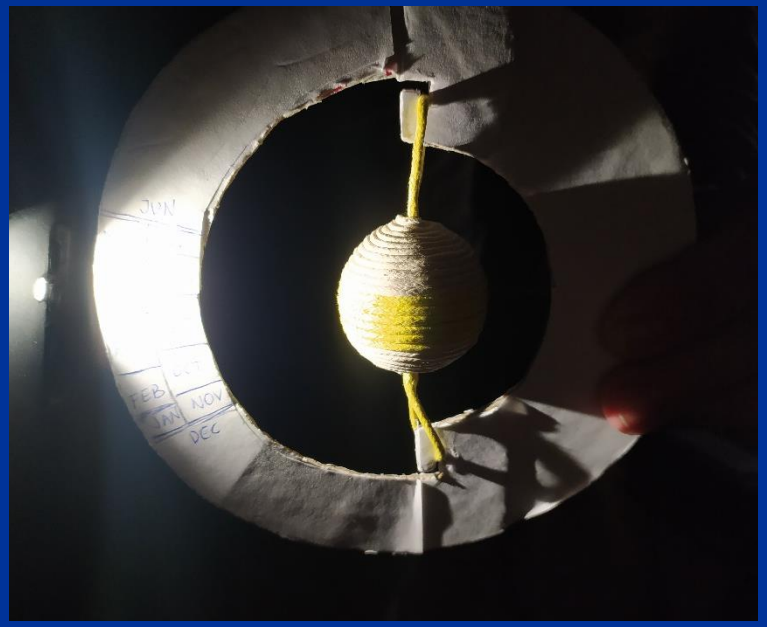

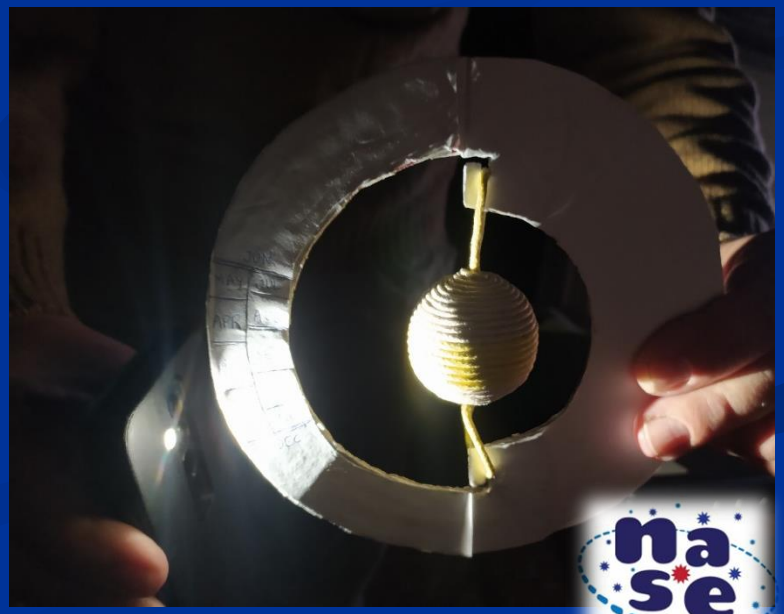

Дейност 4: Лунен демонстратор

- Защо Луната се усмихва на някои места?

Защо - да или не...

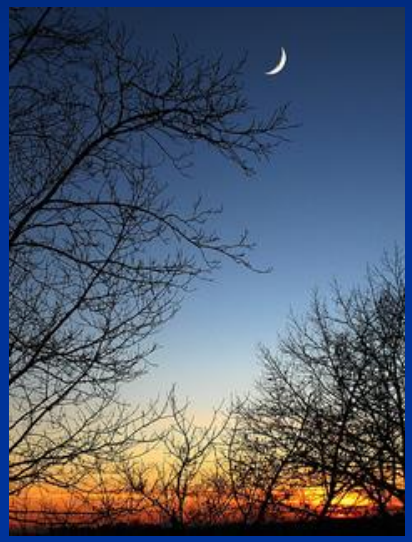

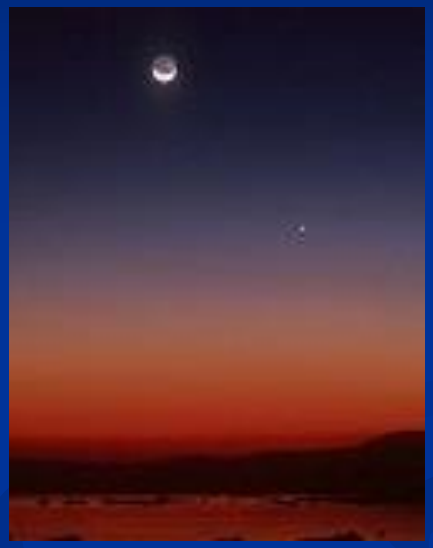

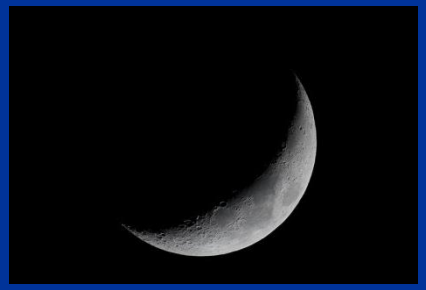

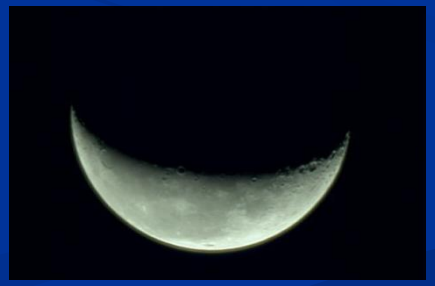

Дейност 4: Лунен демонстратор

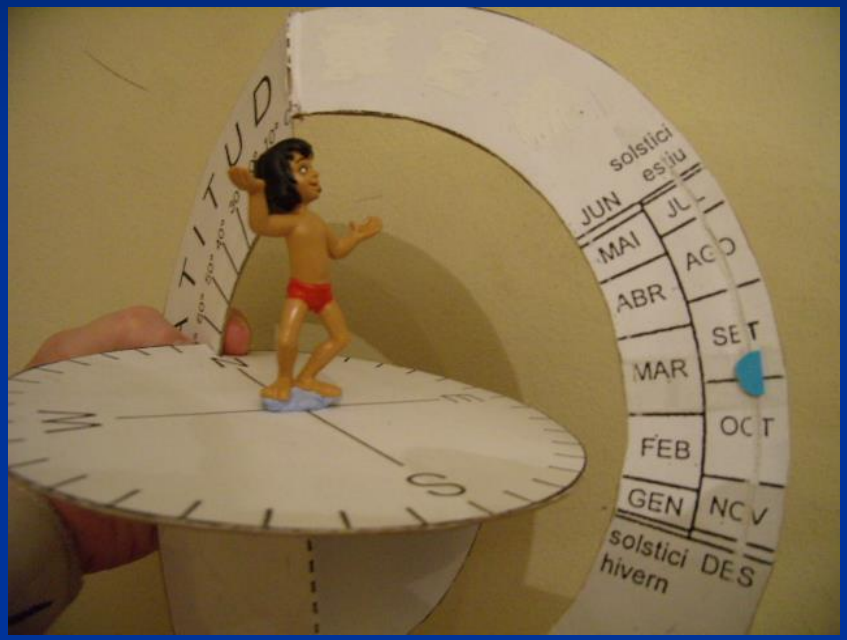

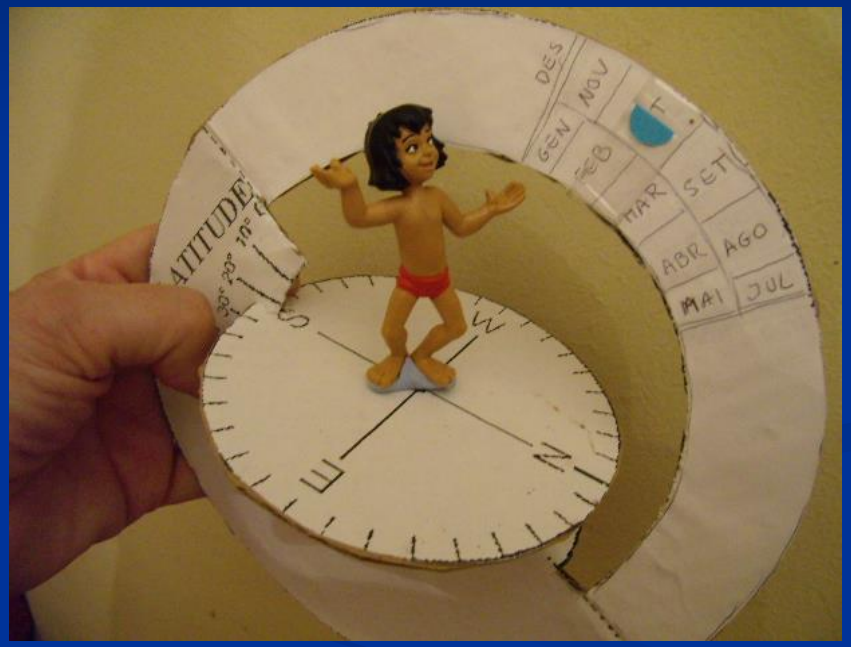

XXL демонстратори

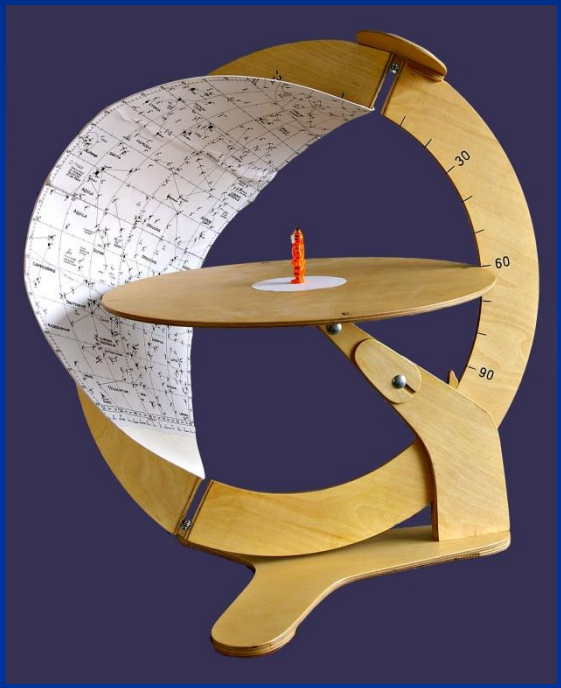

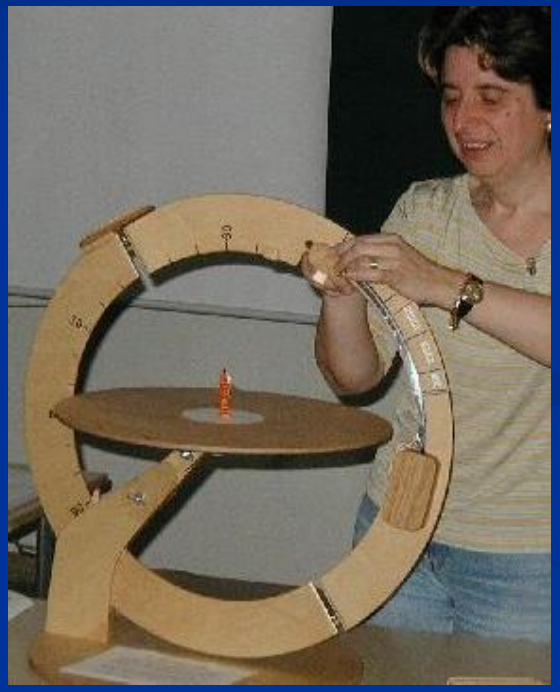

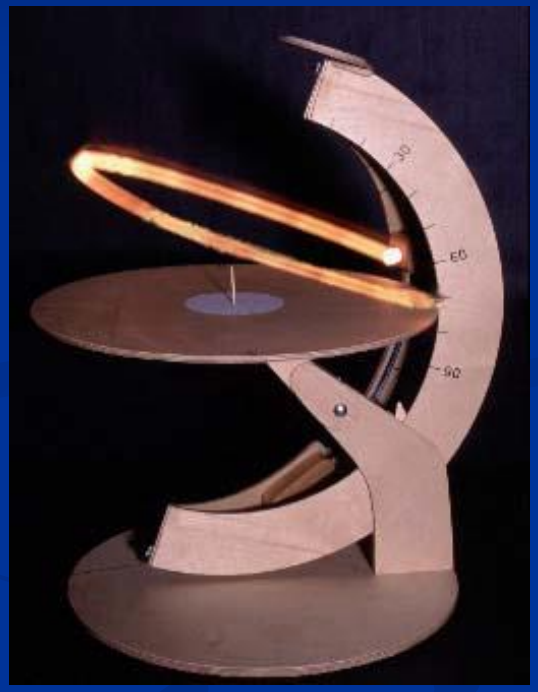

Благодаря Ви за вниманието!